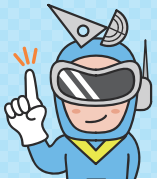

すうじを おぼえよう
くらべてみよう（まとめ）１

なまえ

ただしい こたえを かこみましょう。

どちらが おおいですか。

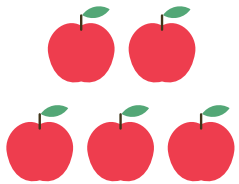

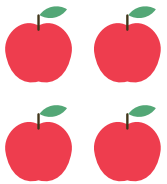

どちらが おおきいですか。

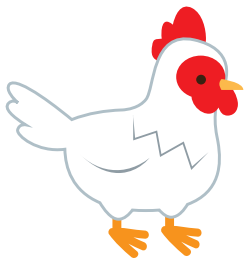

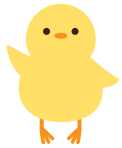

どちらが たかいですか。

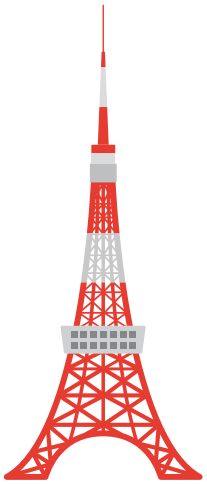

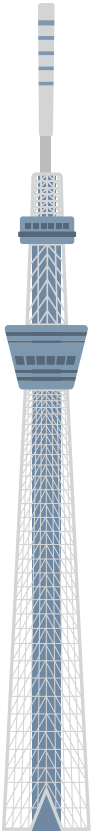

どちらが ながいですか。

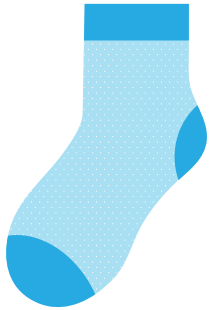

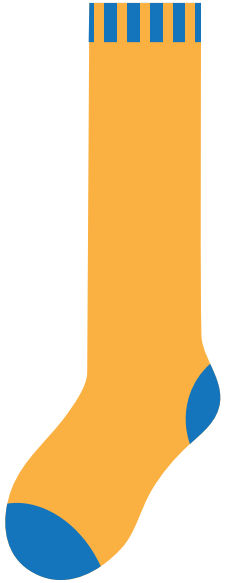

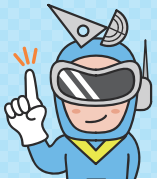

すうじを おぼえよう
くらべてみよう（まとめ）２

なまえ

ただしい こたえを かこみましょう。

どちらが おおいですか。

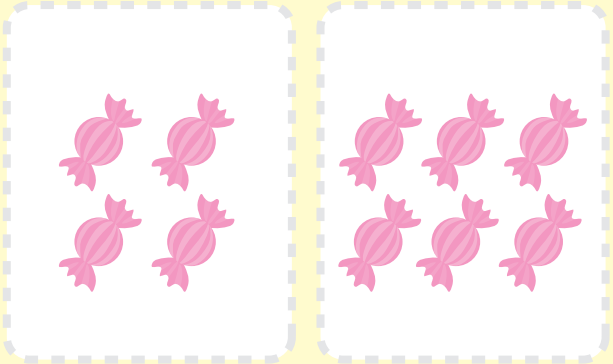

どちらが おおきいですか。

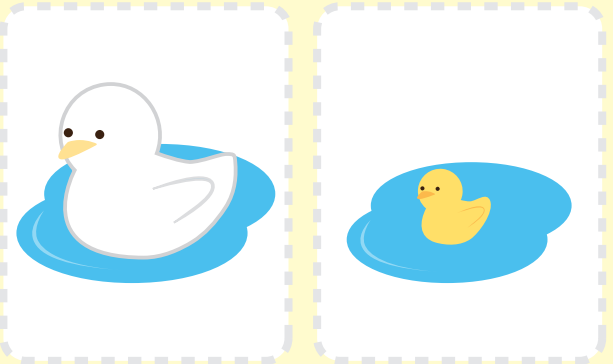

どちらが たかいですか。

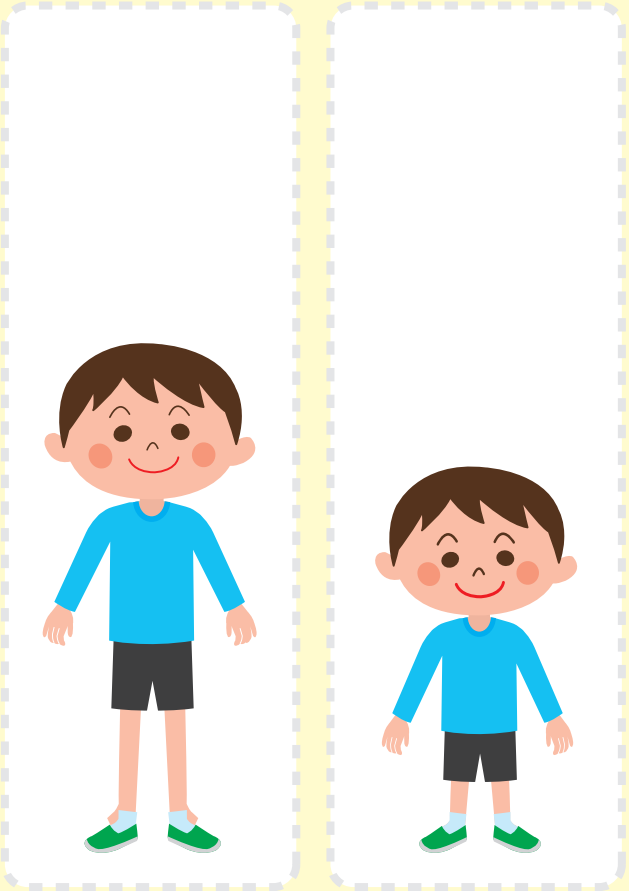

どちらが ながいですか。

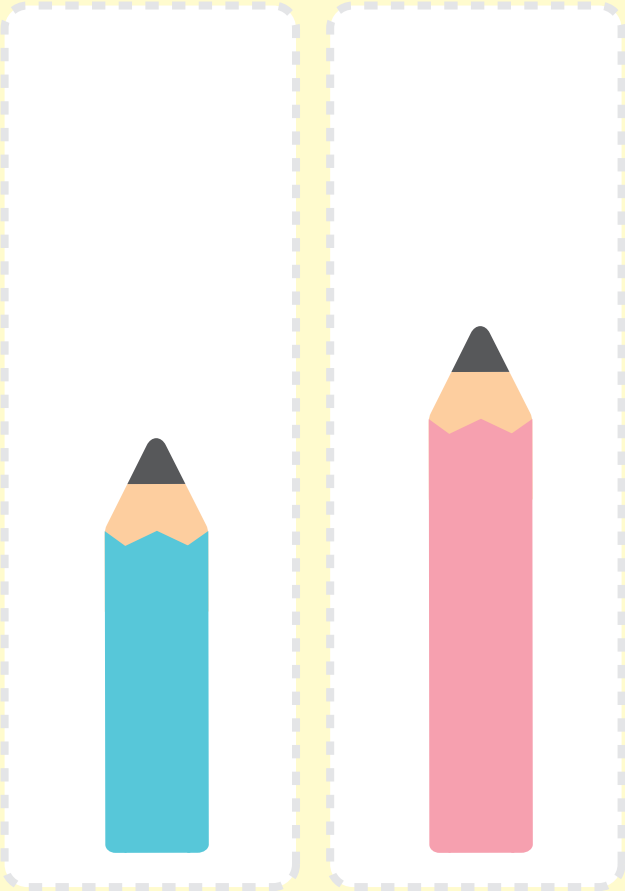

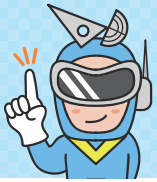

すうじを おぼえよう
くらべてみよう（まとめ）３

なまえ

ただしい こたえを かこみましょう。

どちらが おおいですか。

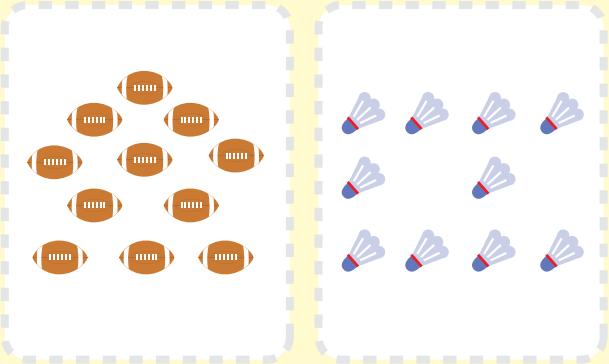

どちらが おおきいですか。

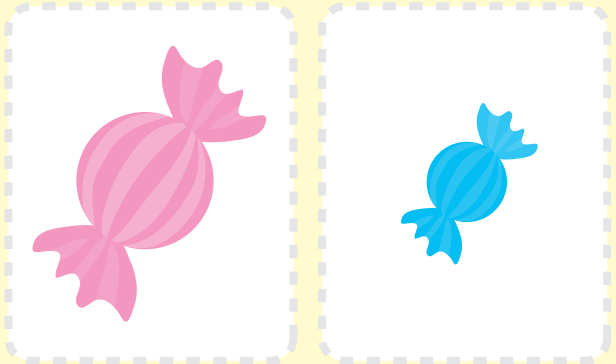

どちらが たかいですか。

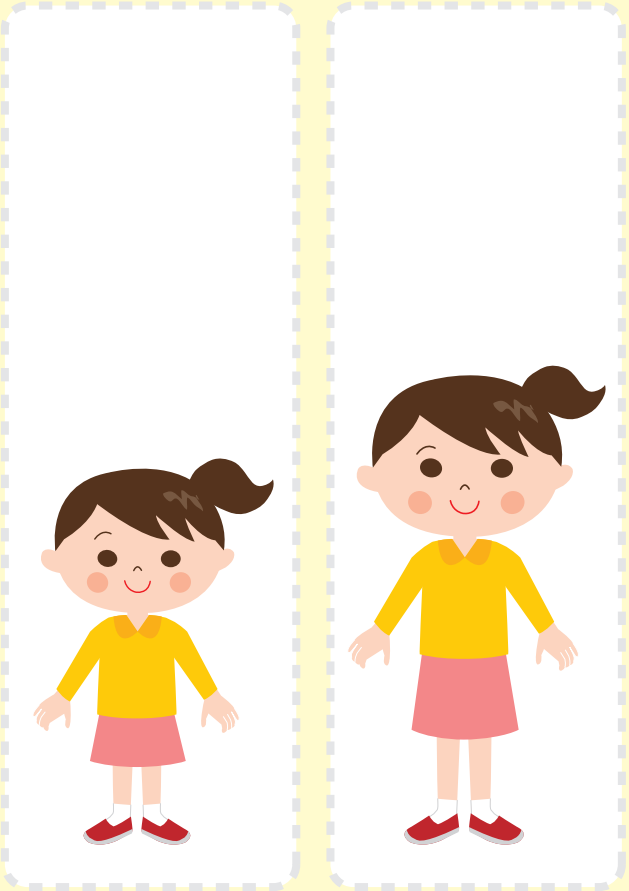

どちらが ながいですか。

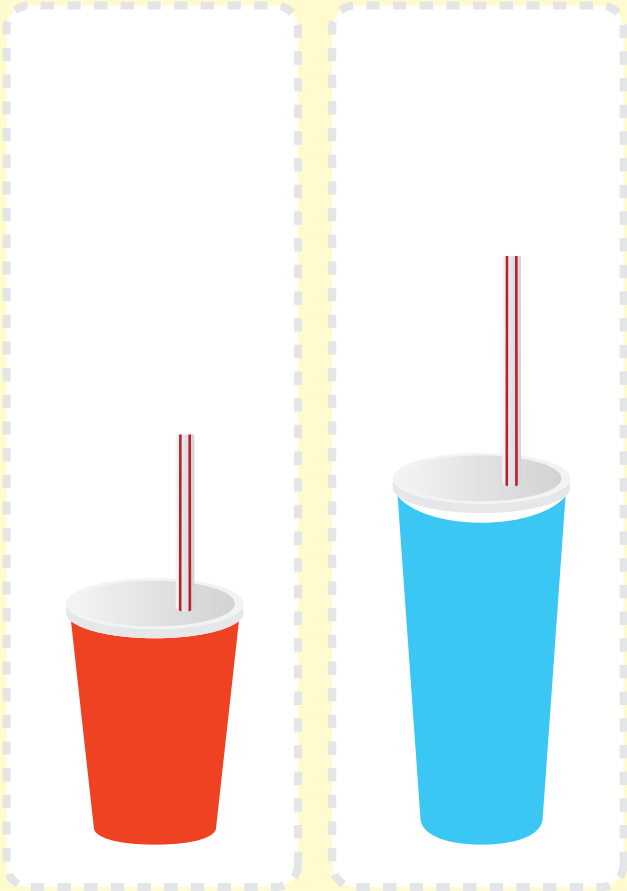

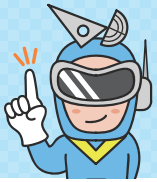

すうじを おぼえよう
くらべてみよう（まとめ）4

なまえ

ただしい こたえを かこみましょう。

どちらが おおいですか。

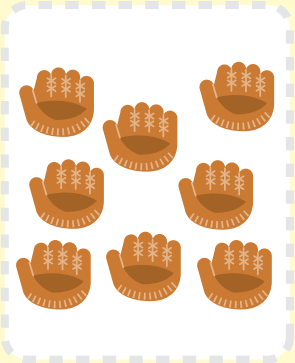

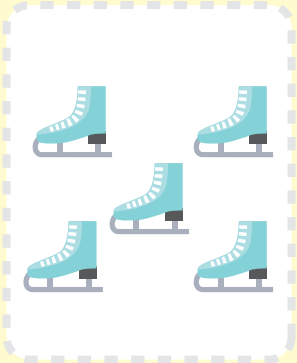

どちらが おおきいですか。

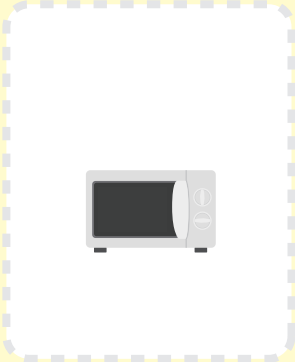

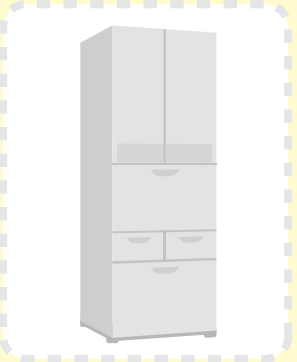

どちらが たかいですか。

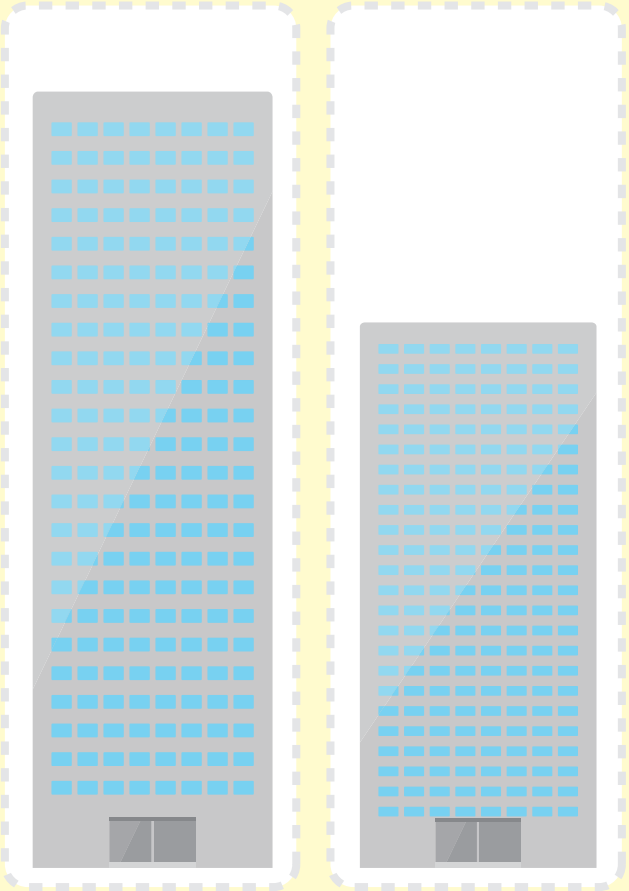

どちらが ながいですか。

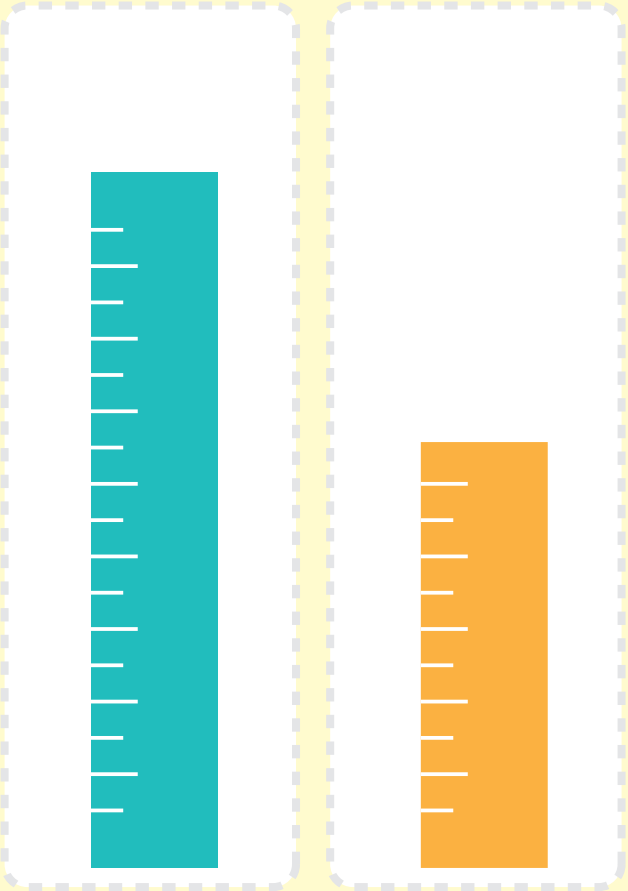

すうじを おぼえよう
くらべてみよう（まとめ）5

なまえ

ただしい こたえを かこみましょう。

どちらが おおいですか。

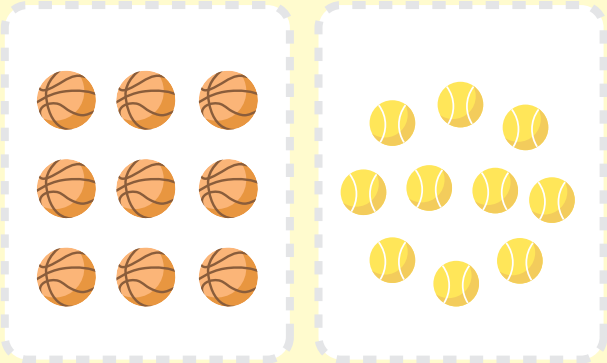

どちらが おおきいですか。

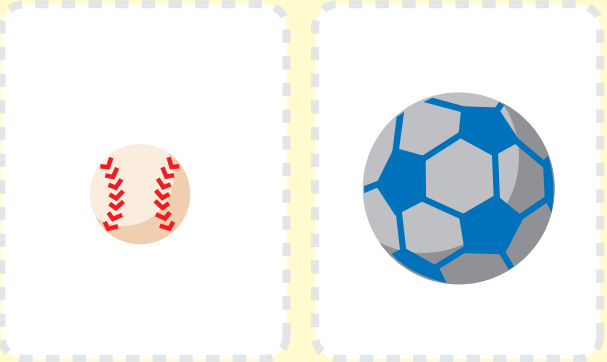

どちらが たかいですか。

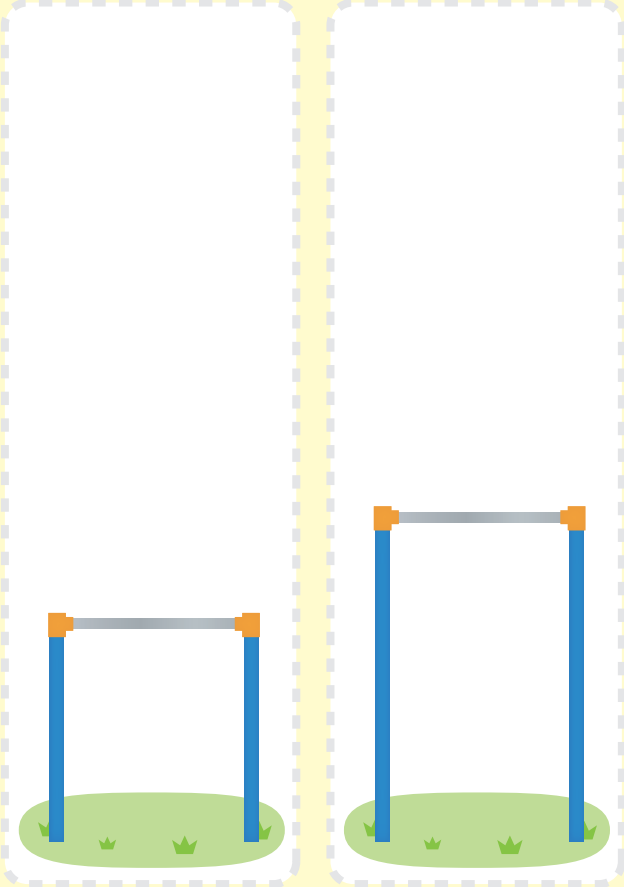

どちらが ながいですか。

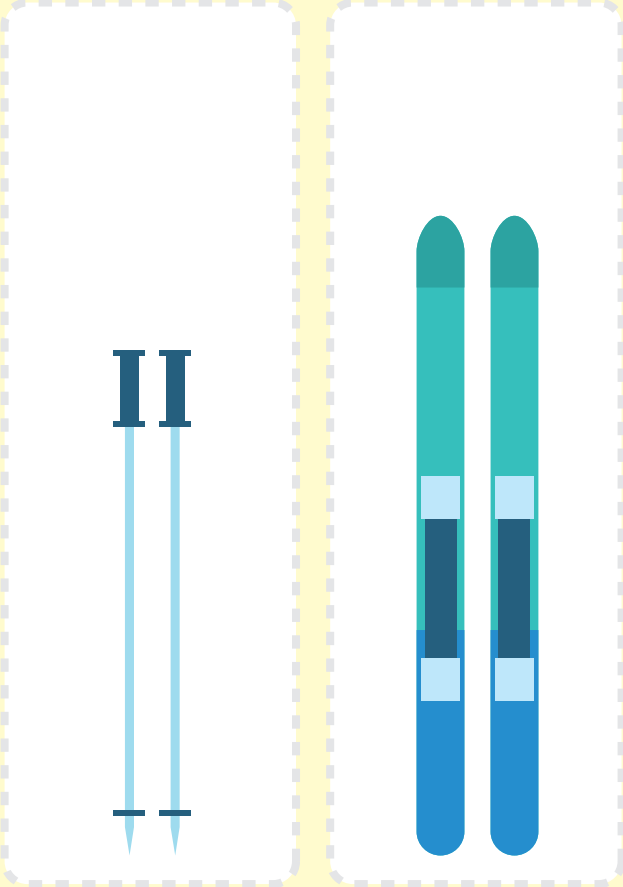

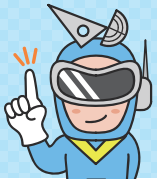

すうじを おぼえよう
くらべてみよう（まとめ）6

なまえ

ただしい こたえを かこみましょう。

どちらが おおいですか。

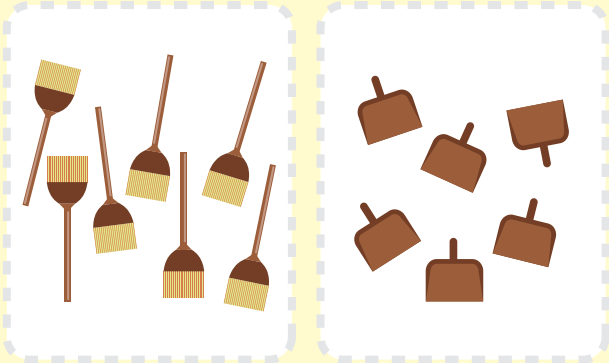

どちらが おおきいですか。

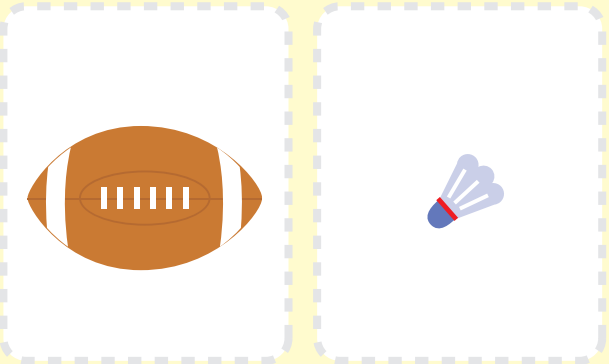

どちらが たかいですか。

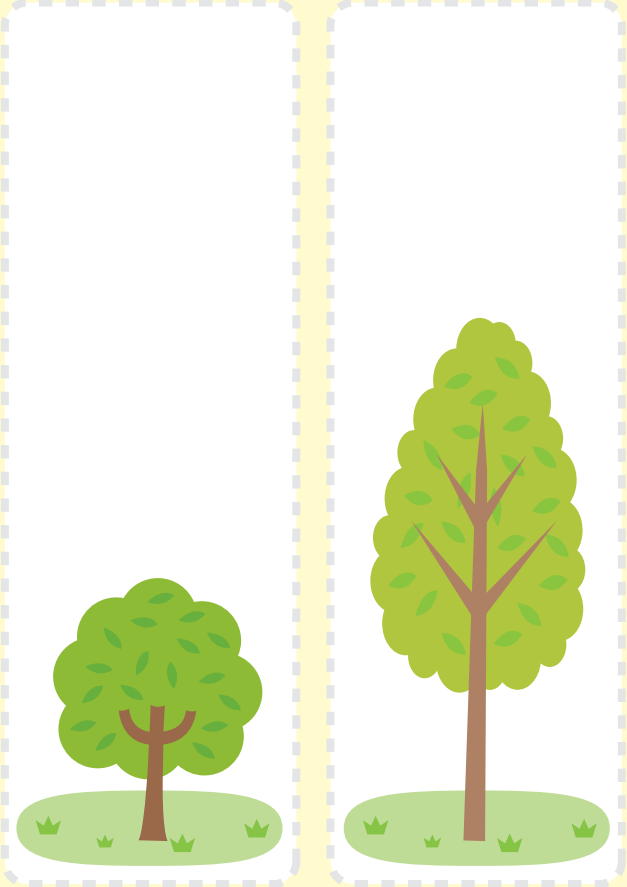

どちらが ながいですか。

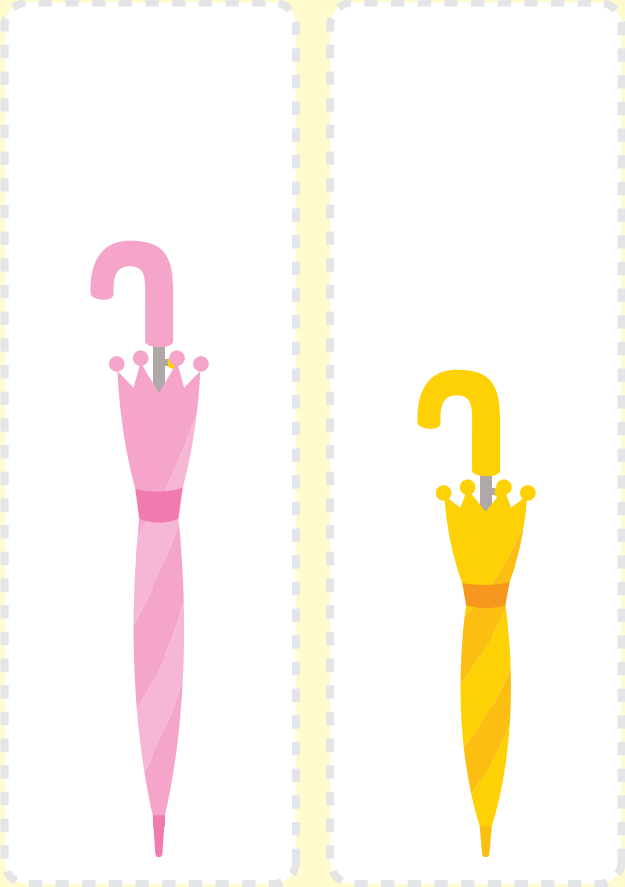

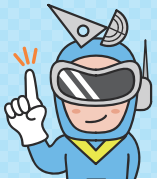

すうじを おぼえよう
くらべてみよう（まとめ）7

なまえ

ただしい こたえを かこみましょう。

どちらが おおいですか。

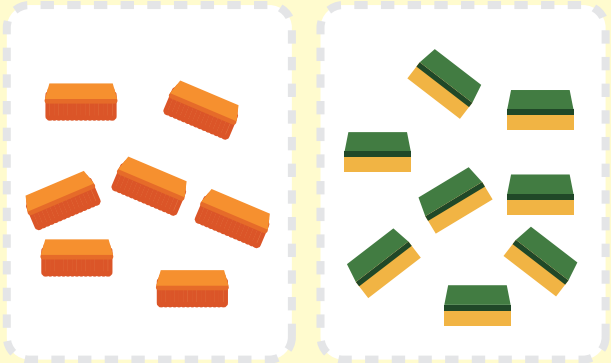

どちらが おおきいですか。

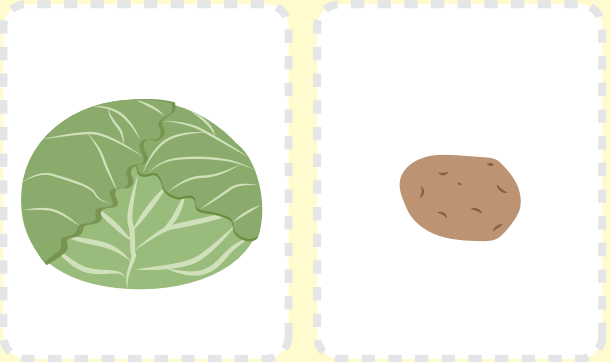

どちらが たかいですか。

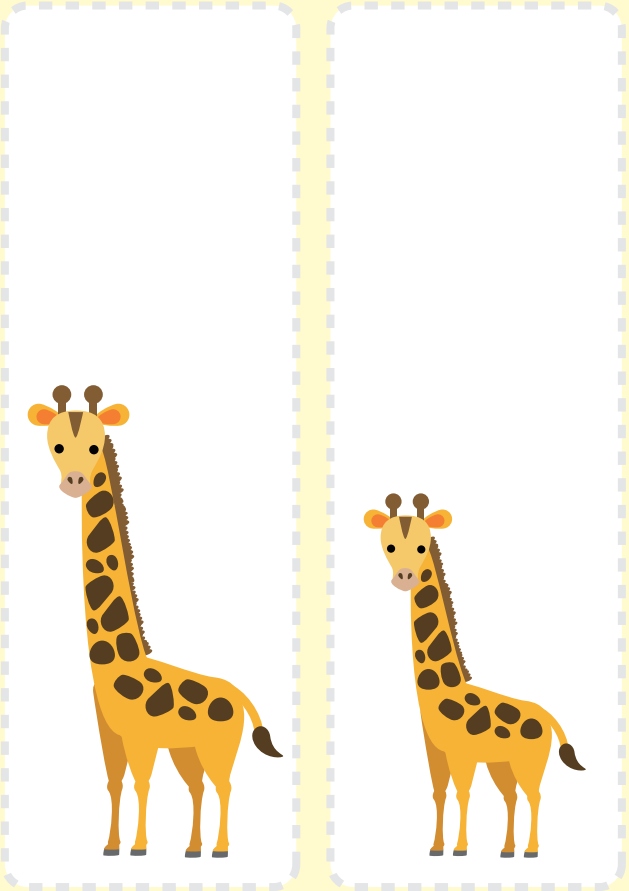

どちらが ながいですか。

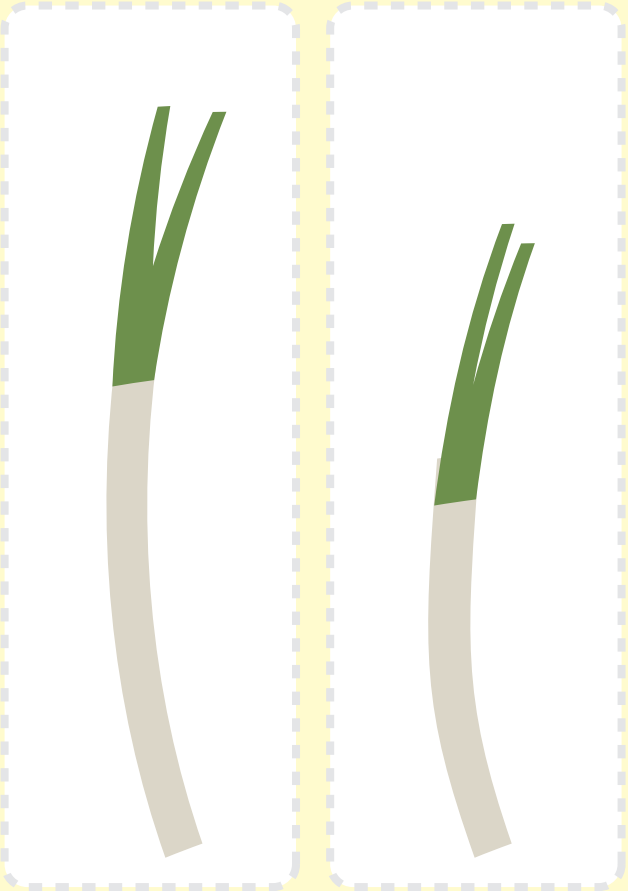

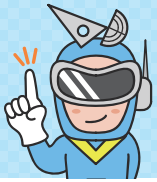

すうじを おぼえよう
くらべてみよう（まとめ）8

なまえ

ただしい こたえを かこみましょう。

どちらが おおいですか。

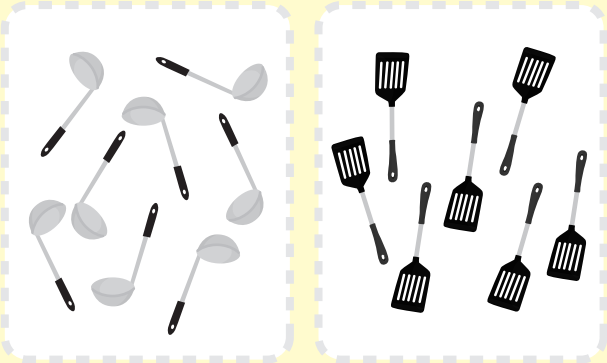

どちらが おおきいですか。

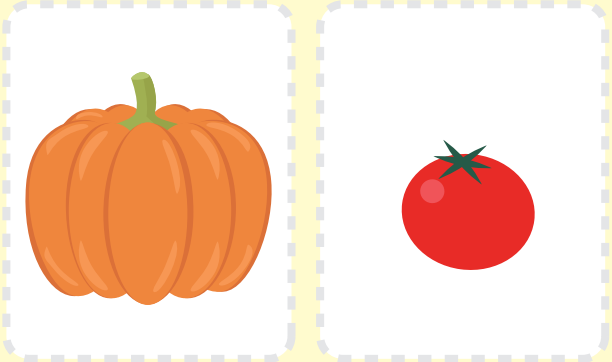

どちらが たかいですか。

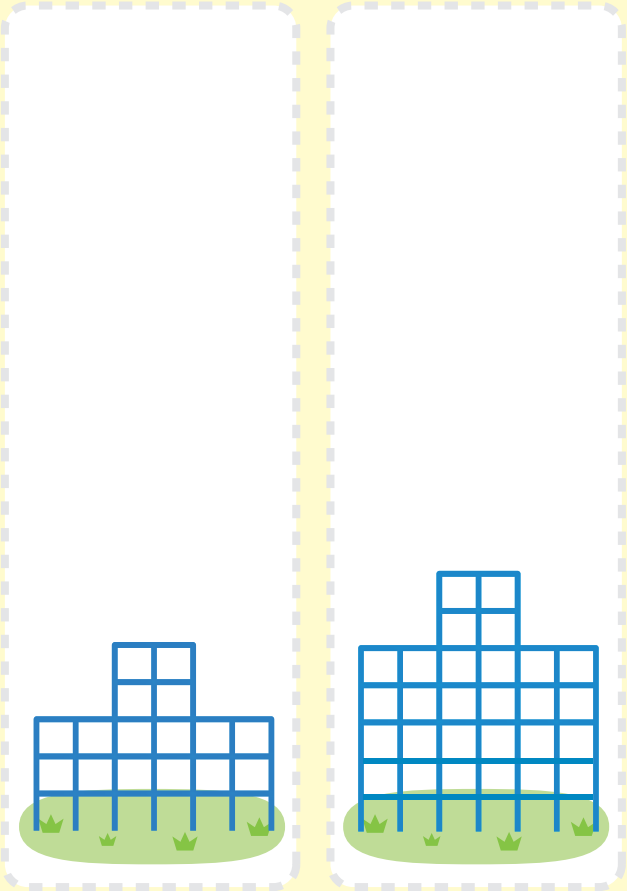

どちらが ながいですか。

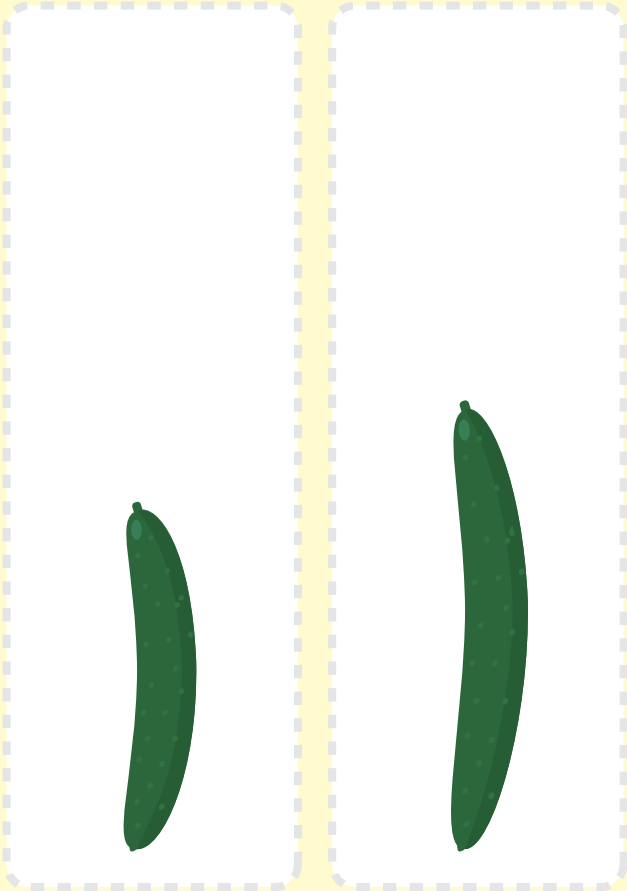

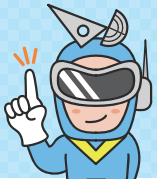

すうじを おぼえよう
くらべてみよう（まとめ）１

なまえ

ただしい こたえを かこみましょう。

どちらが おおいですか。

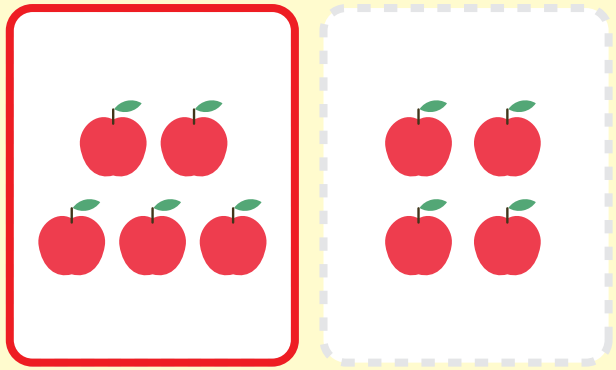

どちらが おおきいですか。

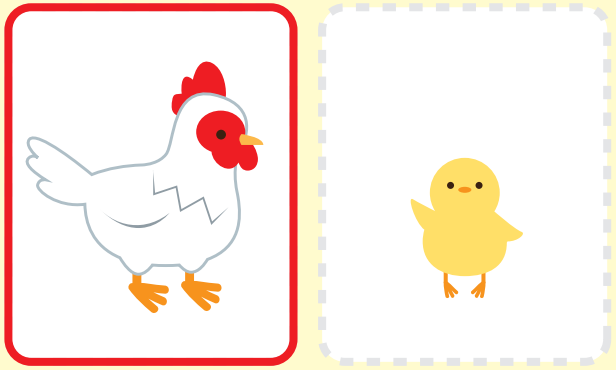

どちらが たかいですか。

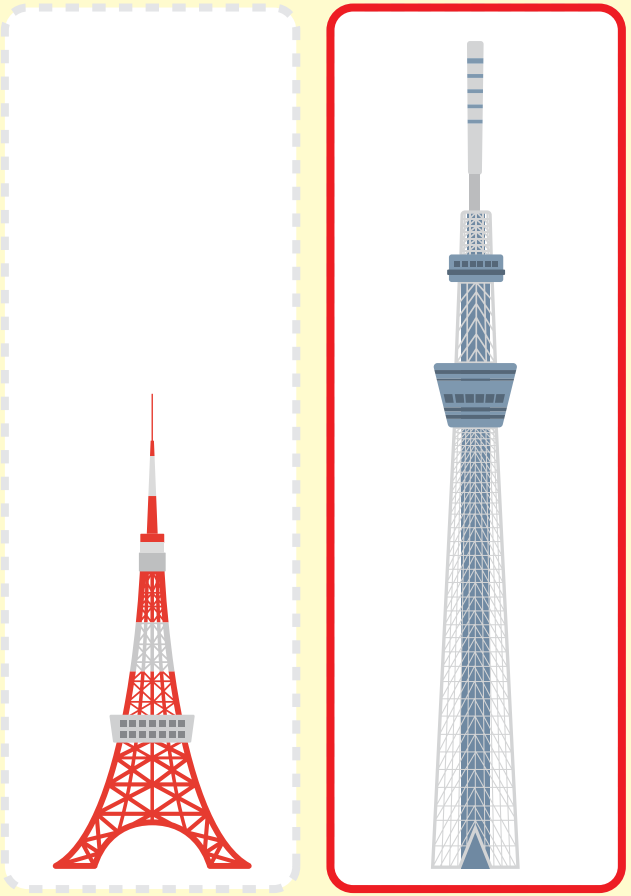

どちらが ながいですか。

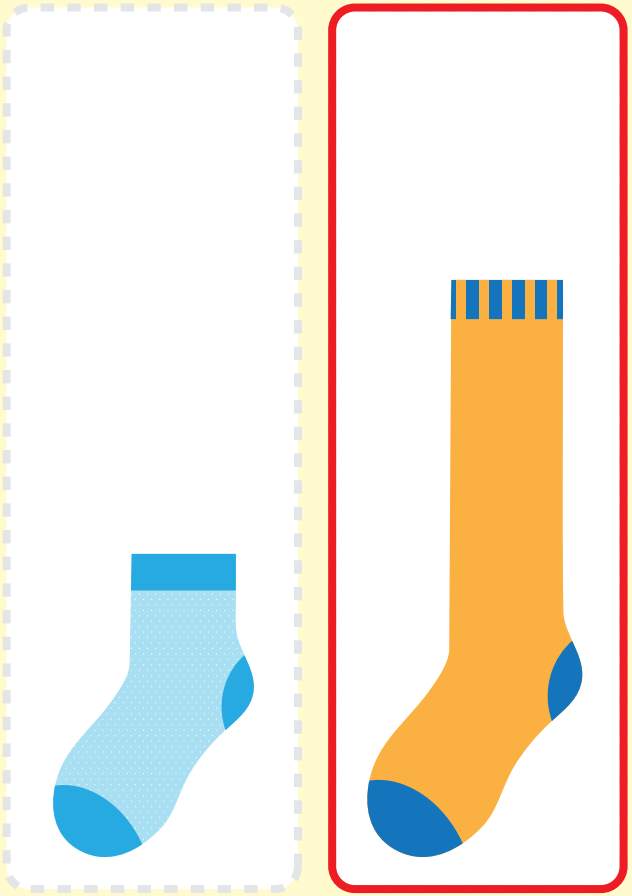

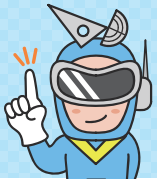

すうじを おぼえよう
くらべてみよう（まとめ）２

なまえ

ただしい こたえを かこみましょう。

どちらが おおいですか。

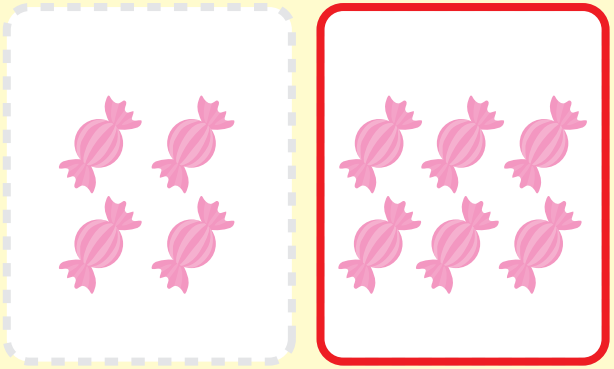

どちらが おおきいですか。

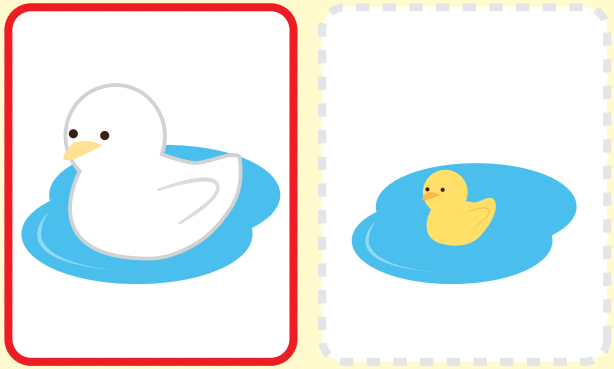

どちらが たかいですか。

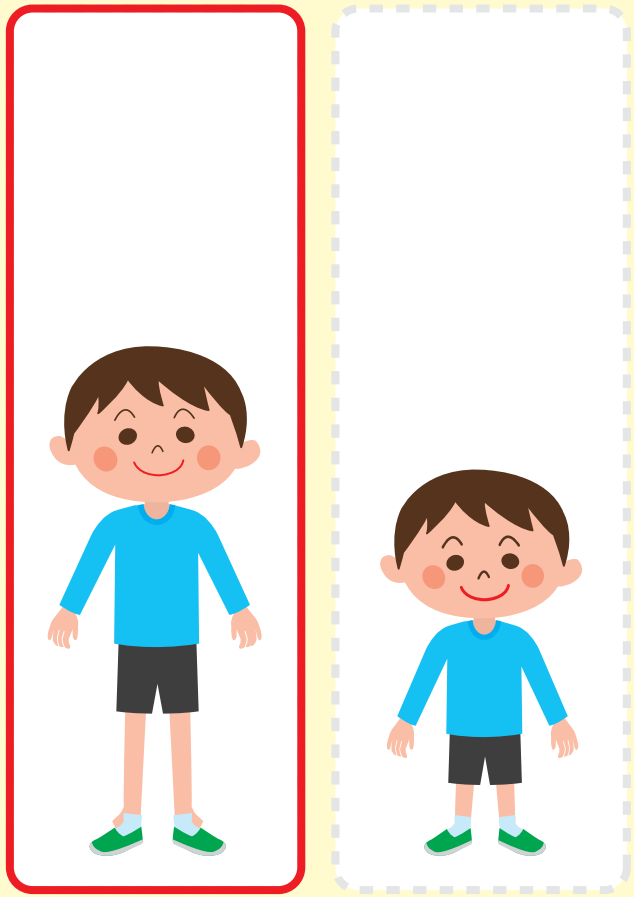

どちらが ながいですか。

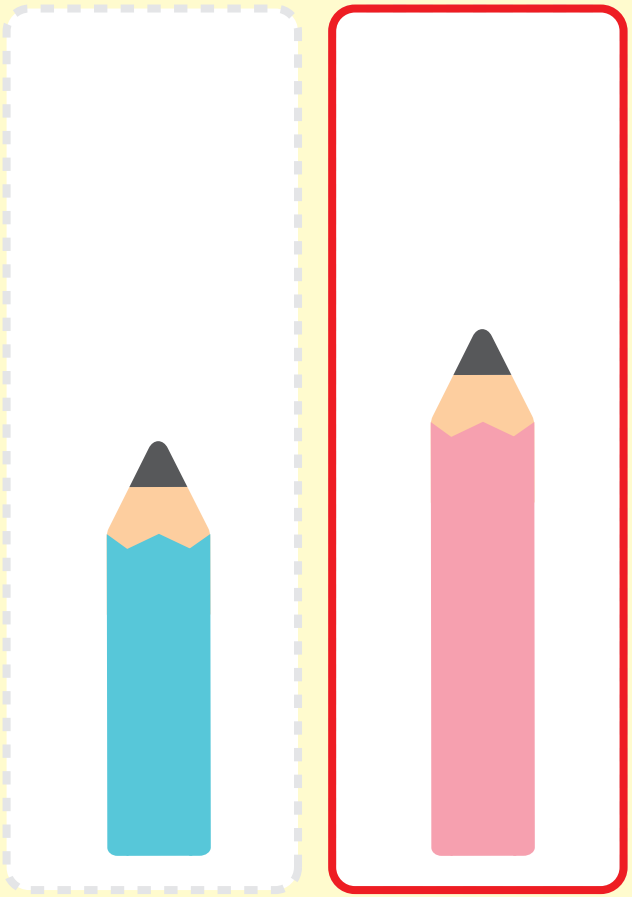

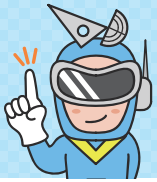

すうじを おぼえよう
くらべてみよう（まとめ）３

なまえ

ただしい こたえを かこみましょう。

どちらが おおいですか。

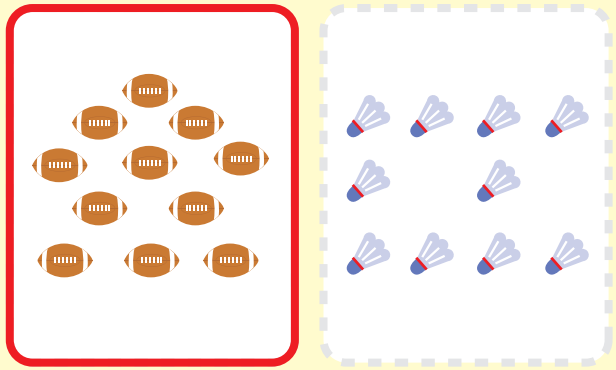

どちらが おおきいですか。

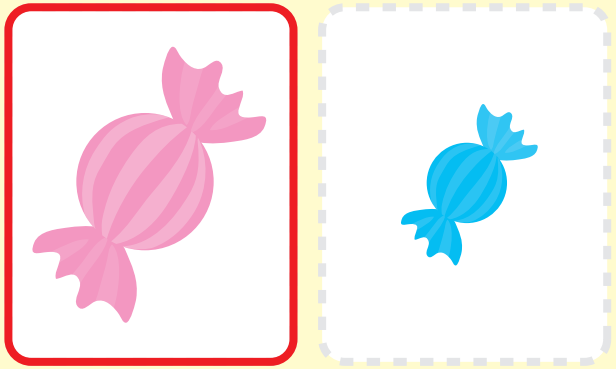

どちらが たかいですか。

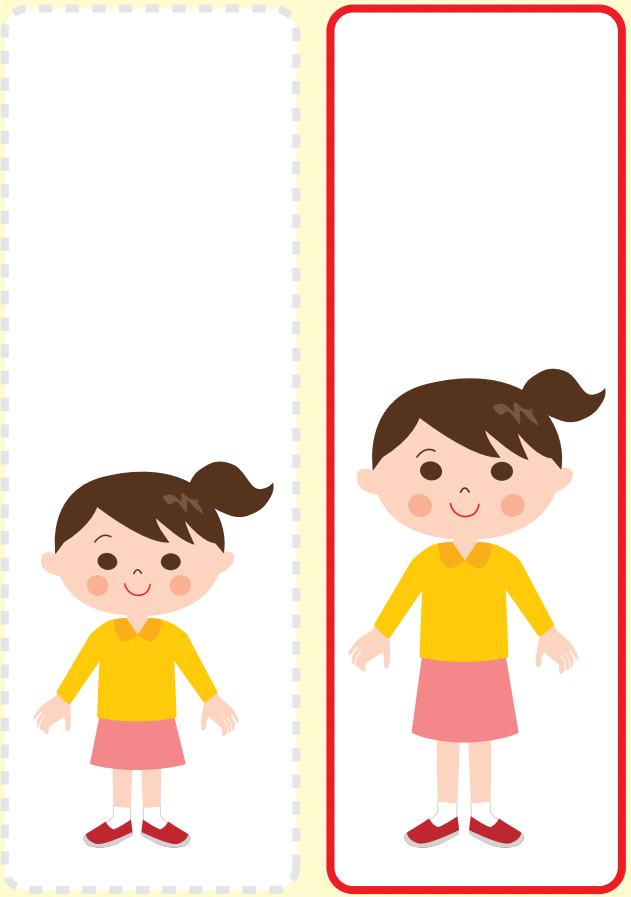

どちらが ながいですか。

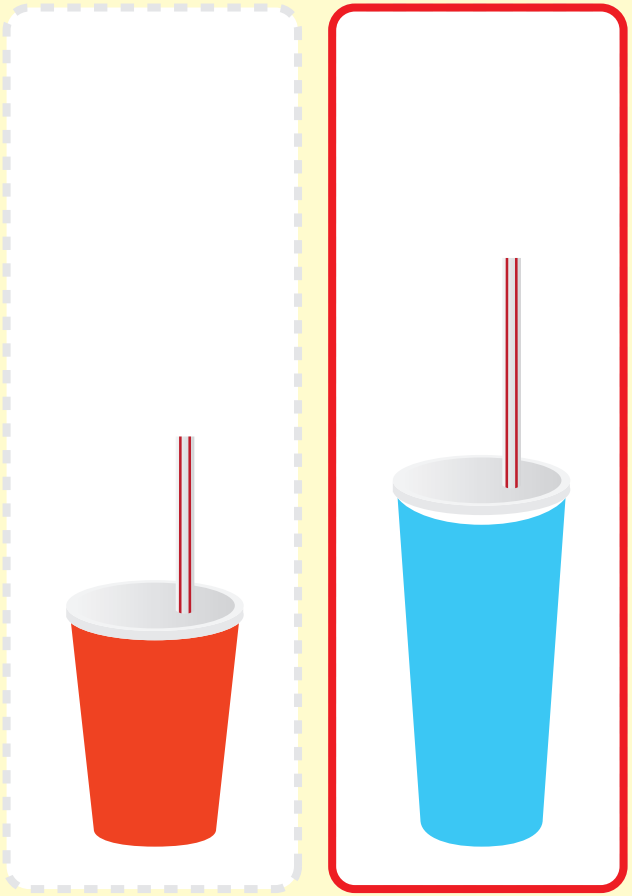

すうじを おぼえよう
くらべてみよう（まとめ）4

なまえ

ただしい こたえを かこみましょう。

どちらが おおいですか。

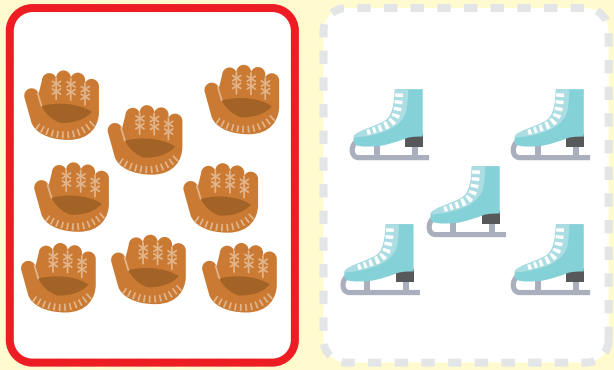

どちらが おおきいですか。

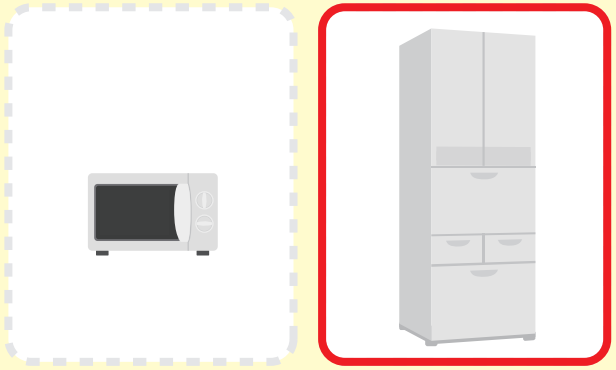

どちらが たかいですか。

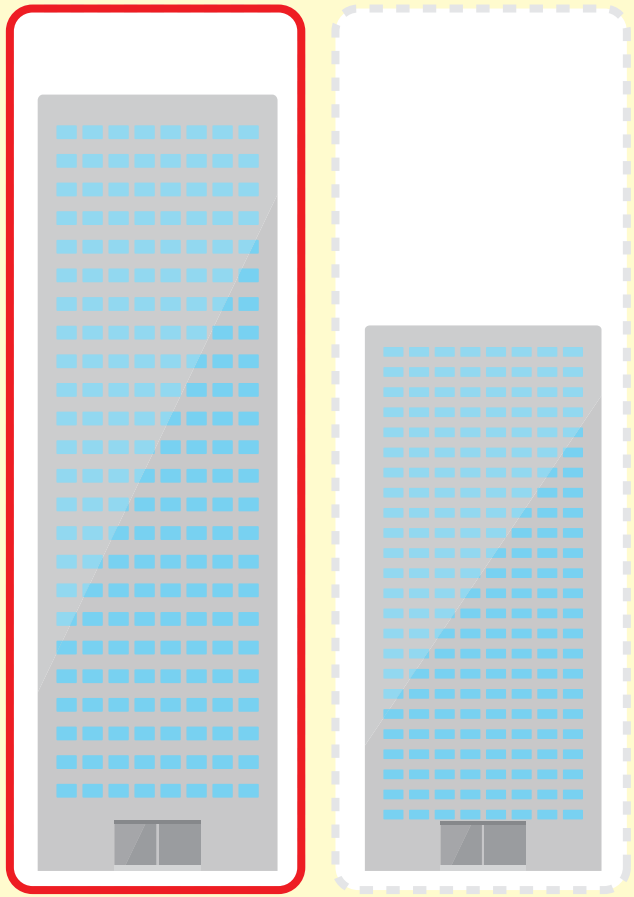

どちらが ながいですか。

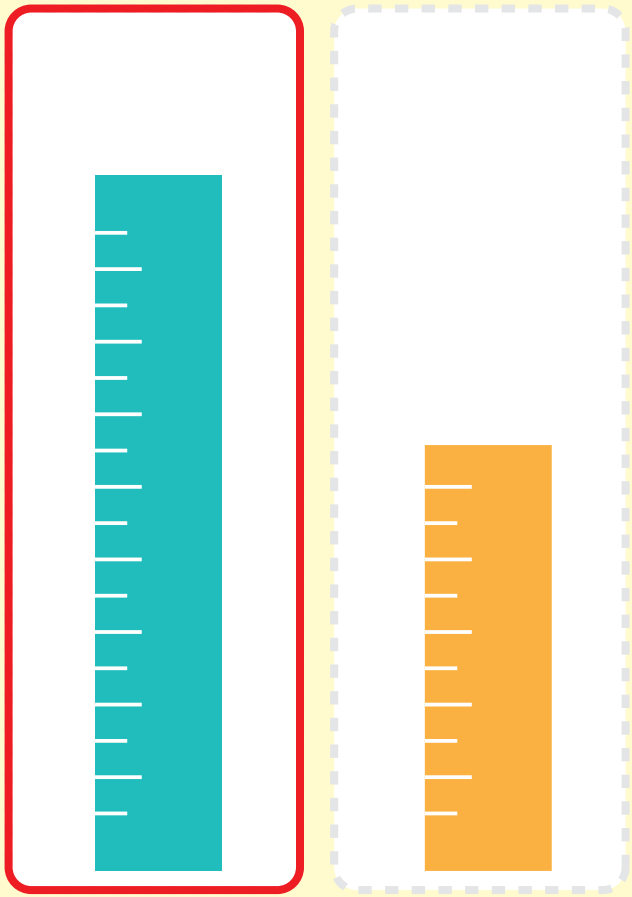

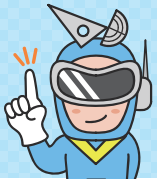

すうじを おぼえよう
くらべてみよう（まとめ）5

なまえ

ただしい こたえを かこみましょう。

どちらが おおいですか。

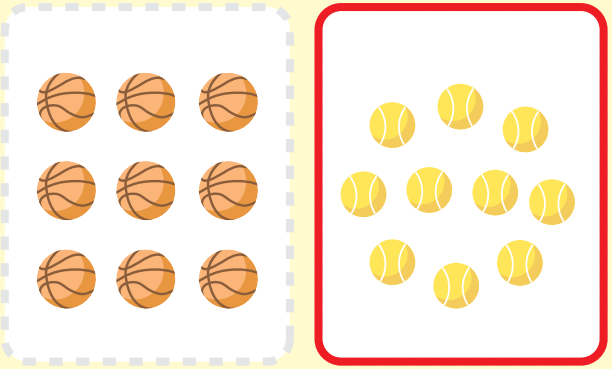

どちらが おおきいですか。

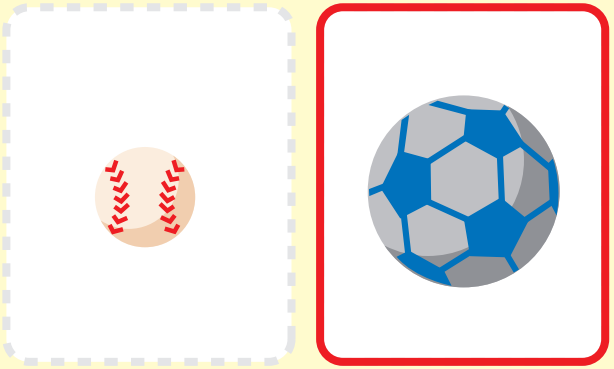

どちらが たかいですか。

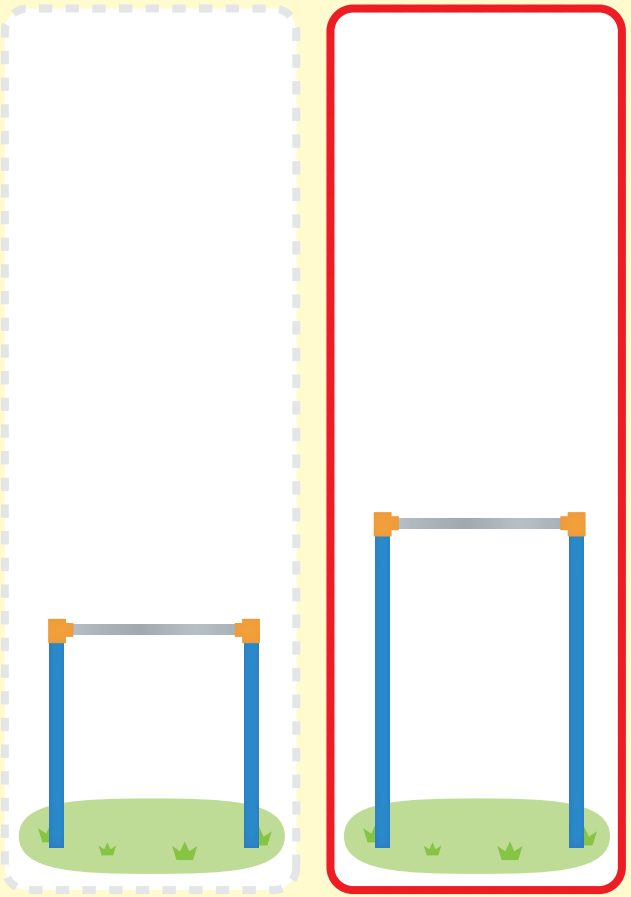

どちらが ながいですか。

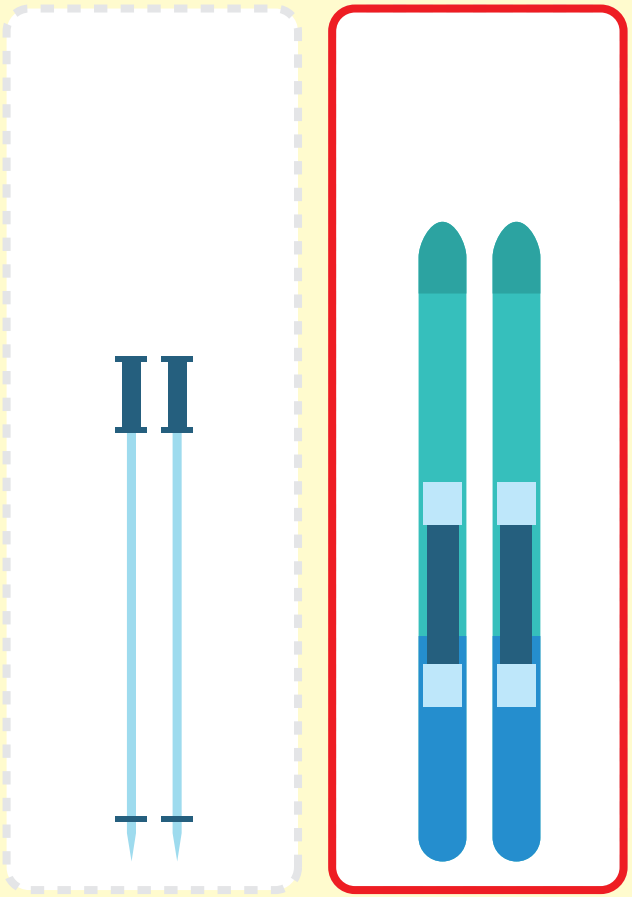

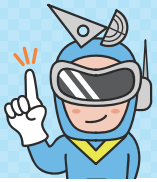

すうじを おぼえよう
くらべてみよう（まとめ）6

なまえ

ただしい こたえを かこみましょう。

どちらが おおいですか。

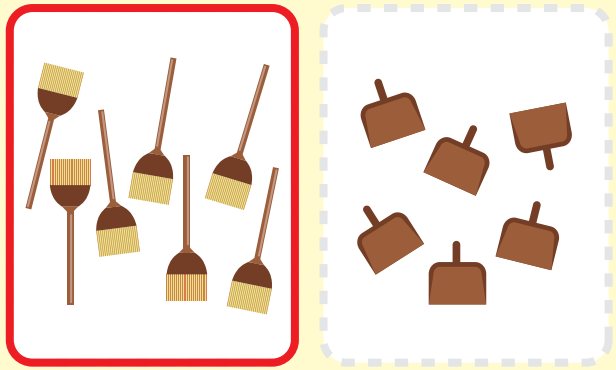

どちらが おおきいですか。

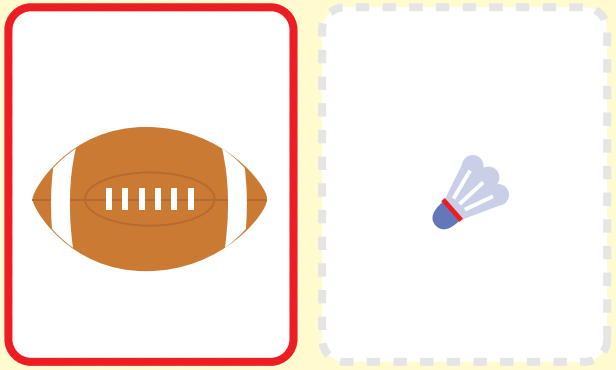

どちらが たかいですか。

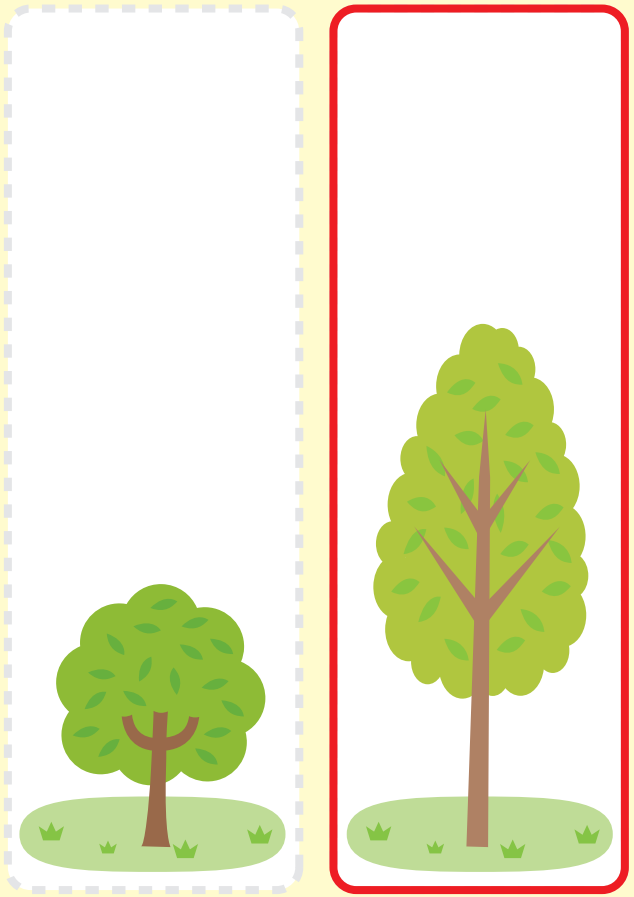

どちらが ながいですか。

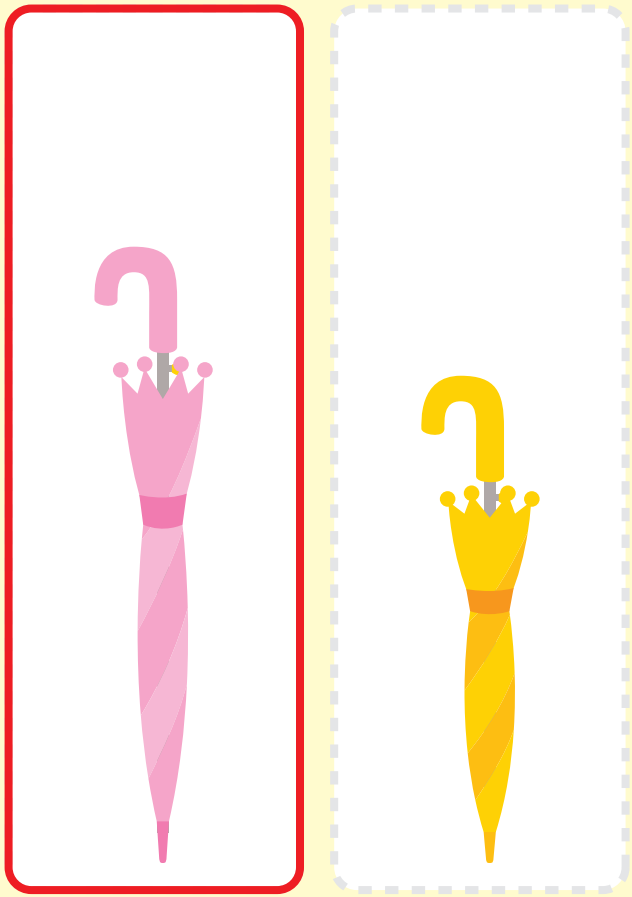

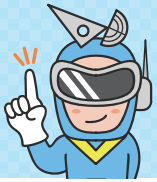

すうじを おぼえよう
くらべてみよう（まとめ）7

なまえ

ただしい こたえを かこみましょう。

どちらが おおいですか。

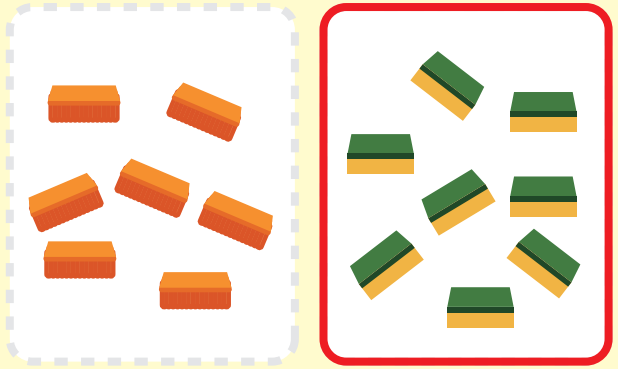

どちらが おおきいですか。

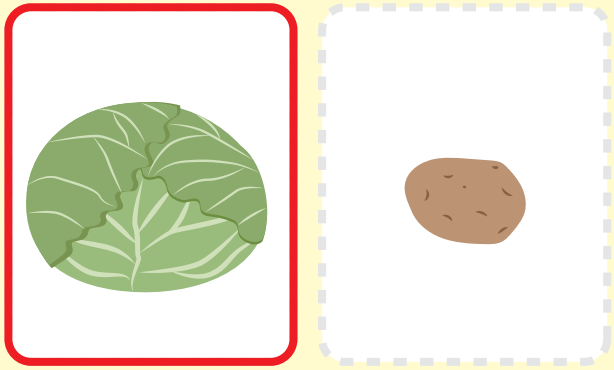

どちらが たかいですか。

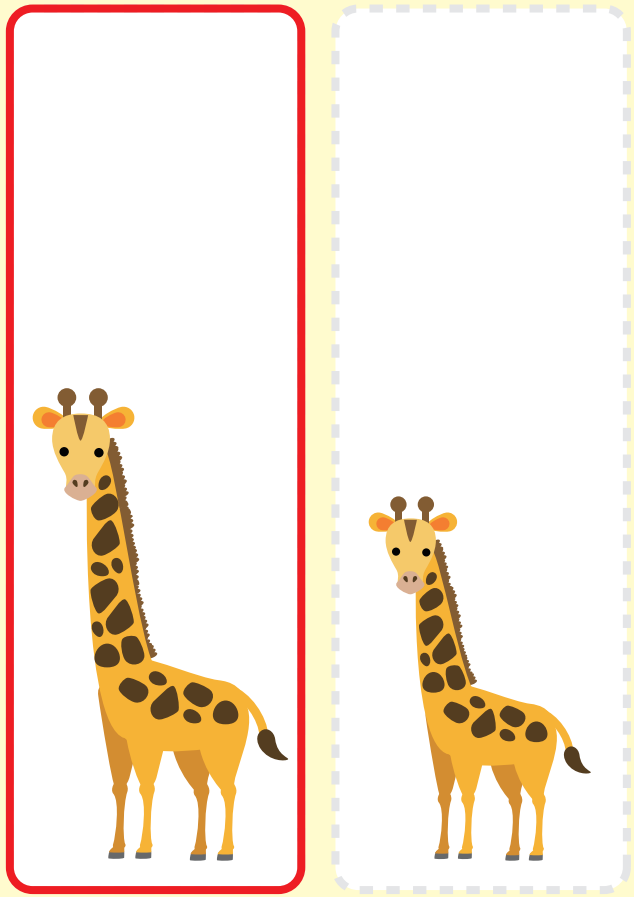

どちらが ながいですか。

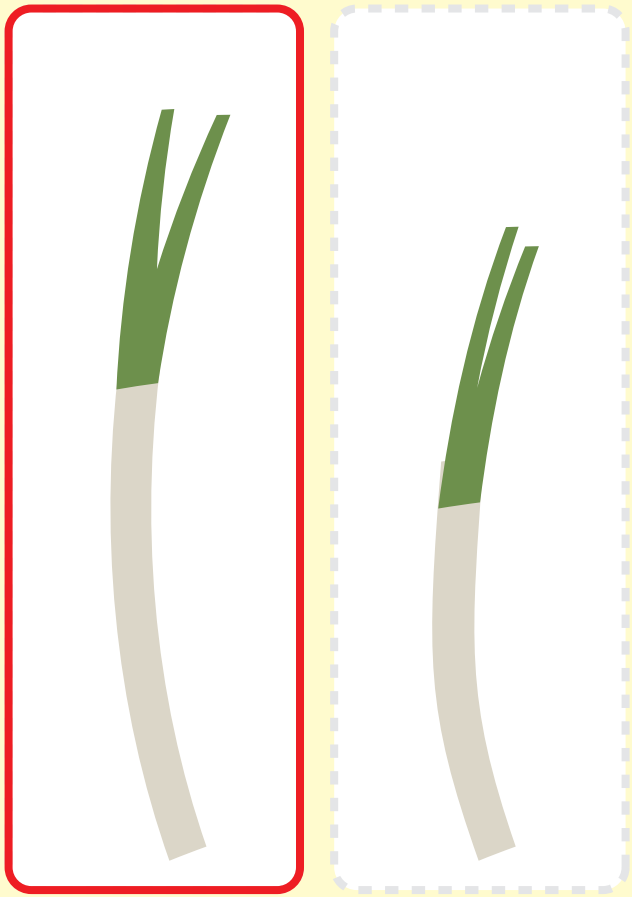

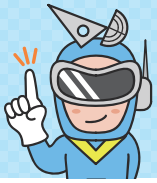

すうじを おぼえよう
くらべてみよう（まとめ）8

なまえ

ただしい こたえを かこみましょう。

どちらが おおいですか。

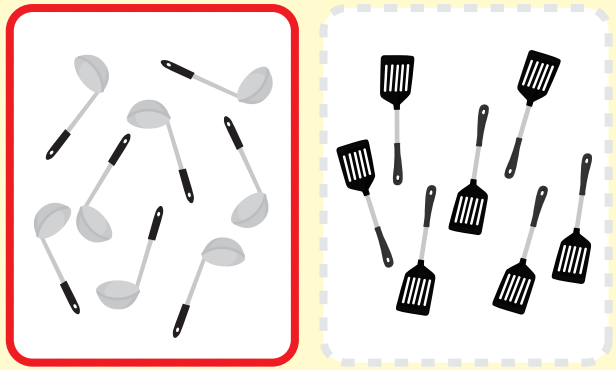

どちらが おおきいですか。

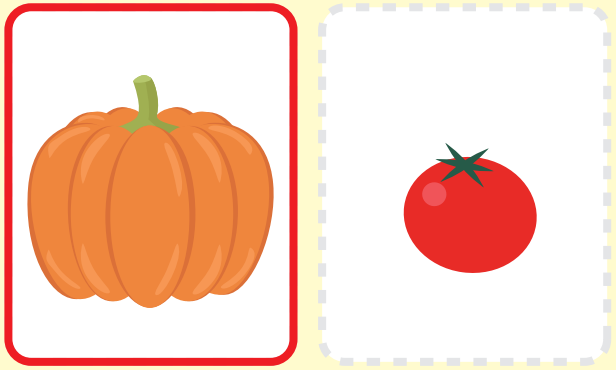

どちらが たかいですか。

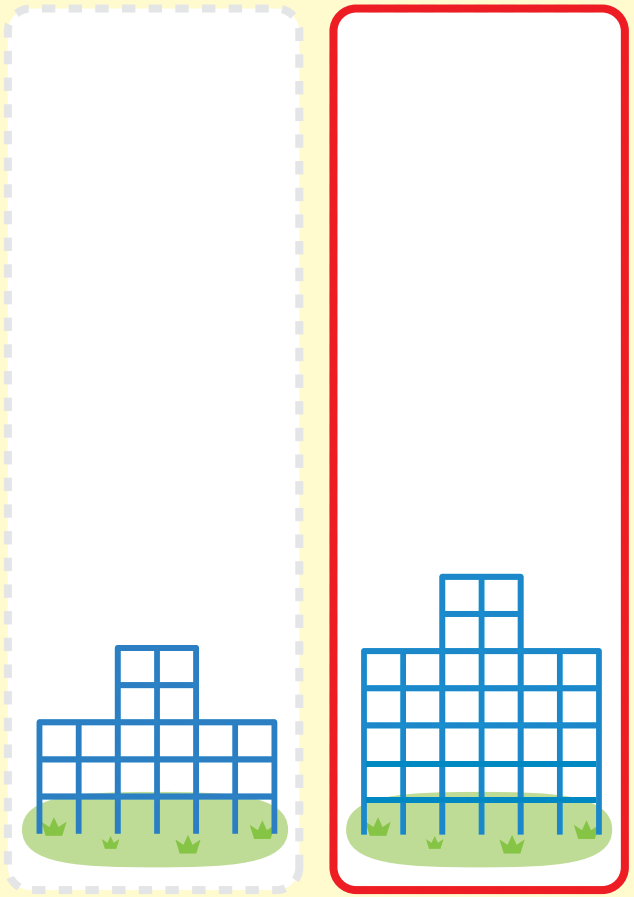

どちらが ながいですか。

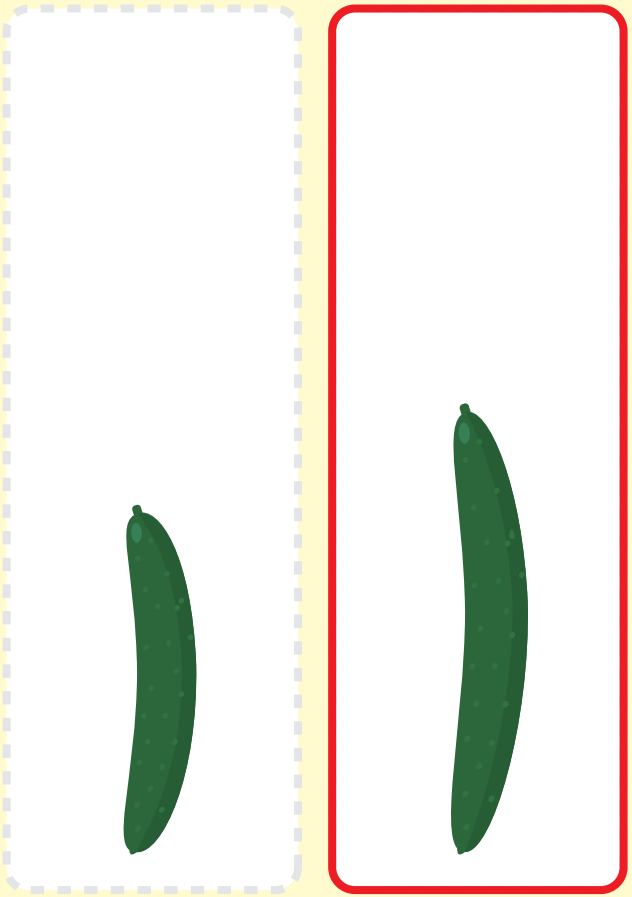