時こくと 時間
時計を 見て 答えましょう２（１）

年　　組　名前

つぎの 時間は 何分ですか。

1

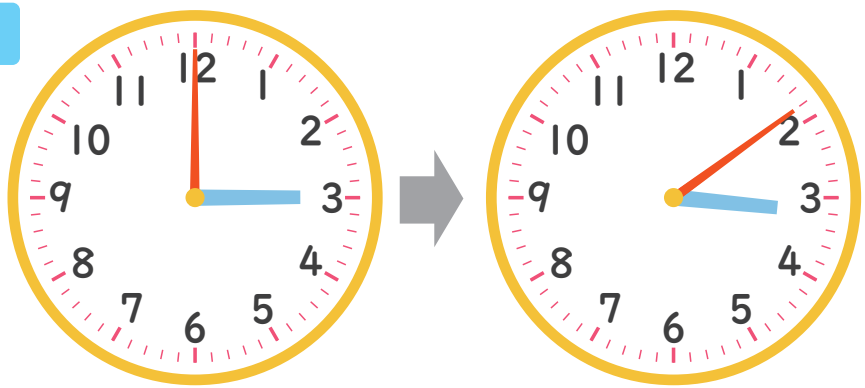

答え

2

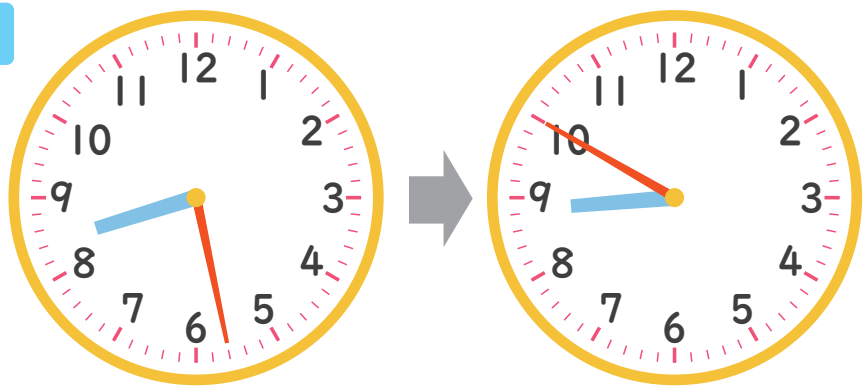

答え

3

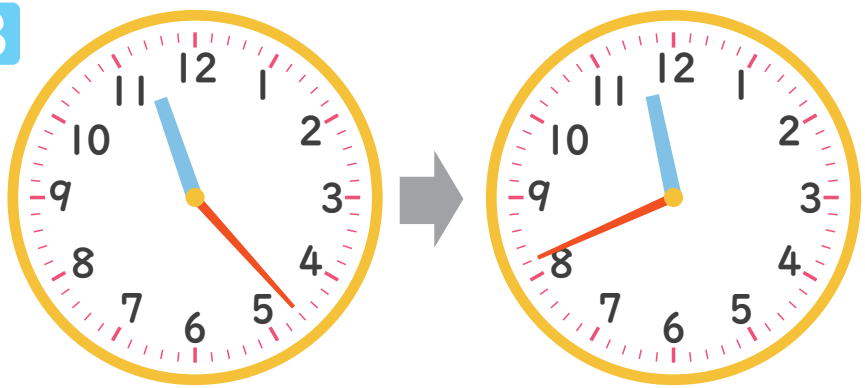

答え

4

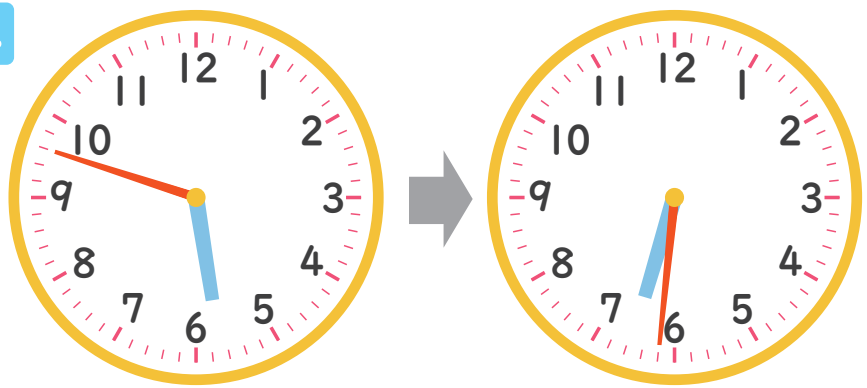

答え

時こくと 時間
時計を 見て 答えましょう２（２）

年　　組　名前

つぎの 時間は 何分ですか。

1

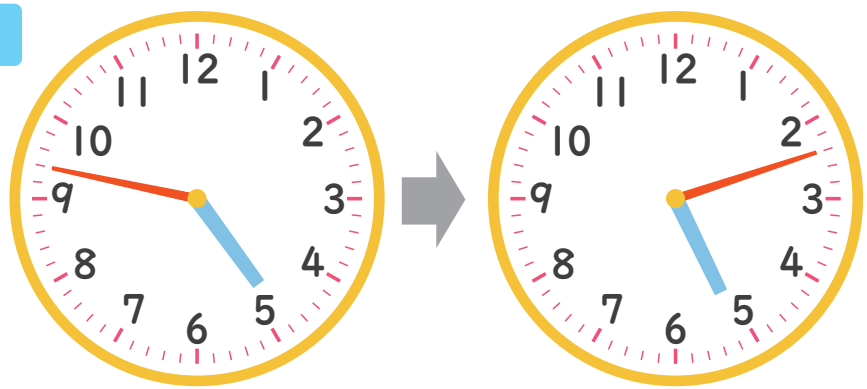

答え

2

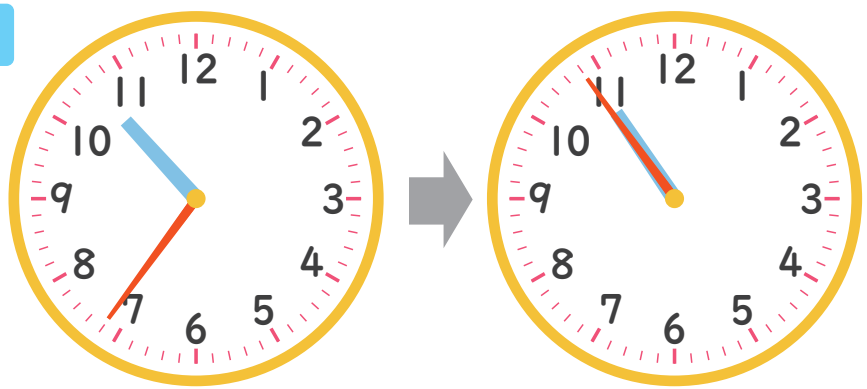

答え

3

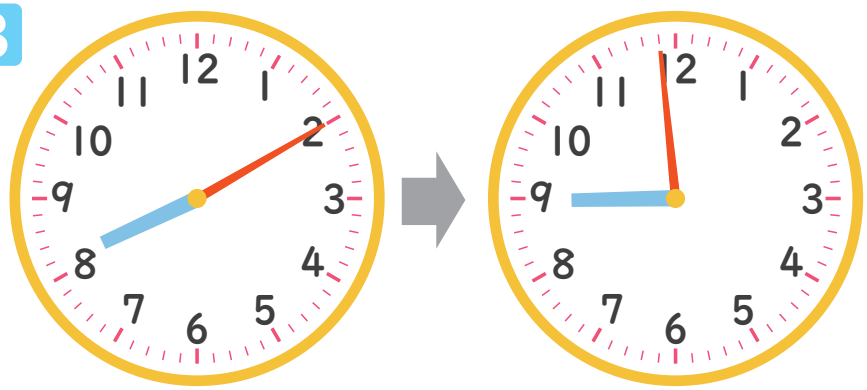

答え

4

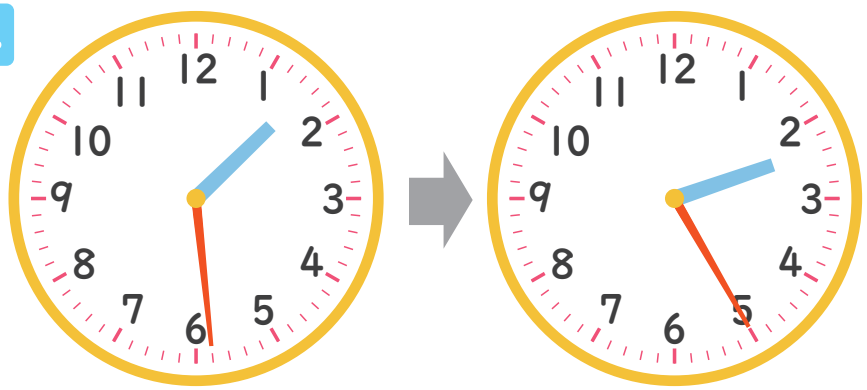

答え

時こくと 時間
時計を 見て 答えましょう２（３）

年　　組　名前

つぎの 時間は 何分ですか。

1

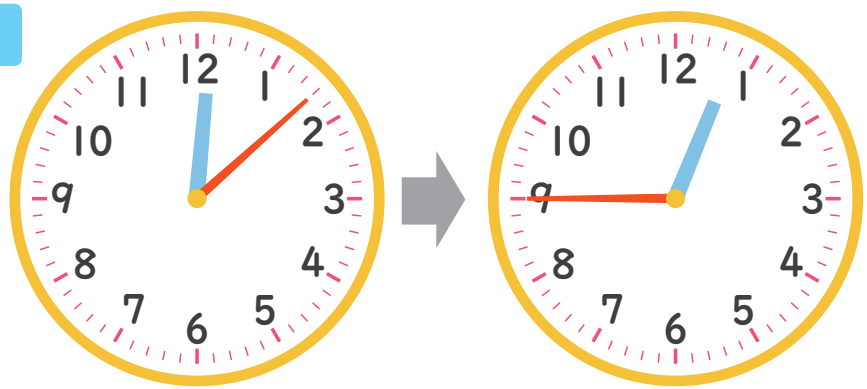

答え

2

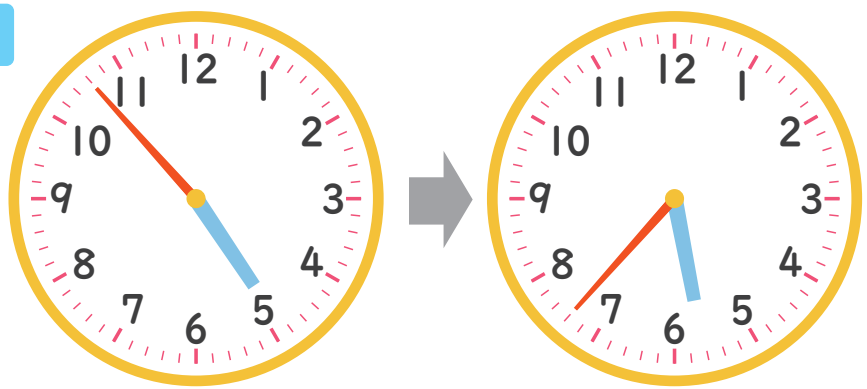

答え

3

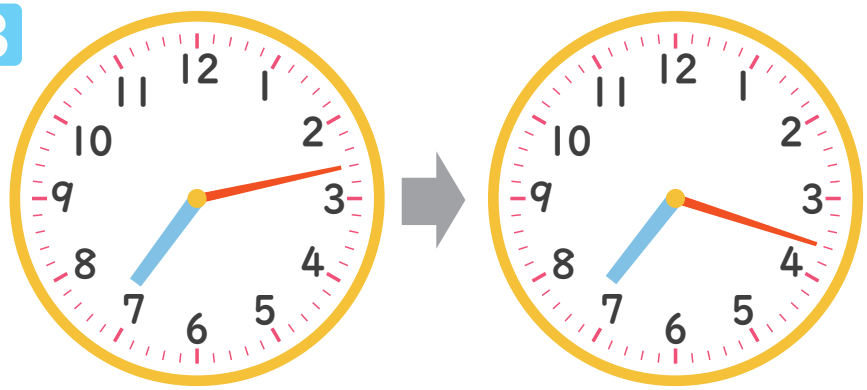

答え

4

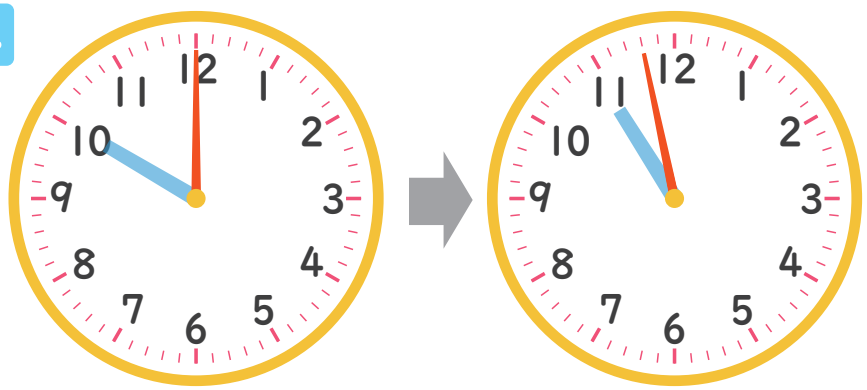

答え

時こくと 時間
時計を 見て 答えましょう２（４）

年　　組　名前

つぎの 時間は 何分ですか。

1

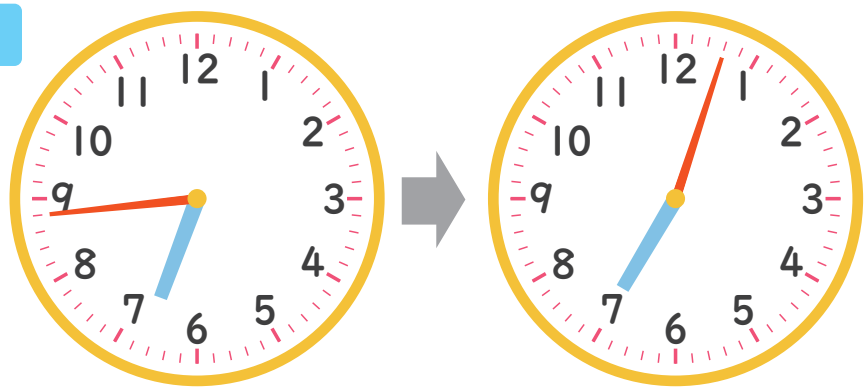

答え

2

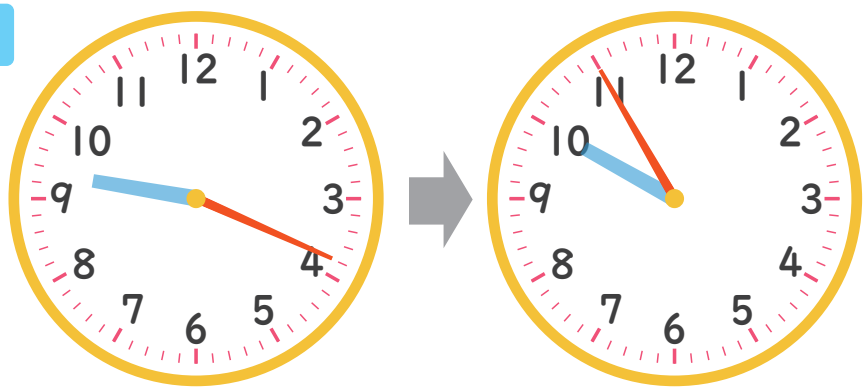

答え

3

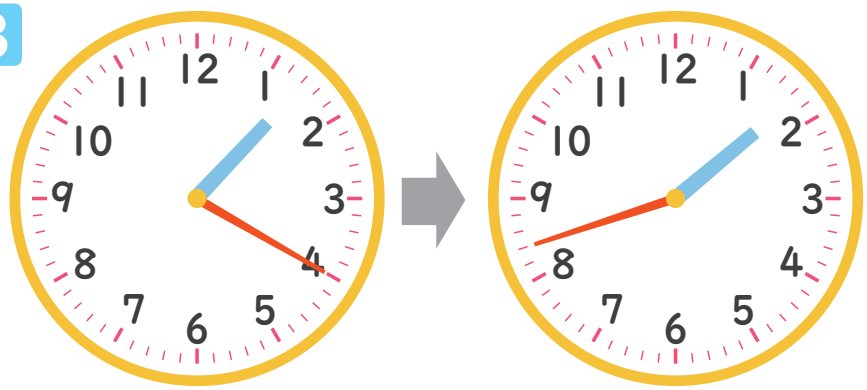

答え

4

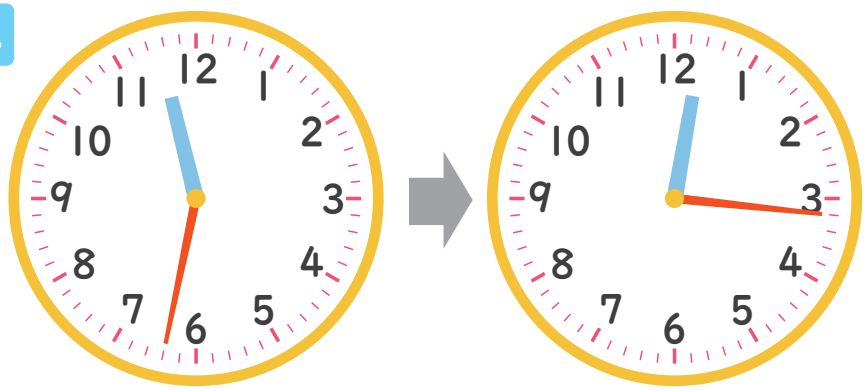

答え

時こくと 時間
時計を 見て 答えましょう２（５）

年　　組　名前

つぎの 時間は 何分ですか。

1

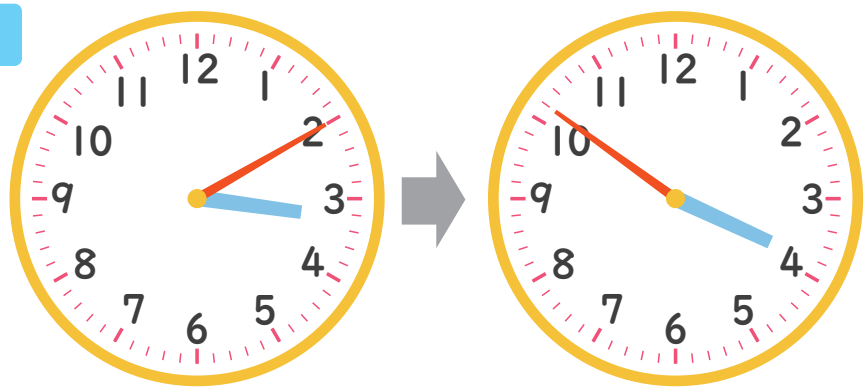

答え

2

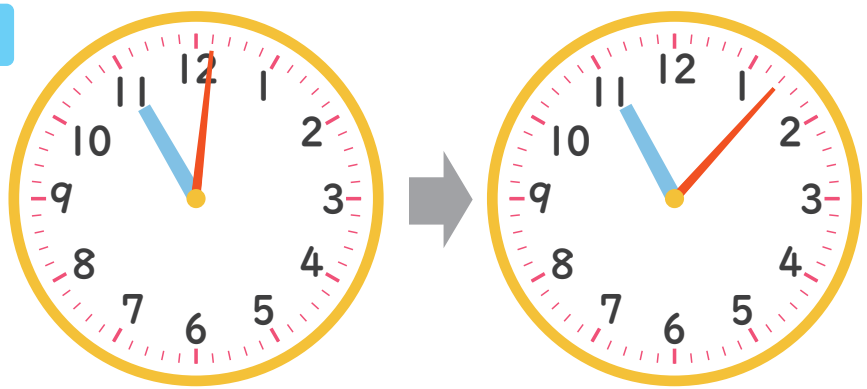

答え

3

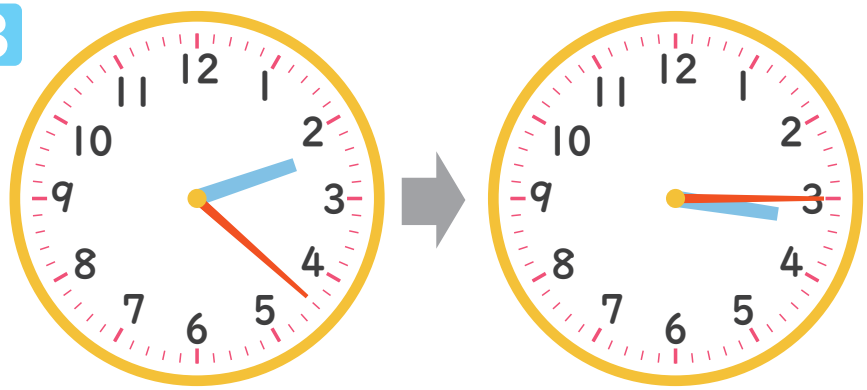

答え

4

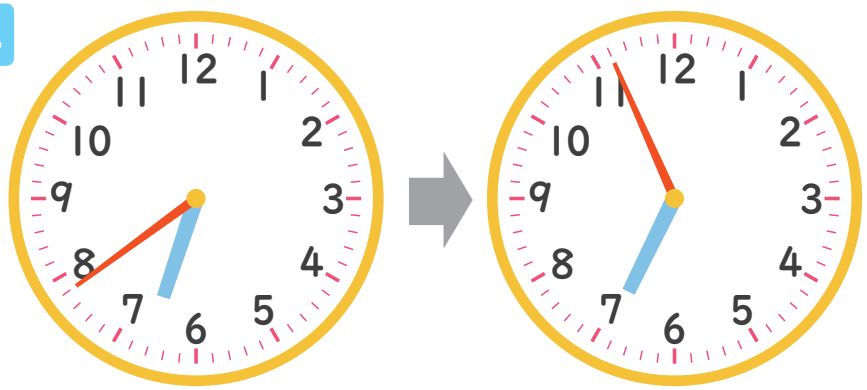

答え

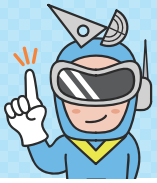

時こくと 時間
時計を 見て 答えましょう２（６）

年　　組　名前

つぎの 時間は 何分ですか。

1

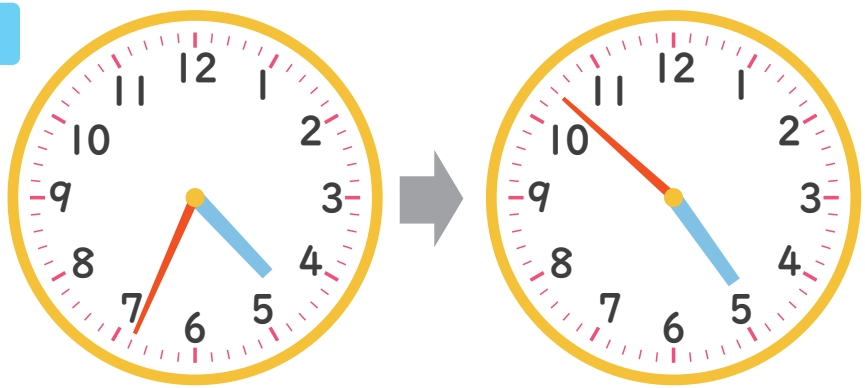

答え

2

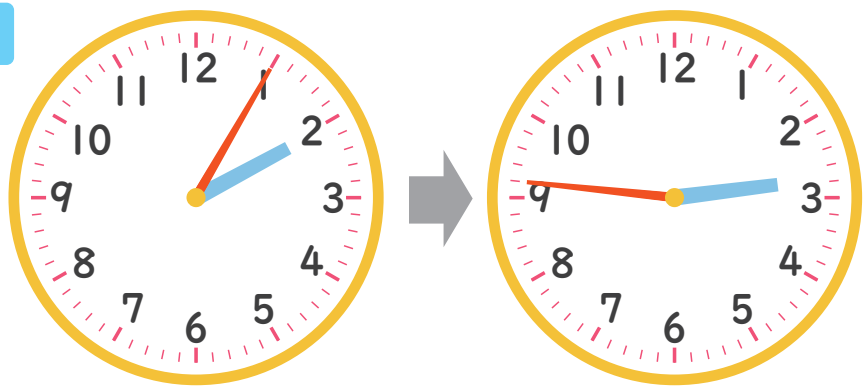

答え

3

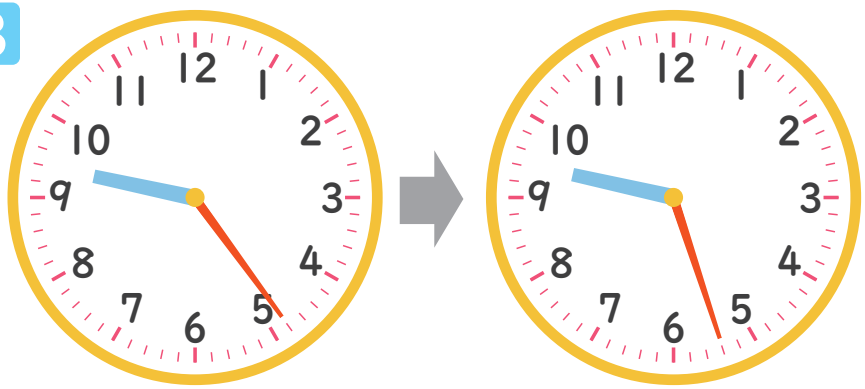

答え

4

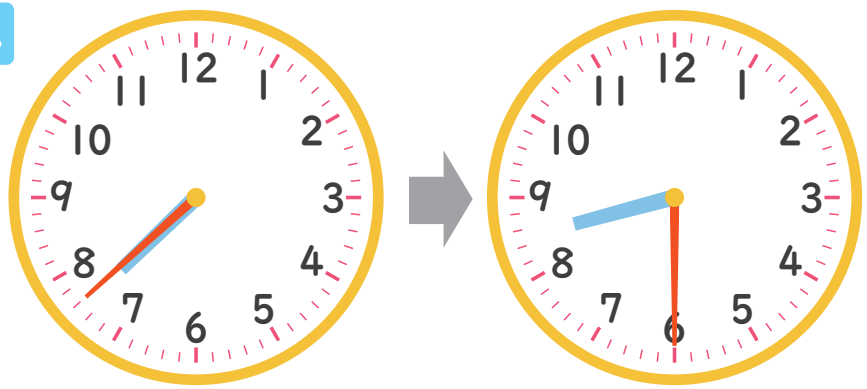

答え

時こくと 時間
時計を 見て 答えましょう２（７）

年　　組　名前

つぎの 時間は 何分ですか。

1

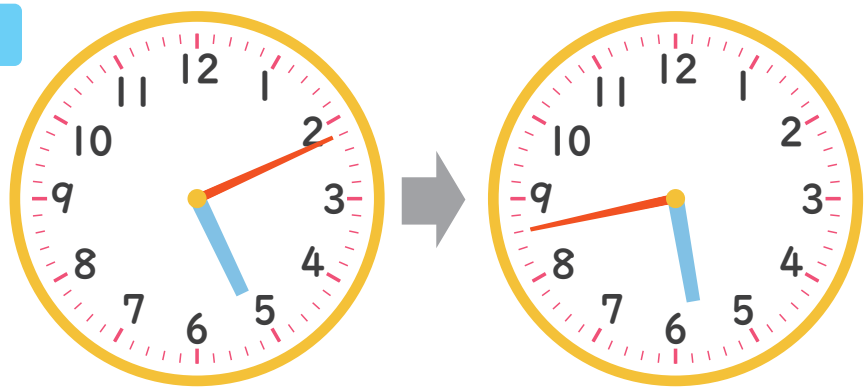

答え

2

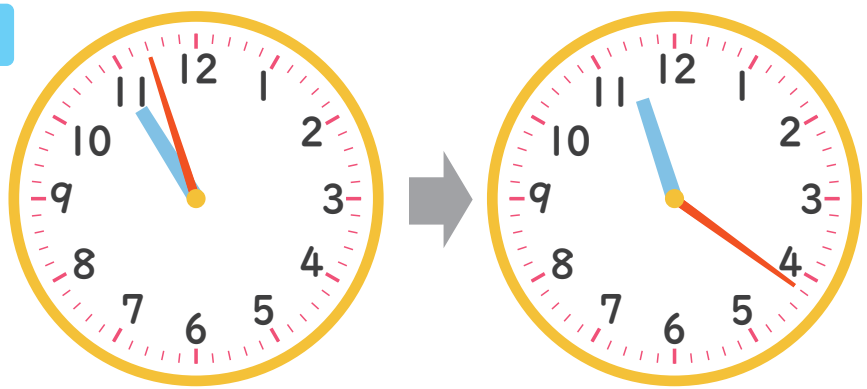

答え

3

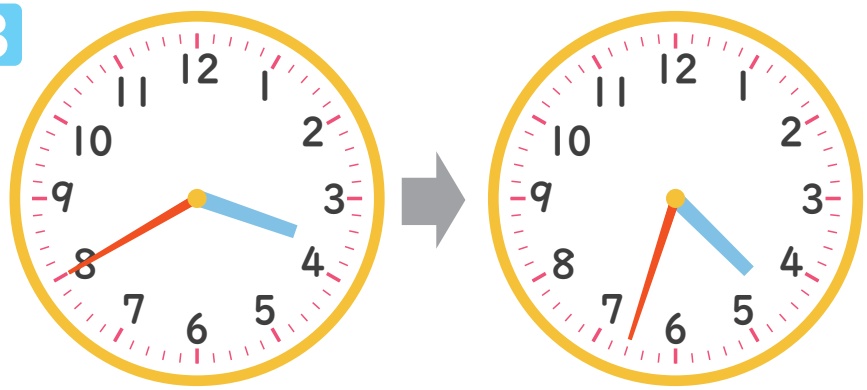

答え

4

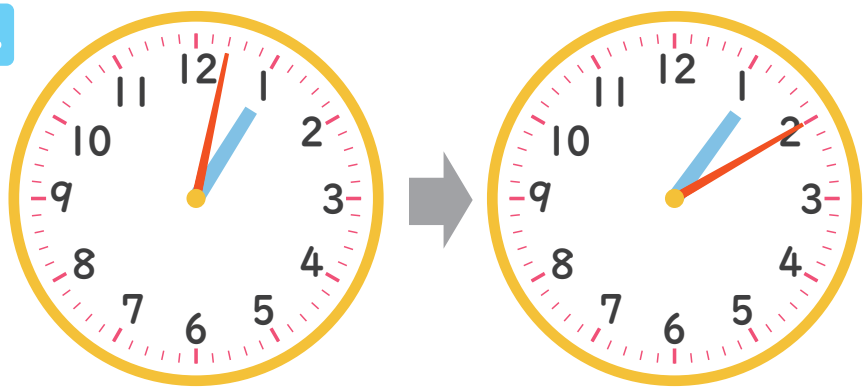

答え

時こくと 時間
時計を 見て 答えましょう２（８）

年　　組　名前

つぎの 時間は 何分ですか。

1

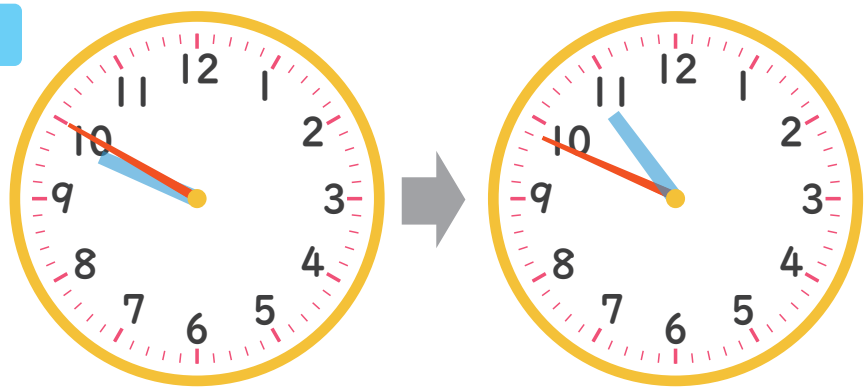

答え

2

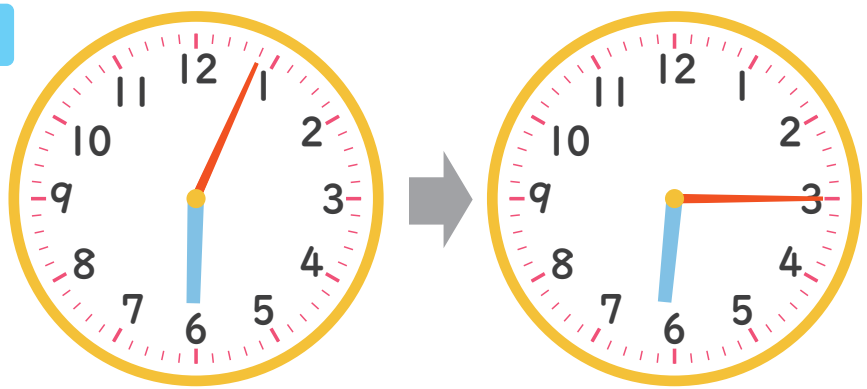

答え

3

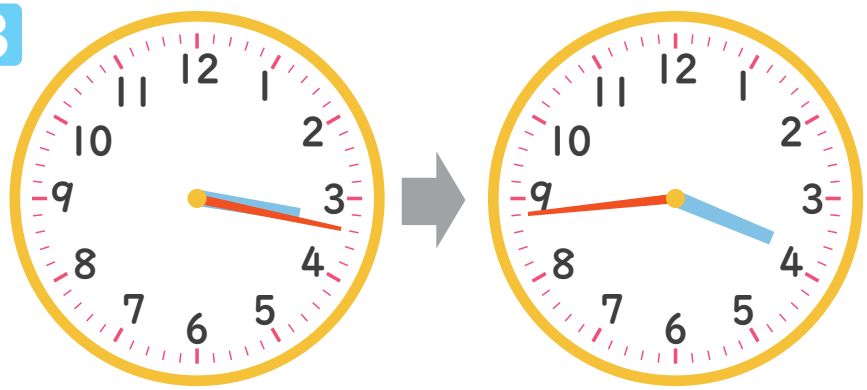

答え

4

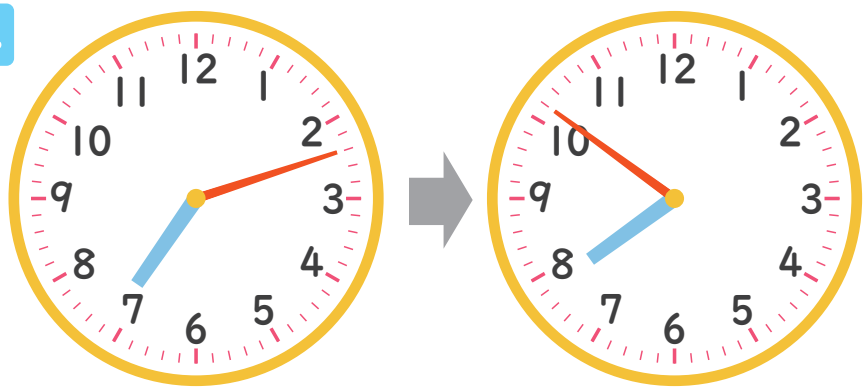

答え

時こくと 時間
時計を 見て 答えましょう２（１）

年　　組　名前

つぎの 時間は 何分ですか。

1

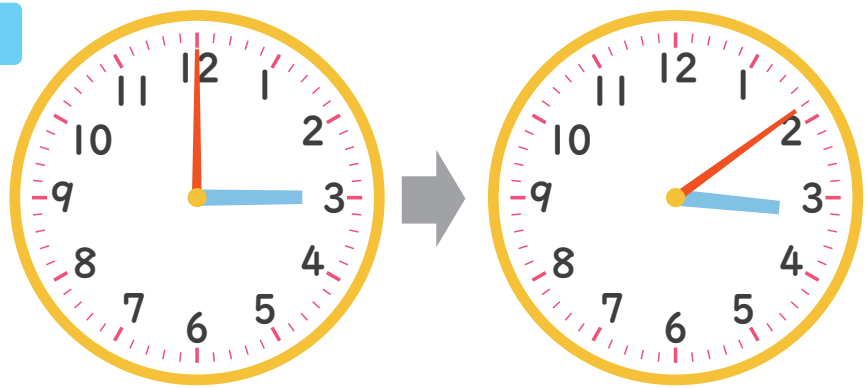

答え　9分

2

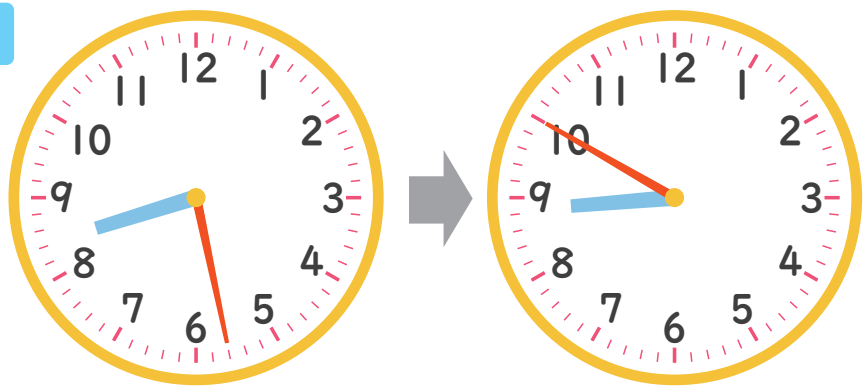

答え　22分

3

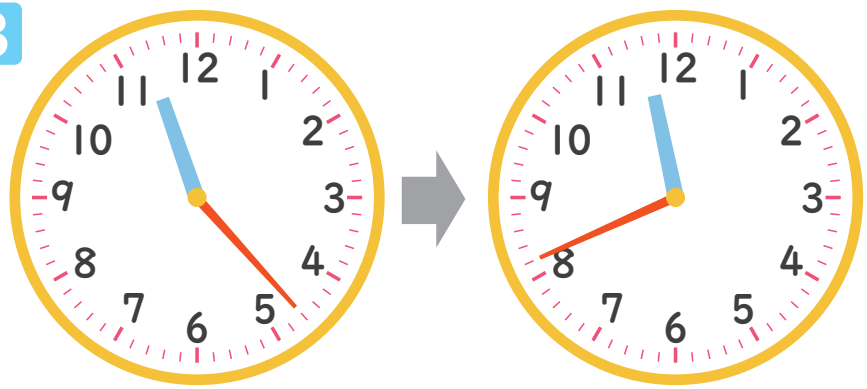

答え　18分

4

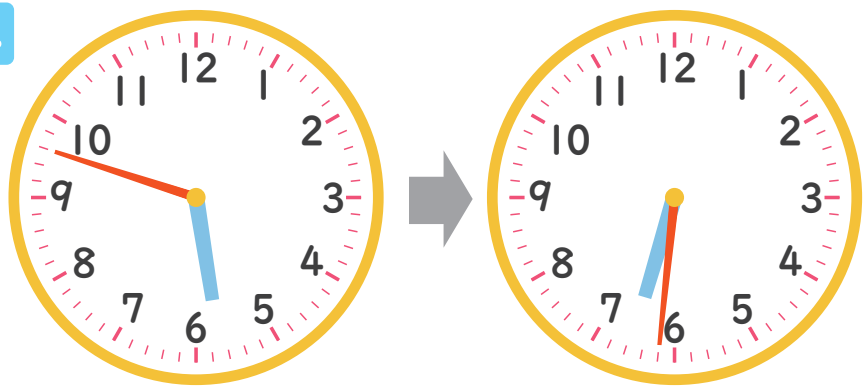

答え　43分

時こくと 時間
時計を 見て 答えましょう２（２）

年　　組　名前

つぎの 時間は 何分ですか。

1

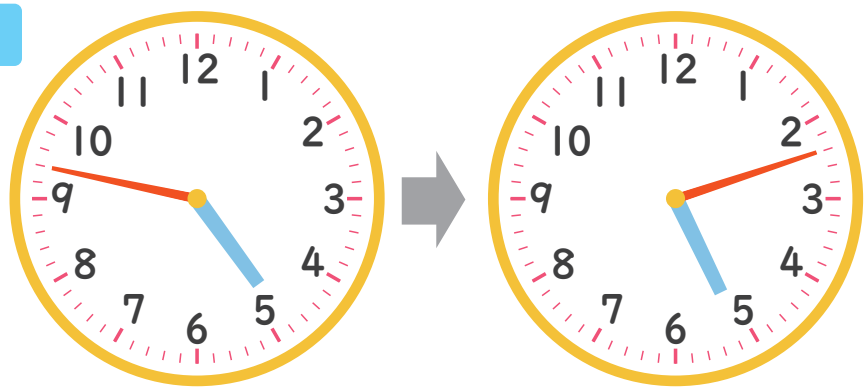

答え　25分

2

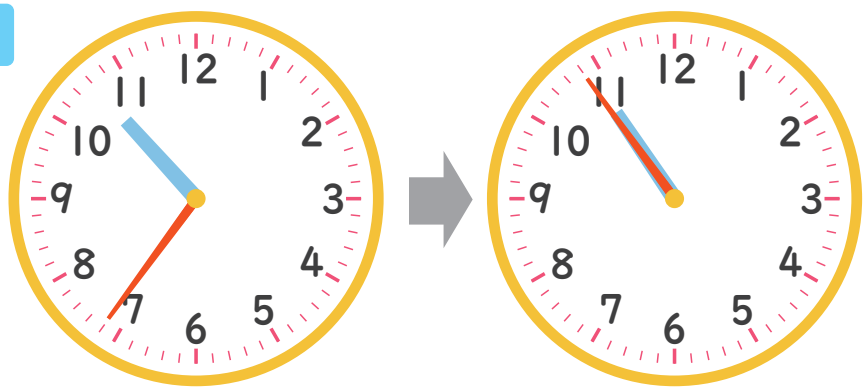

答え　18分

3

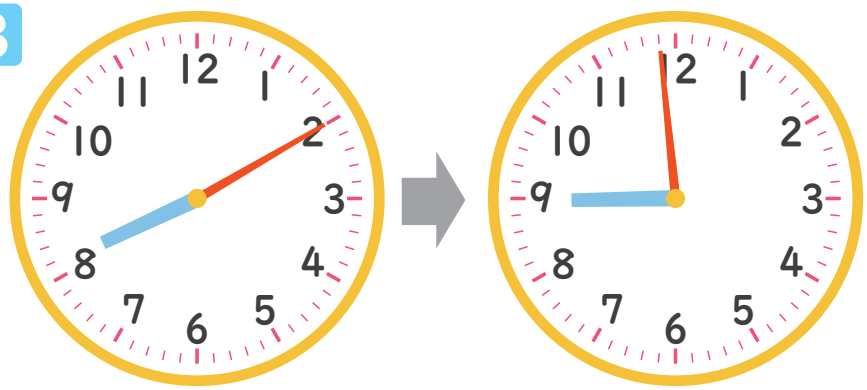

答え　49分

4

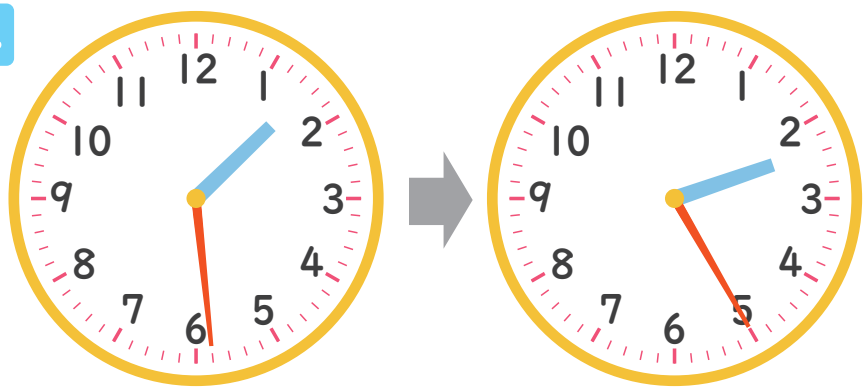

答え　56分

幼児・小学生・中学生向けの無料学習プリントサイト
学習プリント.com
全ての学習プリントがWebサイトから無料でダウンロードできます。　https://学習プリント.com

時こくと 時間
時計を 見て 答えましょう２（３）

年　　組　名前

つぎの 時間は 何分ですか。

1

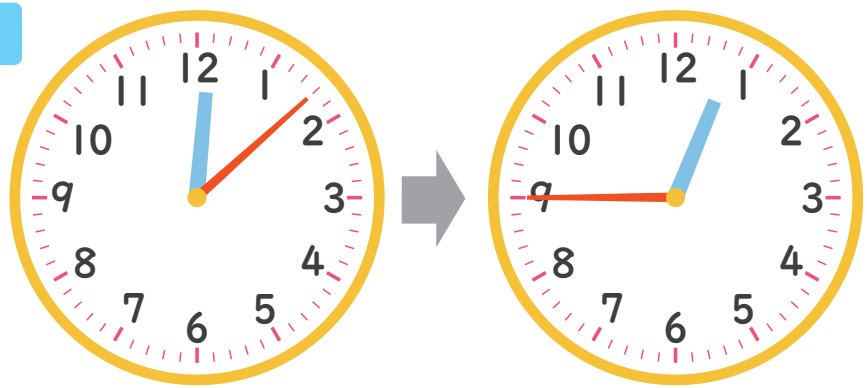

答え　37分

2

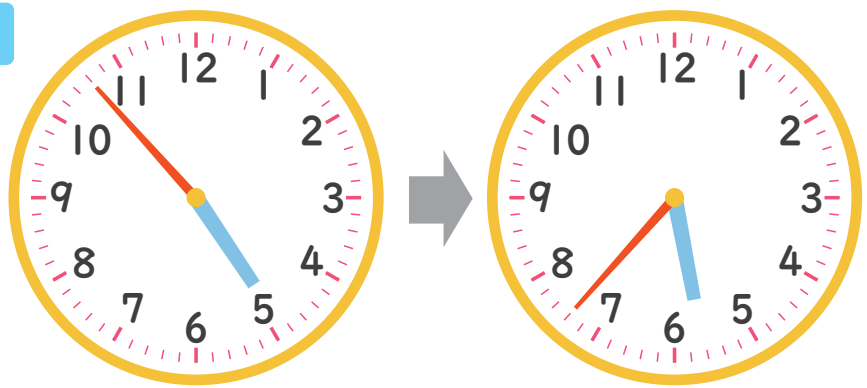

答え　44分

3

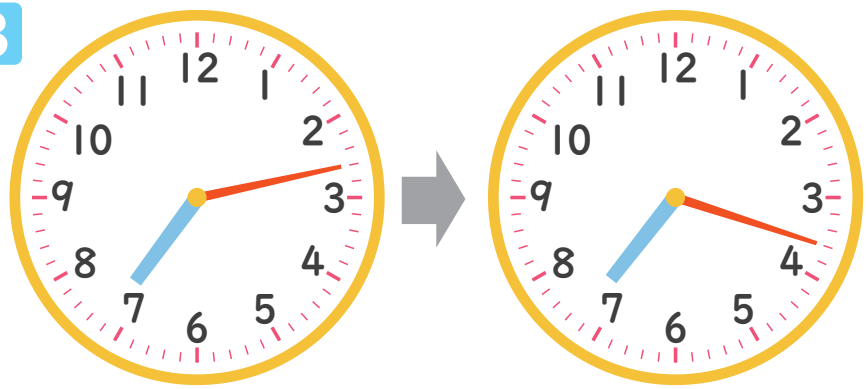

答え　5分

4

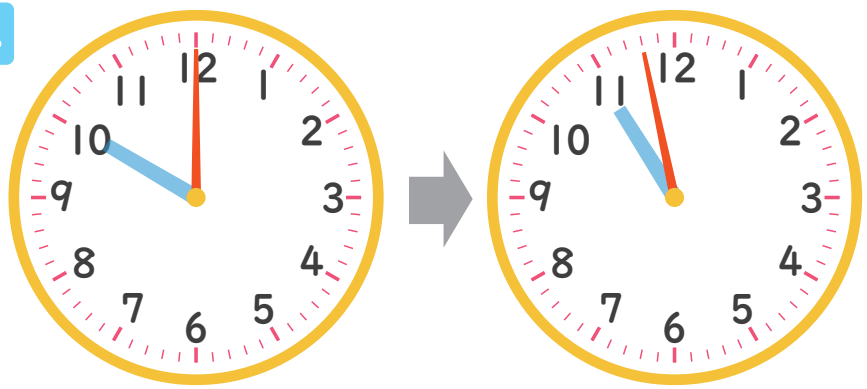

答え　58分

幼児・小学生・中学生向けの無料学習プリントサイト
学習プリント.com
全ての学習プリントがWebサイトから無料でダウンロードできます。　https://学習プリント.com

時こくと 時間
時計を 見て 答えましょう２（４）

年　　組　名前

つぎの 時間は 何分ですか。

1

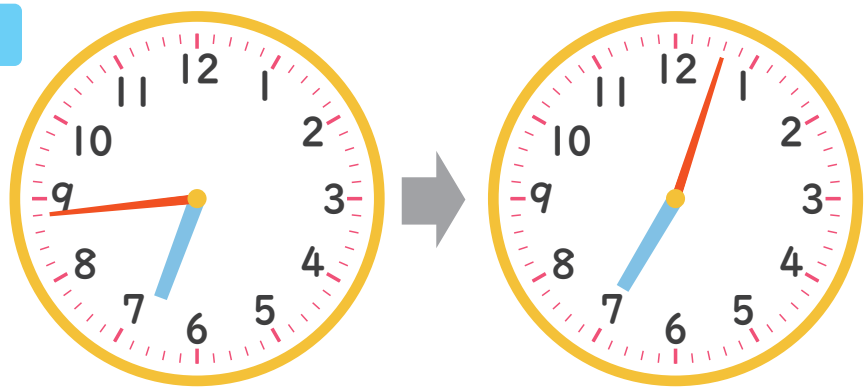

答え　19分

2

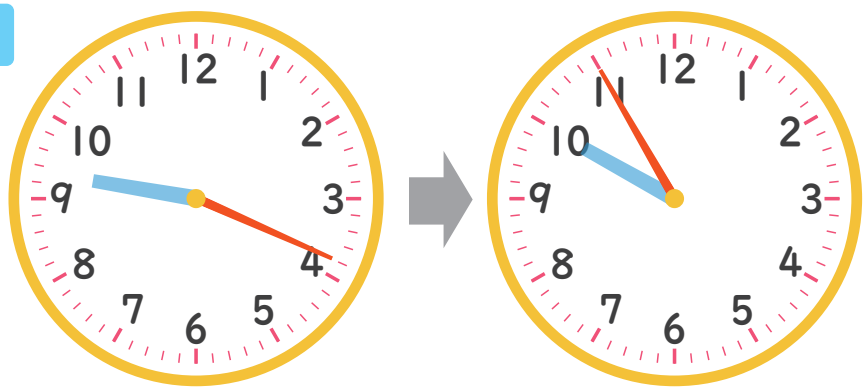

答え　36分

3

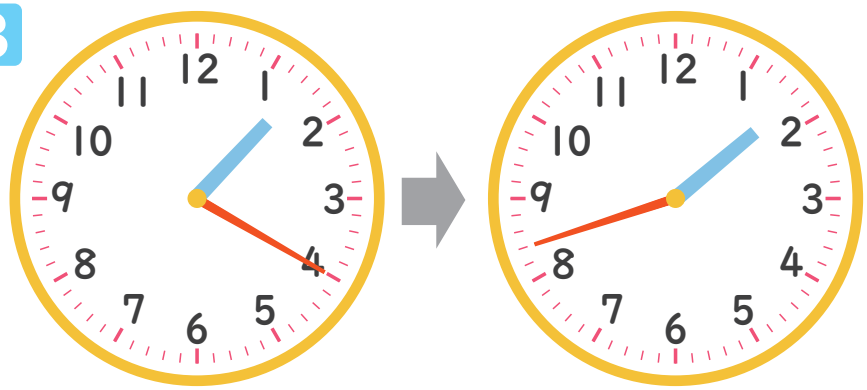

答え　22分

4

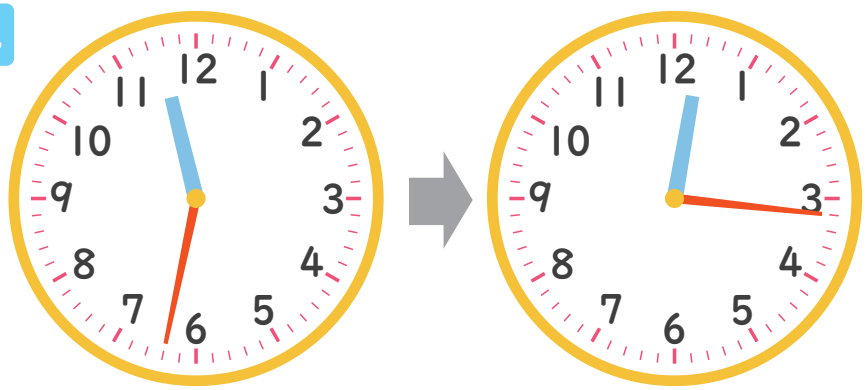

答え　44分

幼児・小学生・中学生向けの無料学習プリントサイト
学習プリント.com
全ての学習プリントがWebサイトから無料でダウンロードできます。　https://学習プリント.com

時こくと 時間
時計を 見て 答えましょう２（５）

年　　組　名前

つぎの 時間は 何分ですか。

1

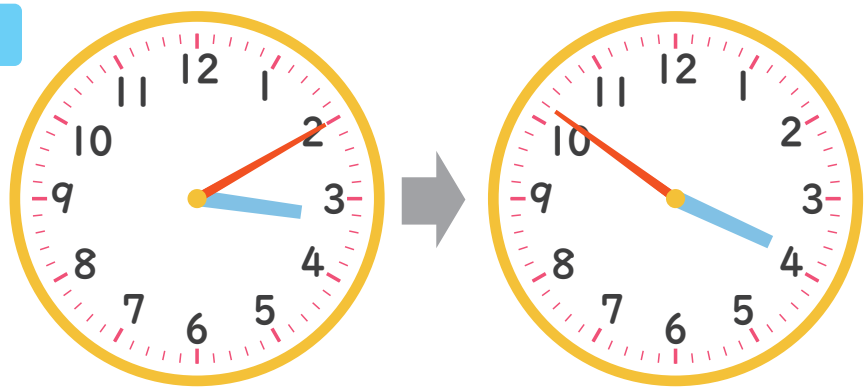

答え　41分

2

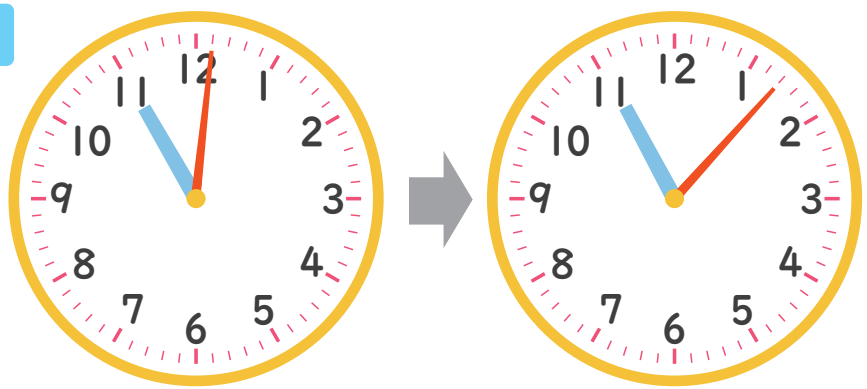

答え　6分

3

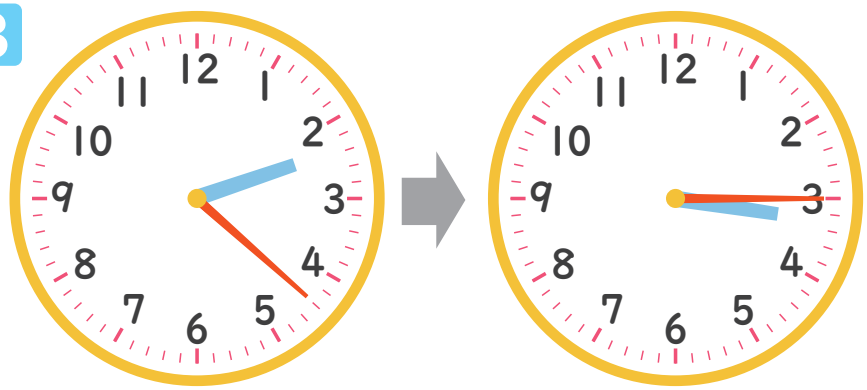

答え　53分

4

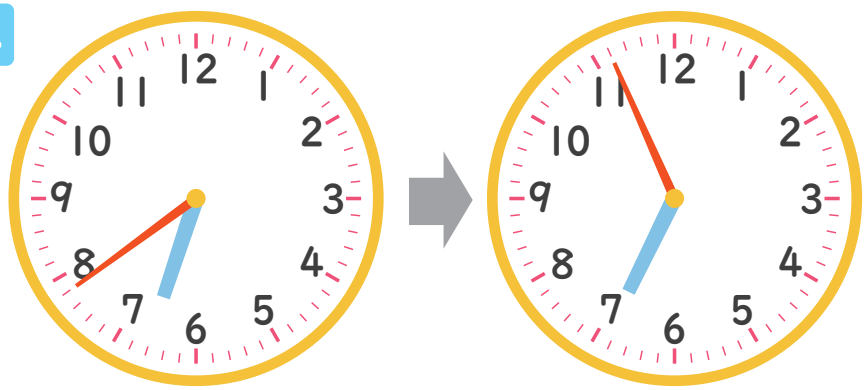

答え　17分

時こくと 時間
時計を 見て 答えましょう２（６）

年　　組　名前

つぎの 時間は 何分ですか。

1

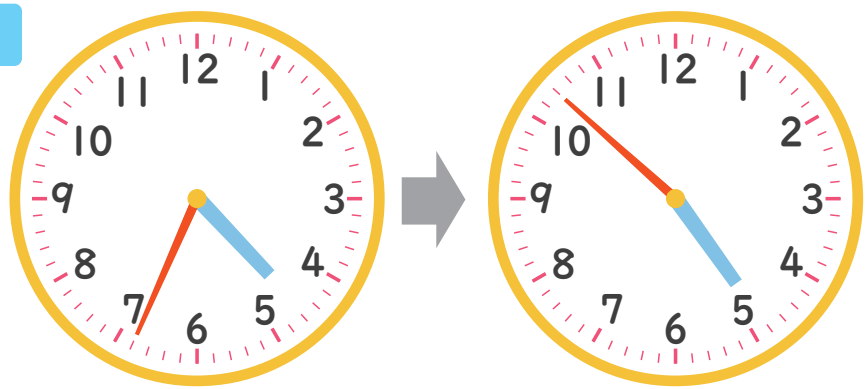

答え　18分

2

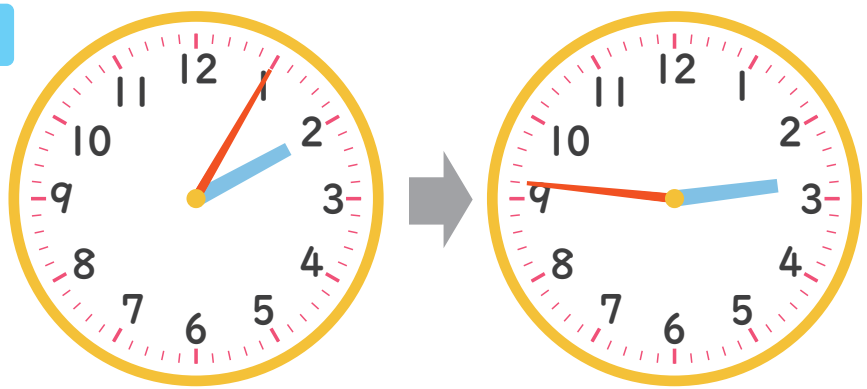

答え　41分

3

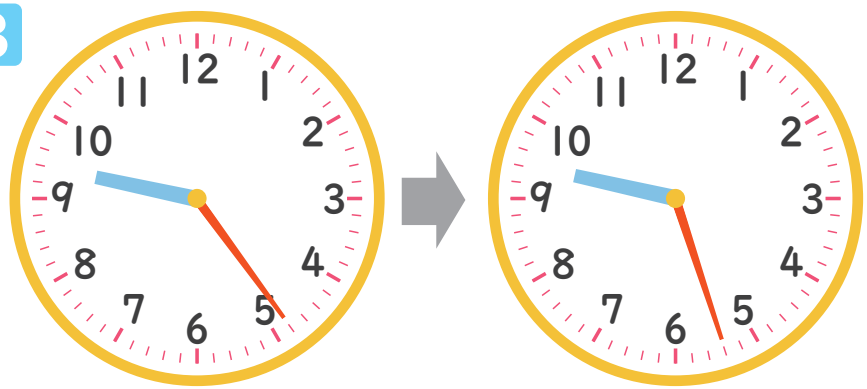

答え　3分

4

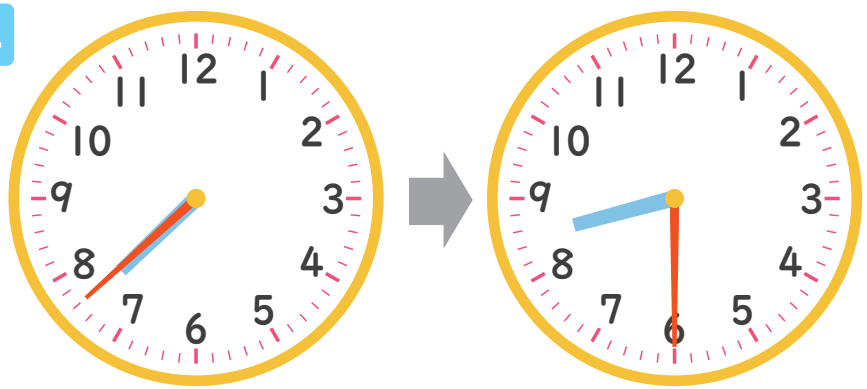

答え　52分

時こくと 時間
時計を 見て 答えましょう２（７）

年　　組　名前

つぎの 時間は 何分ですか。

1

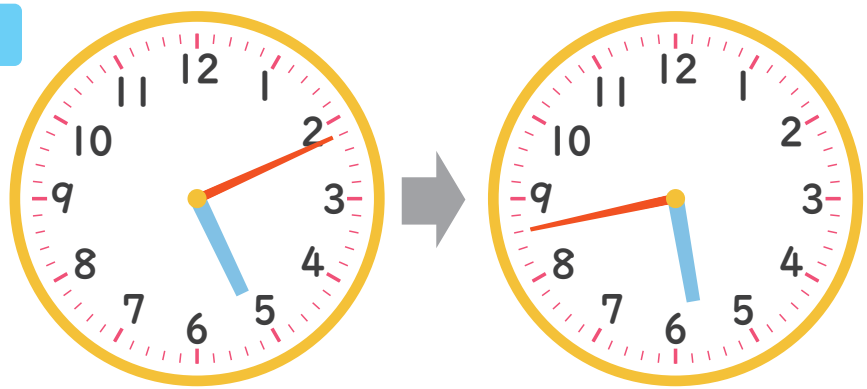

答え　32分

2

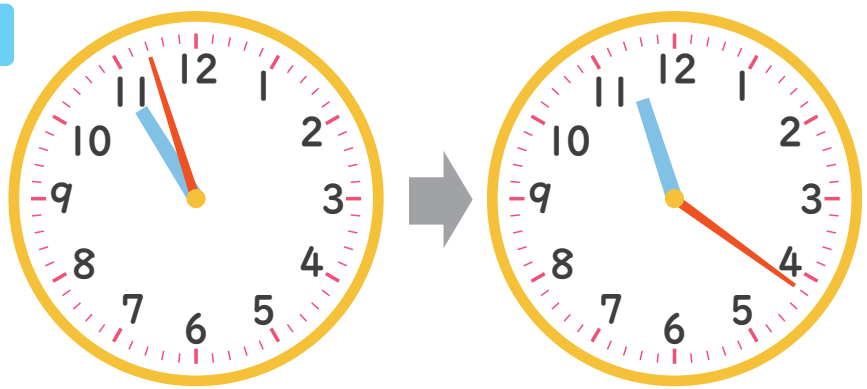

答え　24分

3

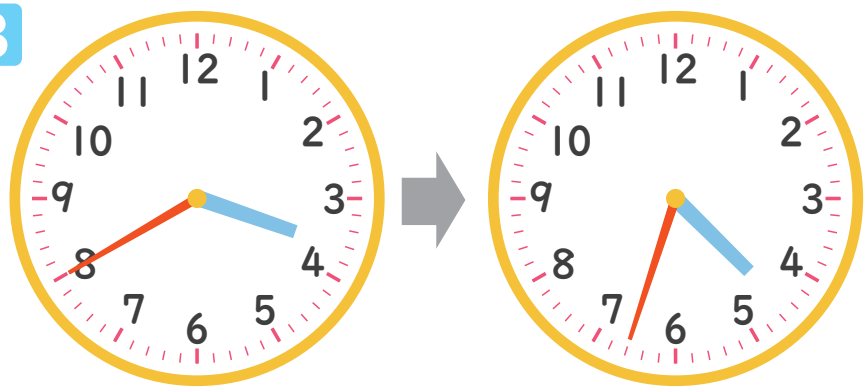

答え　53分

4

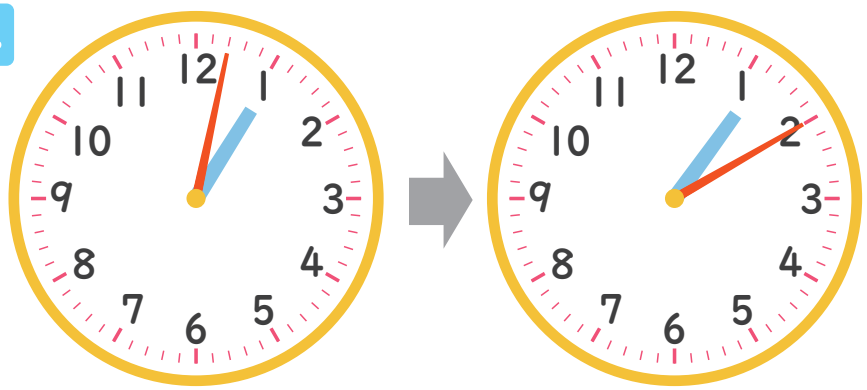

答え　8分

時こくと 時間
時計を 見て 答えましょう２（８）

年　　組　名前

つぎの 時間は 何分ですか。

1

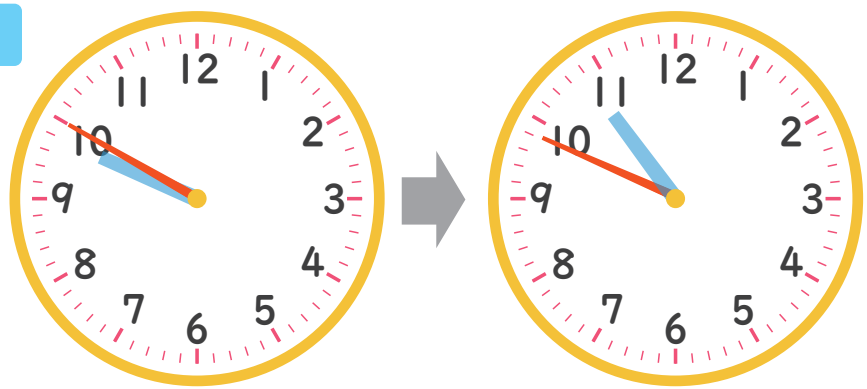

答え　59分

2

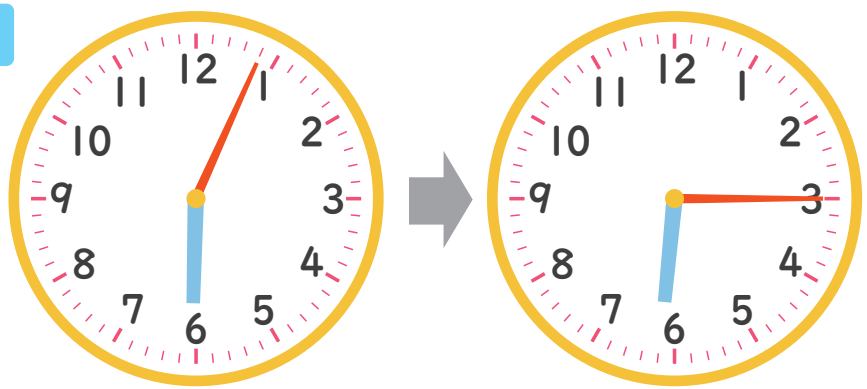

答え　11分

3

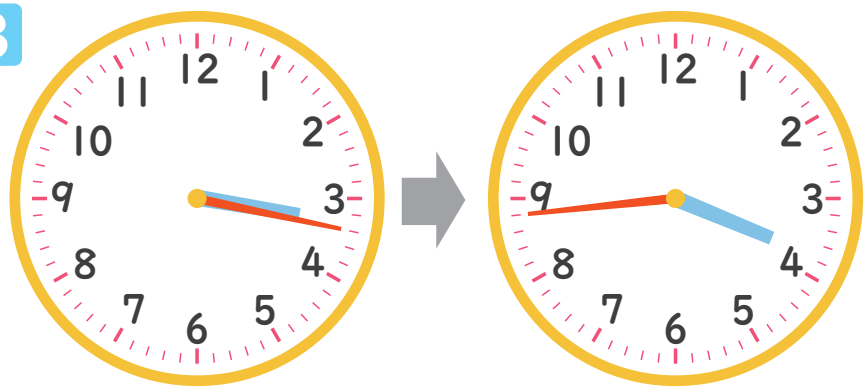

答え　27分

4

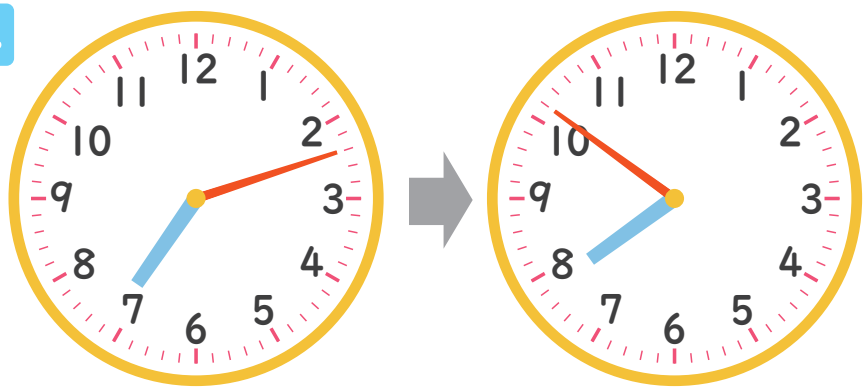

答え　39分