時こくと 時間
時計を 見て 答えましょう２（８）

年　　組　名前

つぎの 時間は 何分ですか。

1

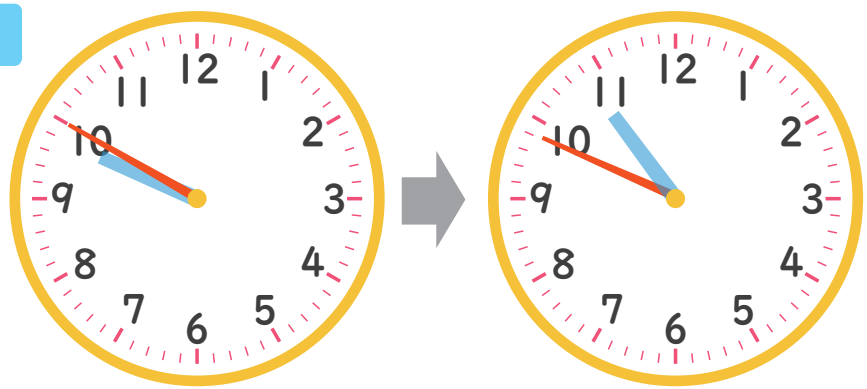

答え　59分

2

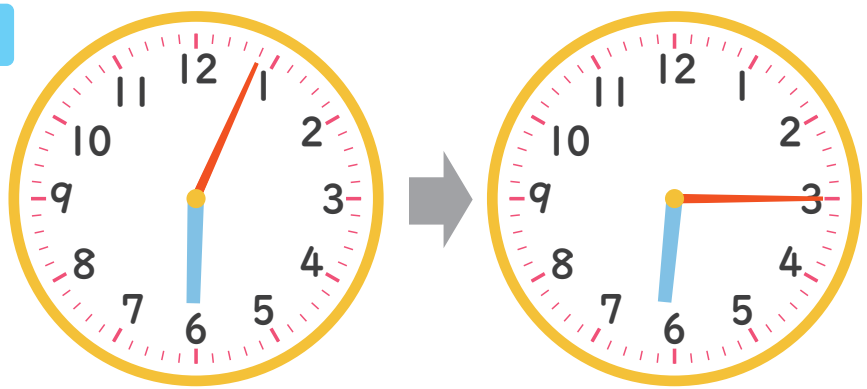

答え　11分

3

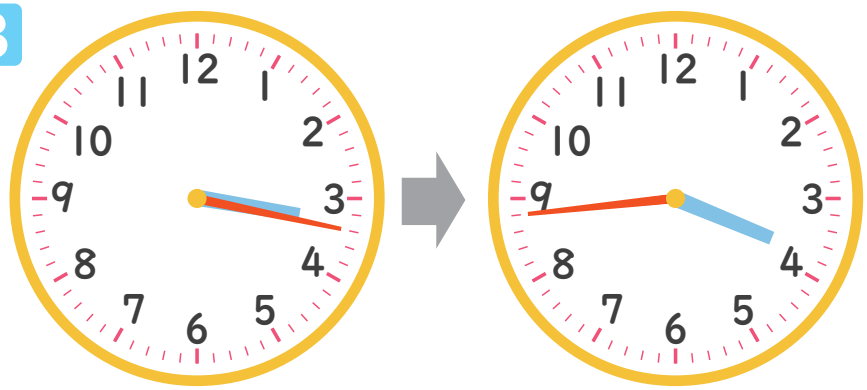

答え　27分

4

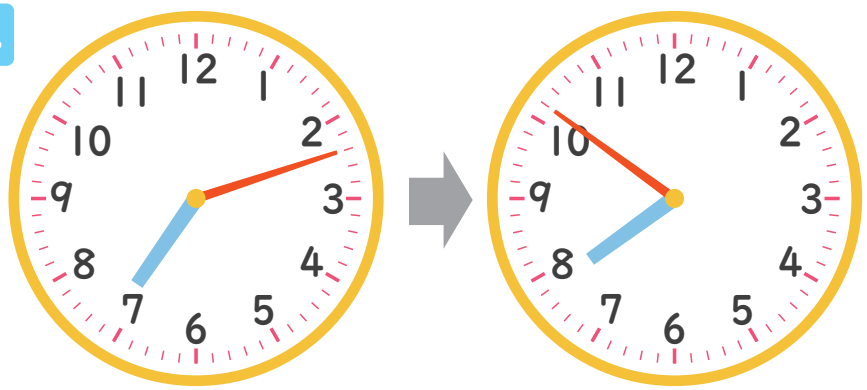

答え　39分