時こくと 時間
時計を 見て 答えましょう２（６）

年　　組　名前

つぎの 時間は 何分ですか。

1

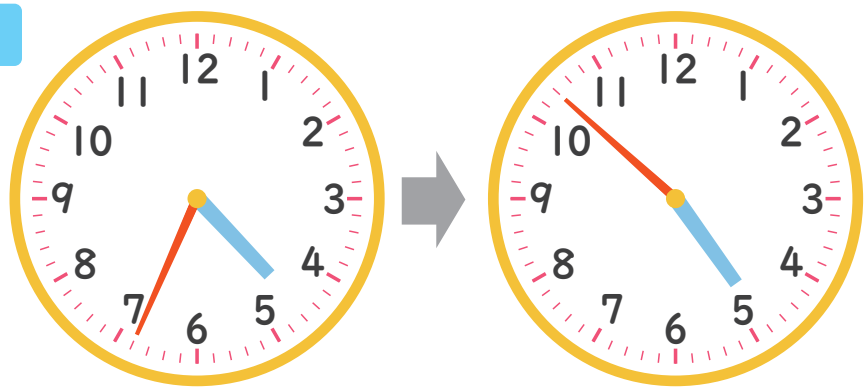

答え　18分

2

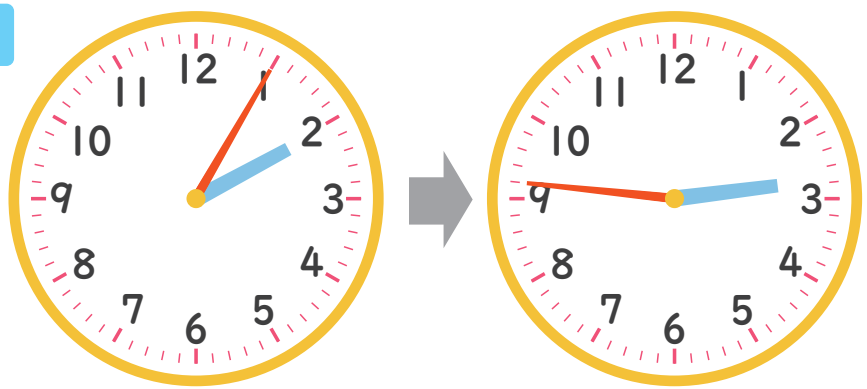

答え　41分

3

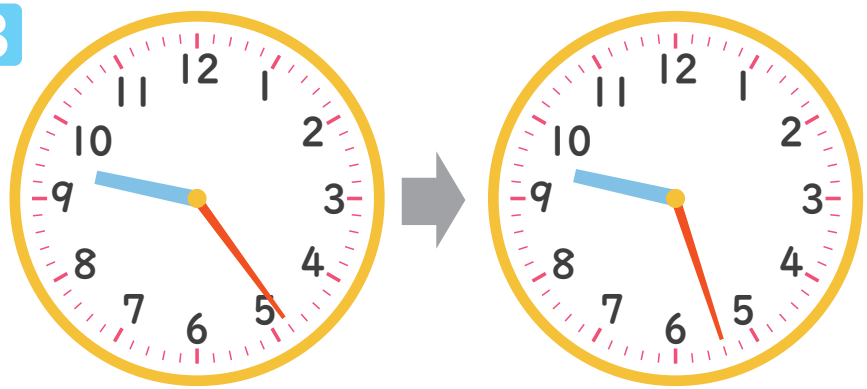

答え　3分

4

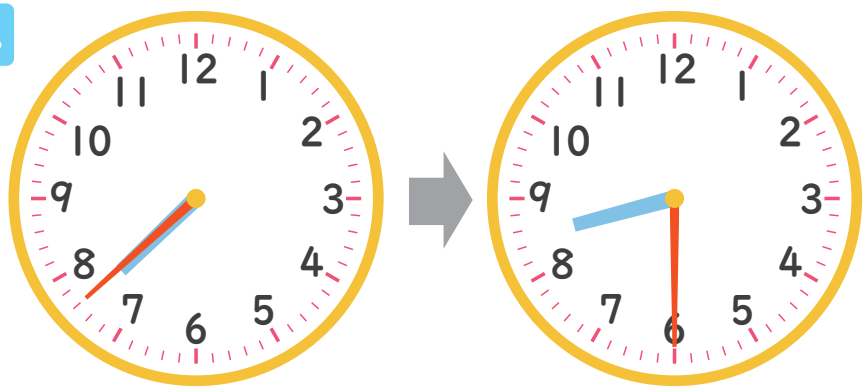

答え　52分