時こくと 時間
時計を 見て 答えましょう２（４）

年　　組　名前

つぎの 時間は 何分ですか。

1

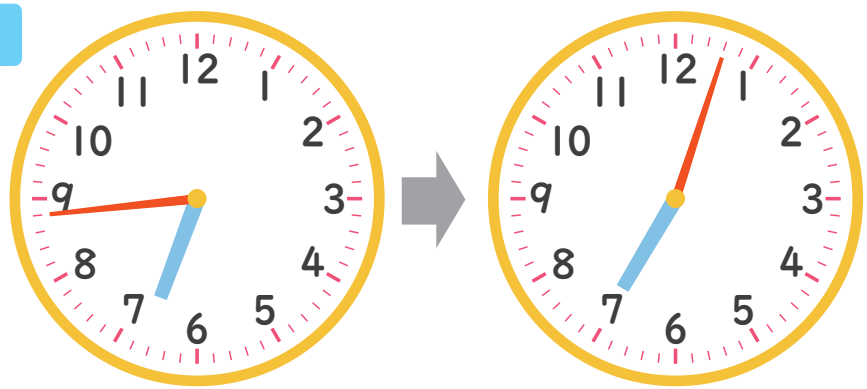

答え　19分

2

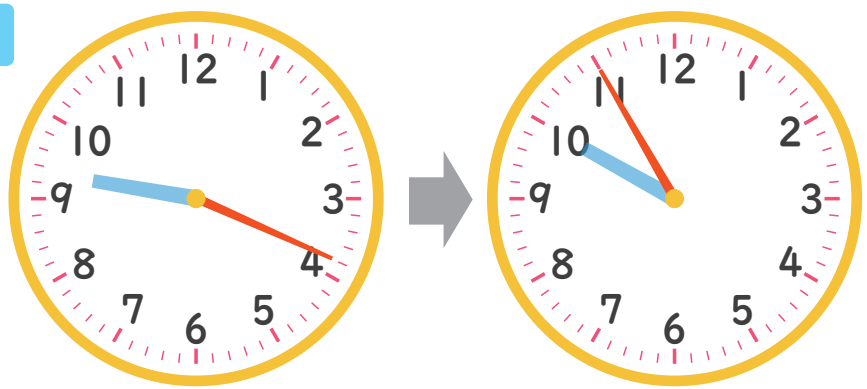

答え　36分

3

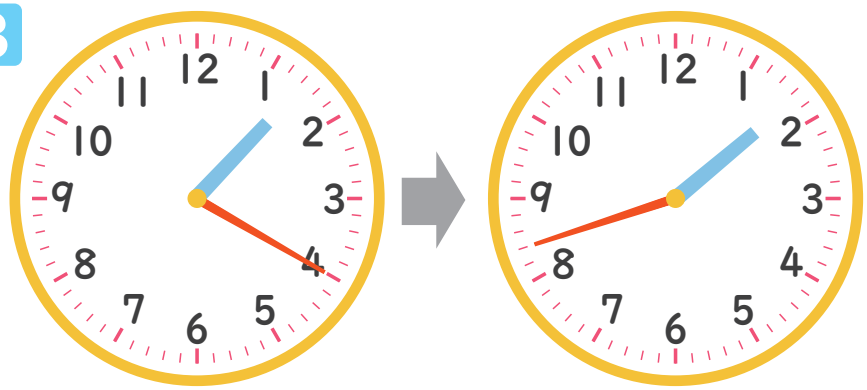

答え　22分

4

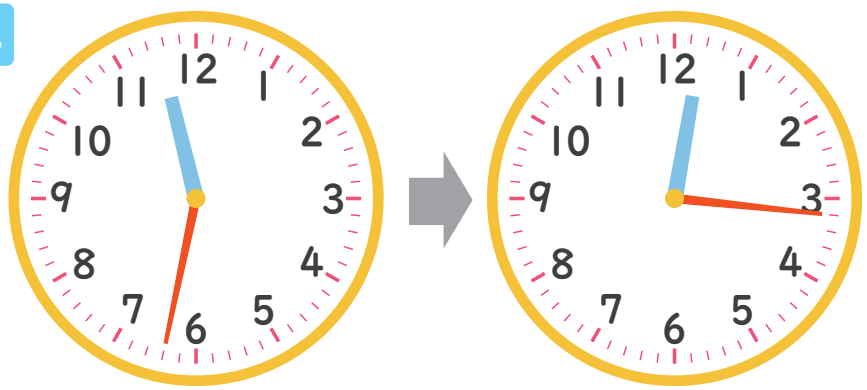

答え　44分

幼児・小学生・中学生向けの無料学習プリントサイト
学習プリント.com
全ての学習プリントがWebサイトから無料でダウンロードできます。　https://学習プリント.com