# 時こくと 時間
## 時計を 見て 答えましょう２（３）

年　　組　名前

つぎの 時間は 何分ですか。

**1**

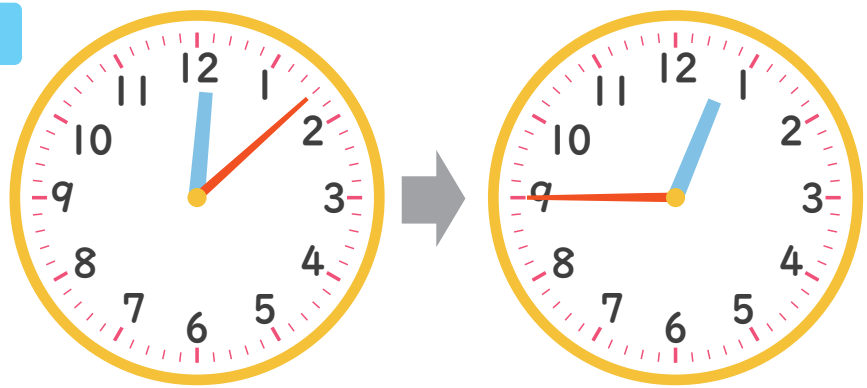

答え　37分

**2**

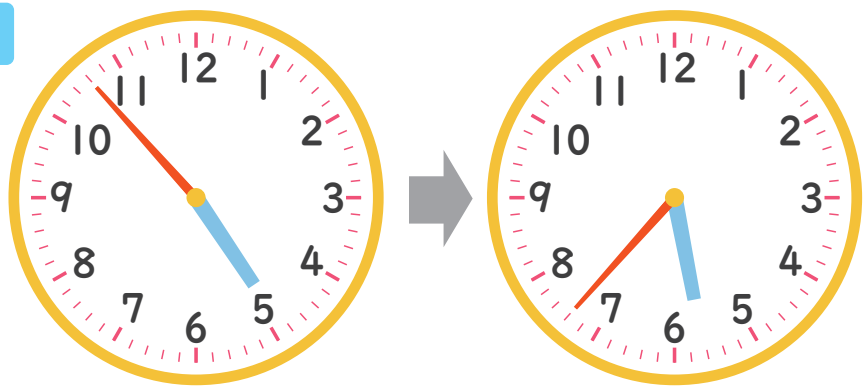

答え　44分

**3**

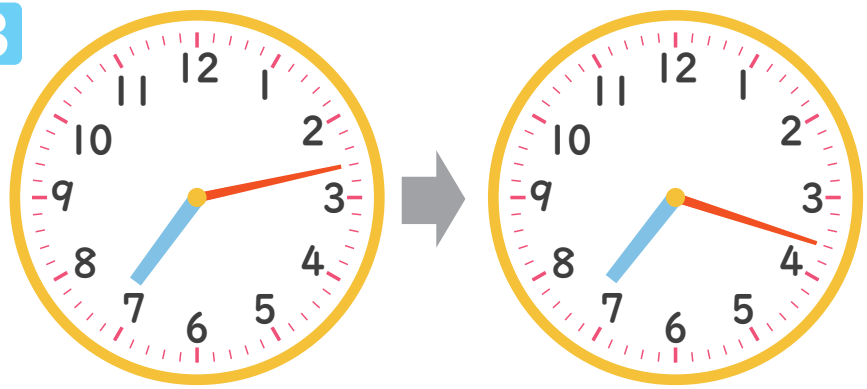

答え　5分

**4**

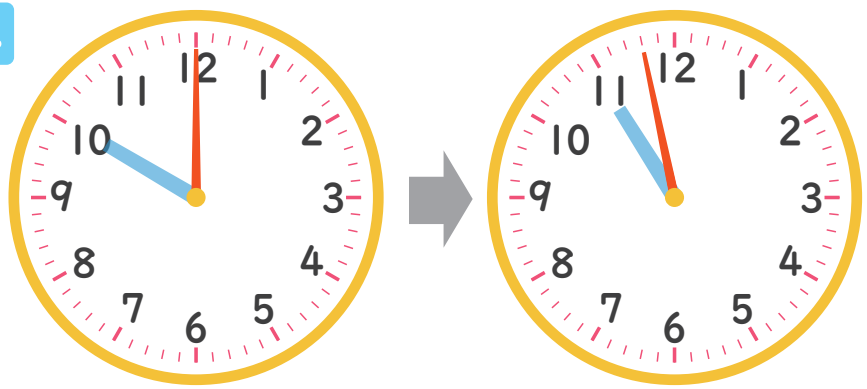

答え　58分

幼児・小学生・中学生向けの無料学習プリントサイト
学習プリント.com
全ての学習プリントがWebサイトから無料でダウンロードできます。　https://学習プリント.com