時こくと 時間
時計を 見て 答えましょう２（１）

年　　組　名前

つぎの 時間は 何分ですか。

1

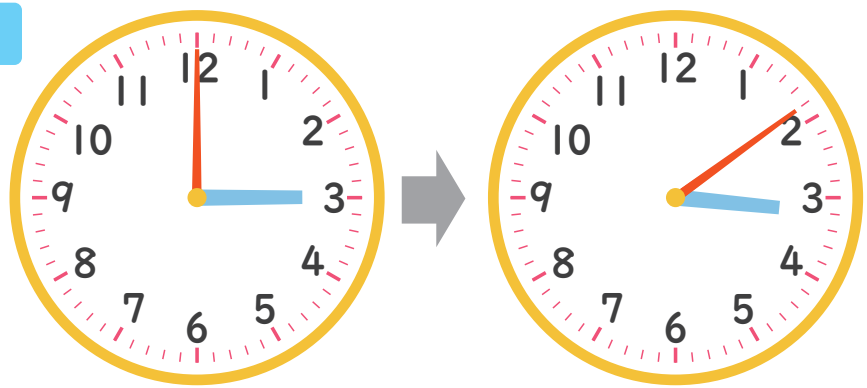

答え　9分

2

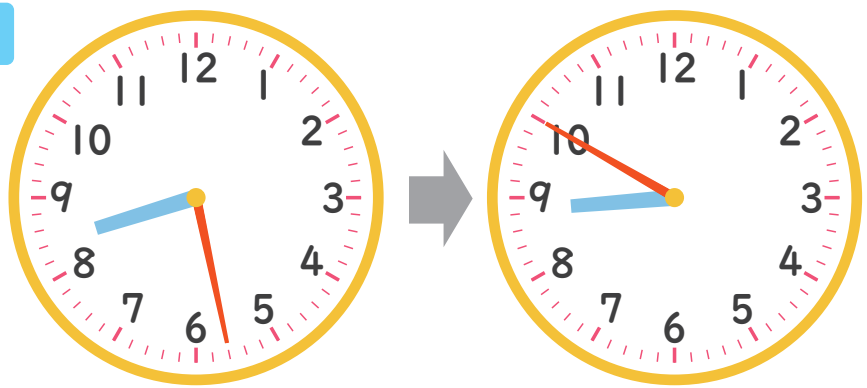

答え　22分

3

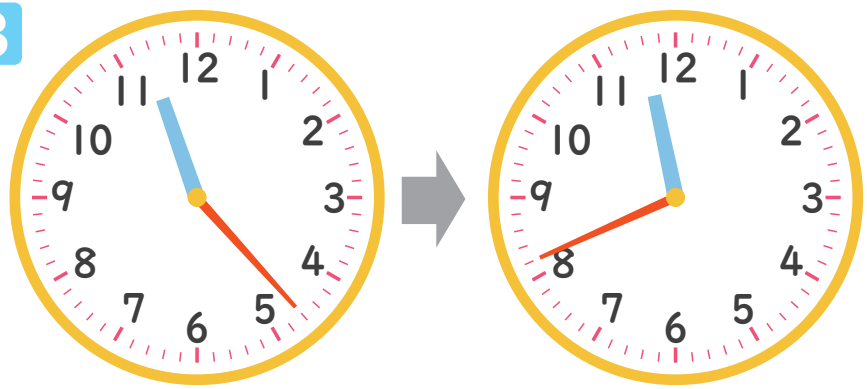

答え　18分

4

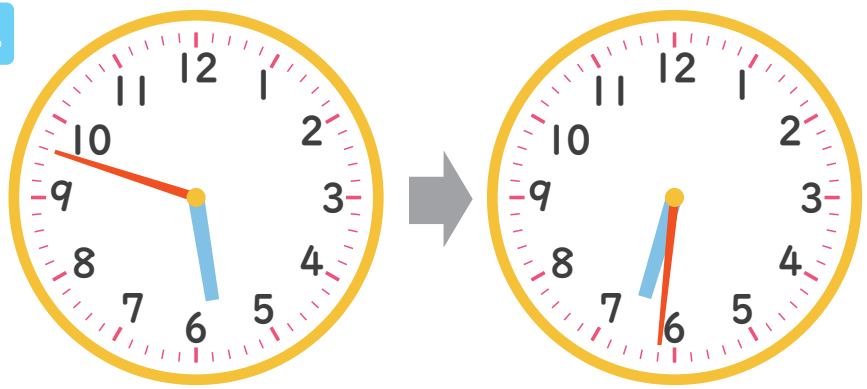

答え　43分