



じ かん 時こくと 時間

と けい み こた 時計を見て 答えましょう 2 (1)


ねん 年

くみ 組

なまえ 名前


つぎの じ かん 時間は何分ですか。

1




こた 答え

2




こた 答え

3



こた 答え

4



こた 答え