時こくと 時間
時計を 見て 答えましょう１（１）

年　　組　名前

つぎの 時間は 何分ですか。

1

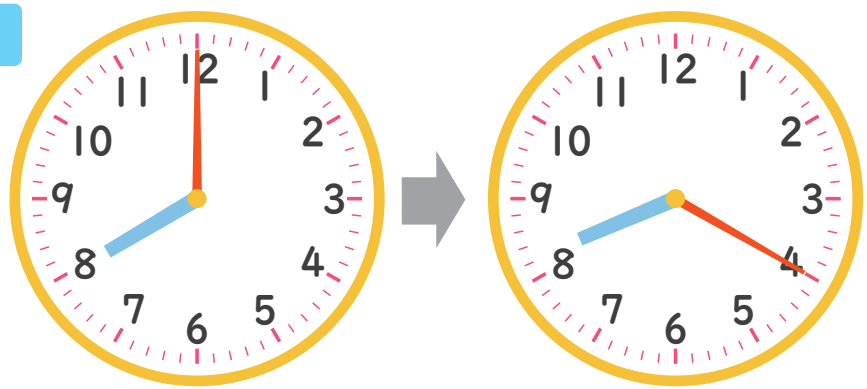

答え

2

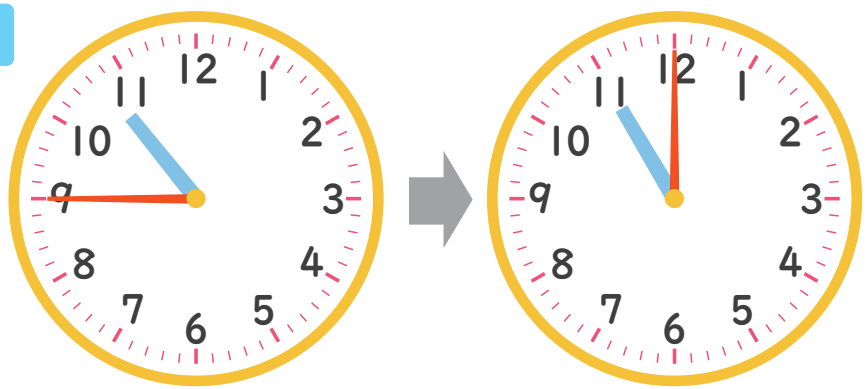

答え

3

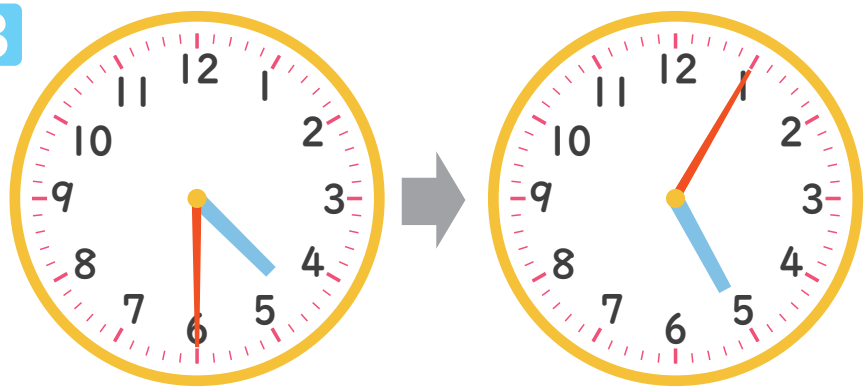

答え

4

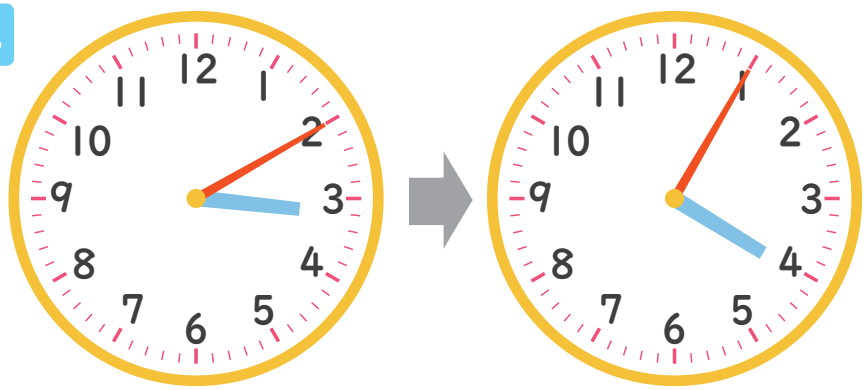

答え

時こくと 時間
時計を 見て 答えましょう１（２）

年　　組　名前

つぎの 時間は 何分ですか。

1

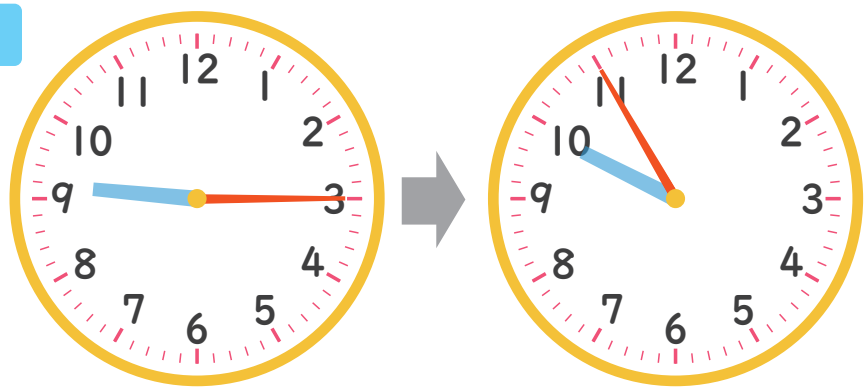

答え

2

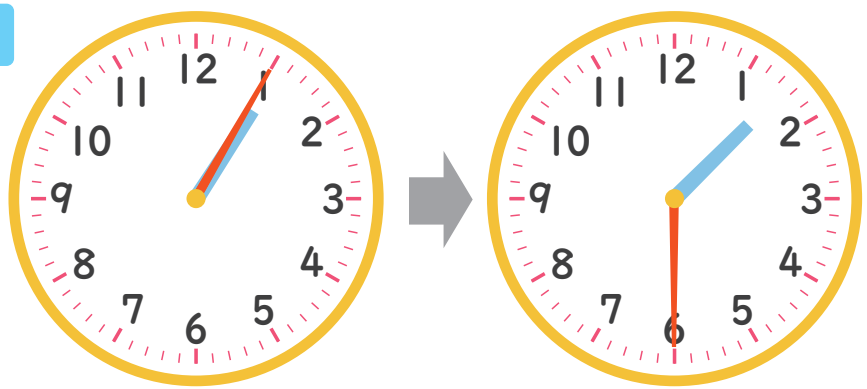

答え

3

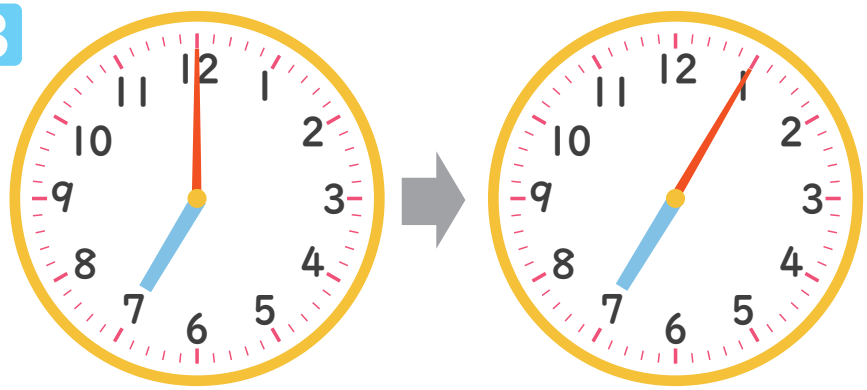

答え

4

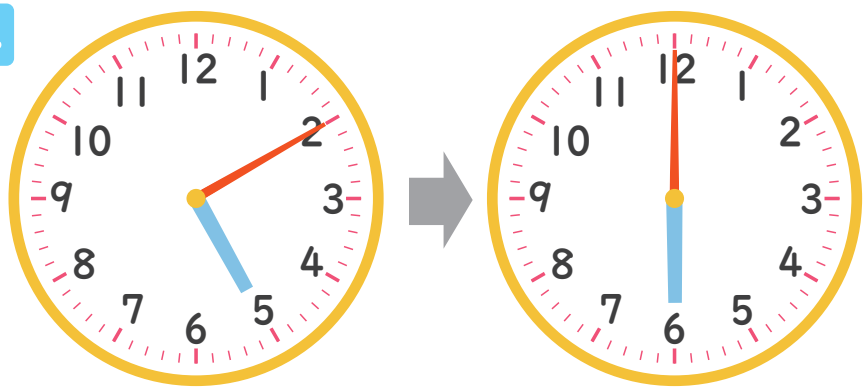

答え

時こくと 時間
時計を 見て 答えましょう１（３）

年　　組　名前

つぎの 時間は 何分ですか。

1

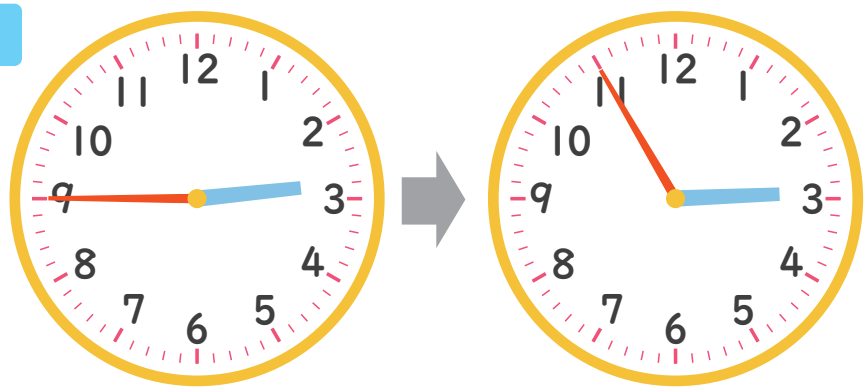

答え

2

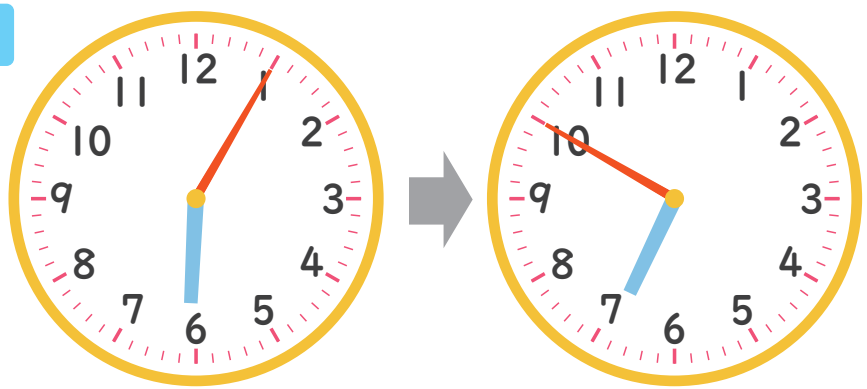

答え

3

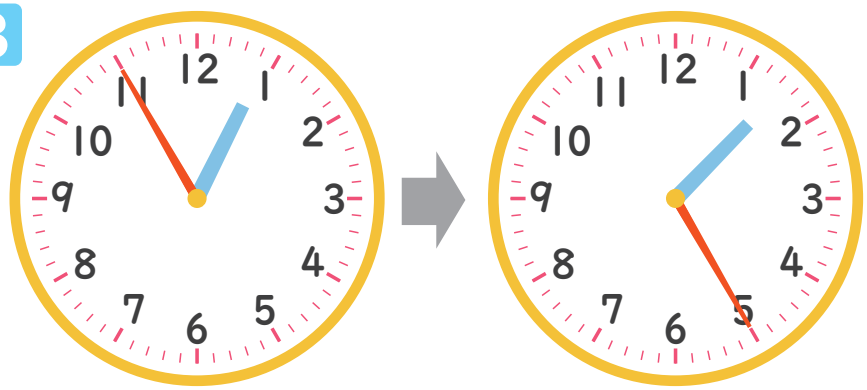

答え

4

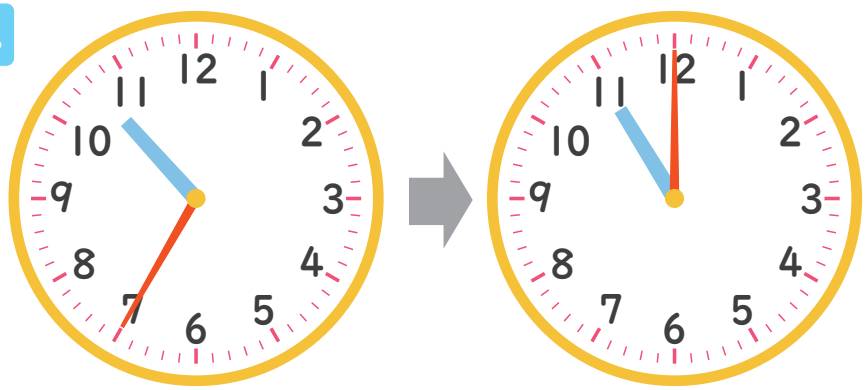

答え

時こくと 時間
時計を 見て 答えましょう１（４）

年　　組　名前

つぎの 時間は 何分ですか。

1

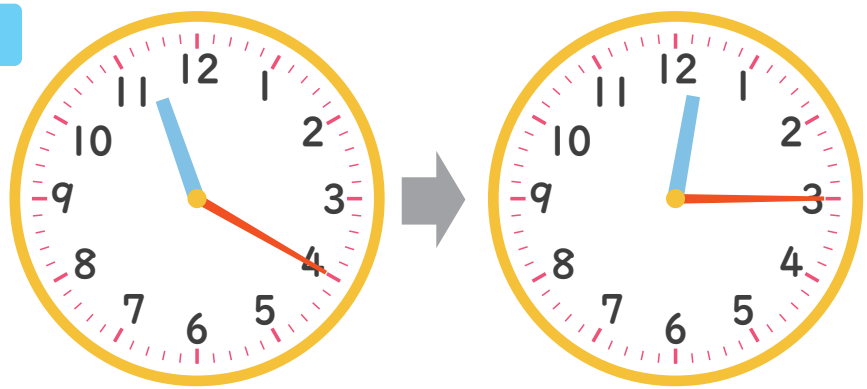

答え

2

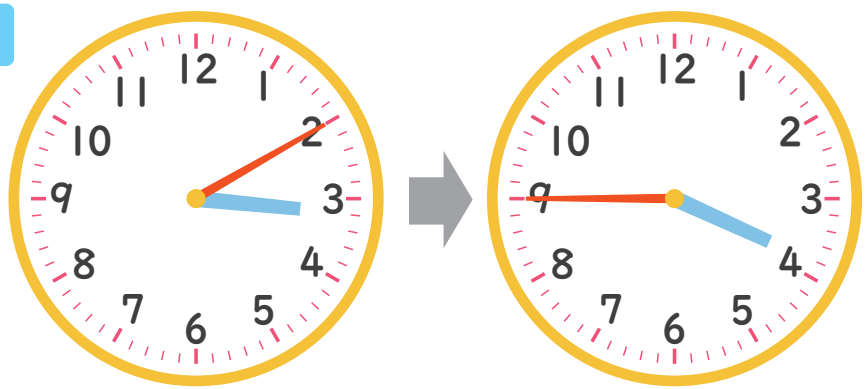

答え

3

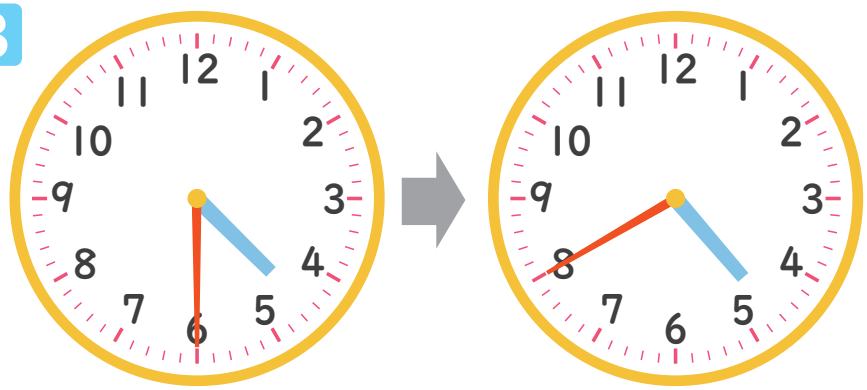

答え

4

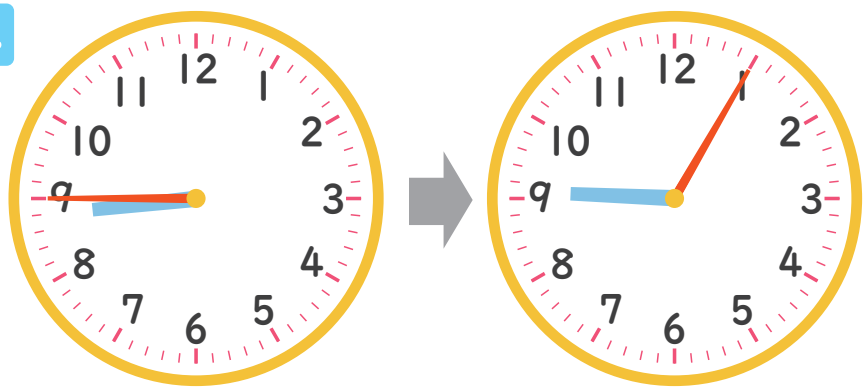

答え

時こくと 時間
時計を 見て 答えましょう１（５）

年　　組　名前

つぎの 時間は 何分ですか。

1

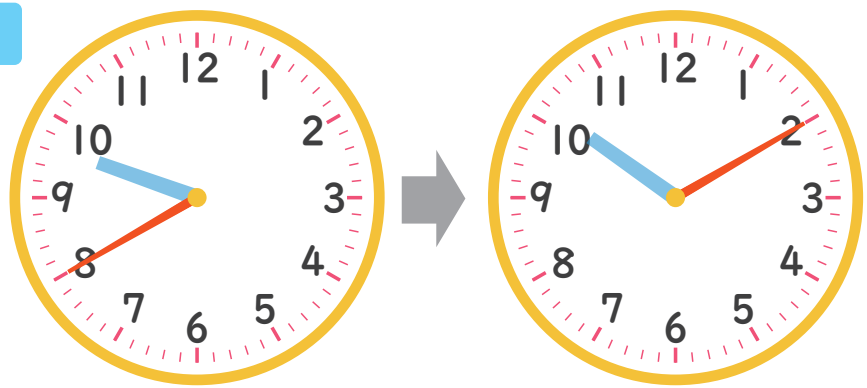

答え

2

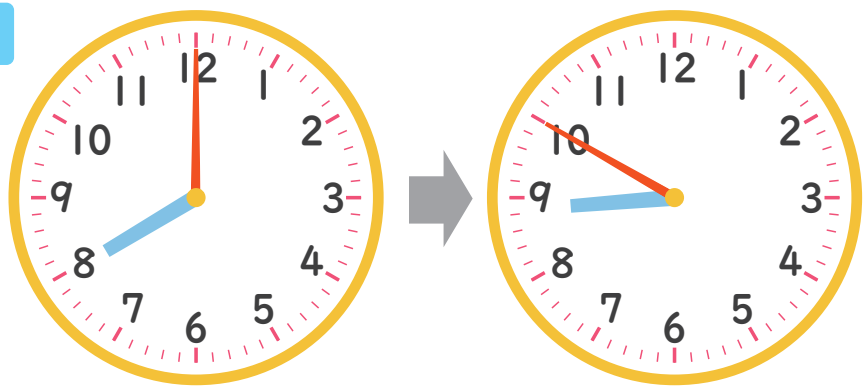

答え

3

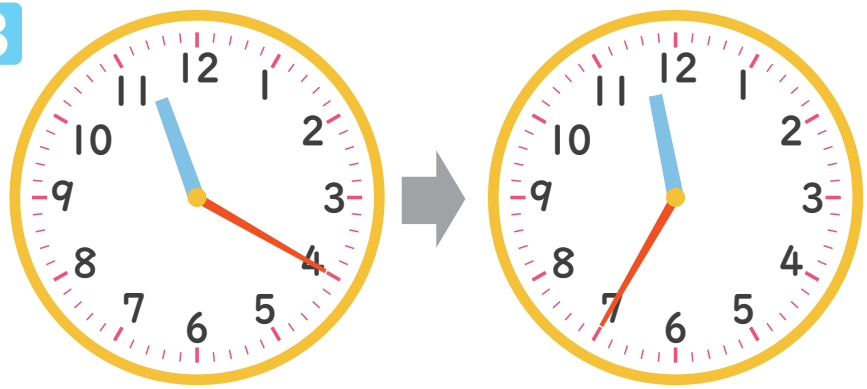

答え

4

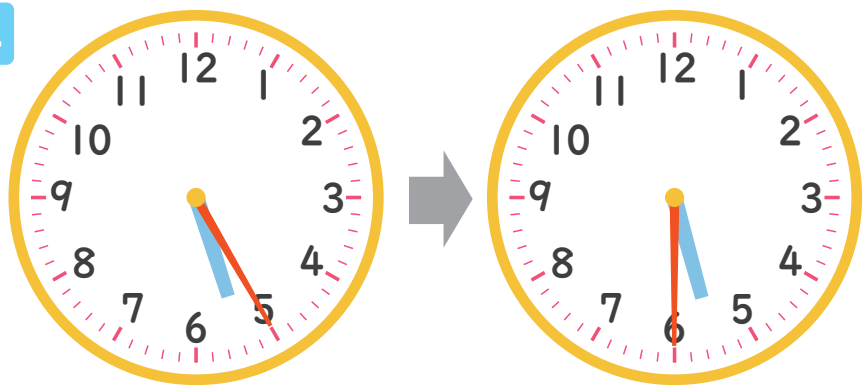

答え

時こくと 時間
時計を 見て 答えましょう１（６）

年　　組　名前

つぎの 時間は 何分ですか。

1

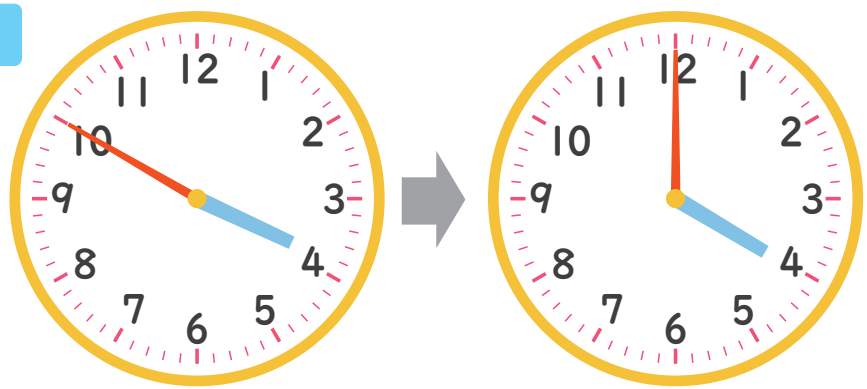

答え

2

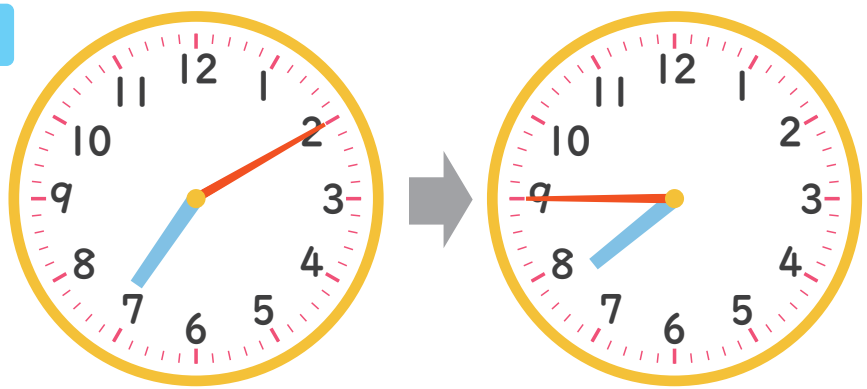

答え

3

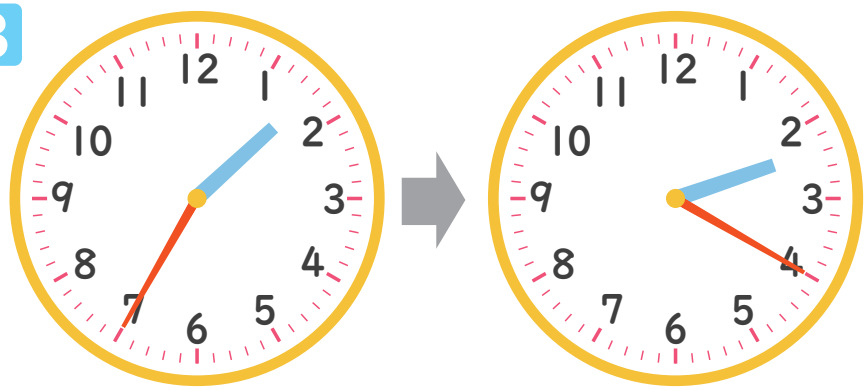

答え

4

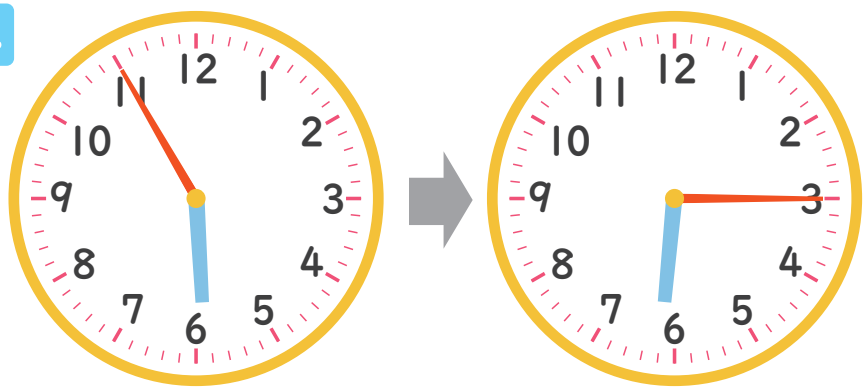

答え

時こくと 時間
時計を 見て 答えましょう１（７）

年　　組　名前

つぎの 時間は 何分ですか。

1

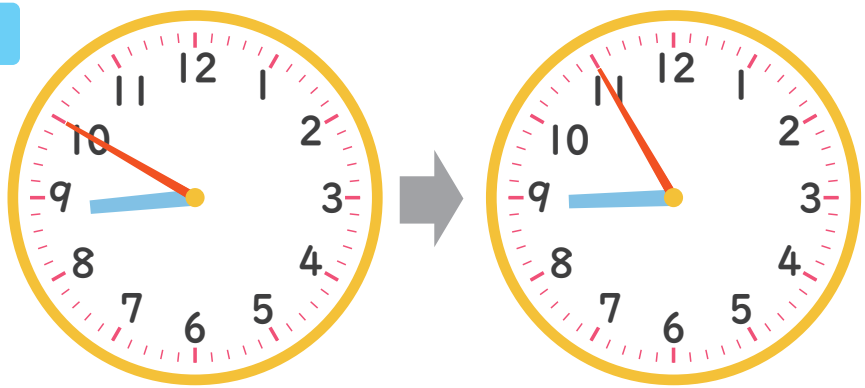

答え

2

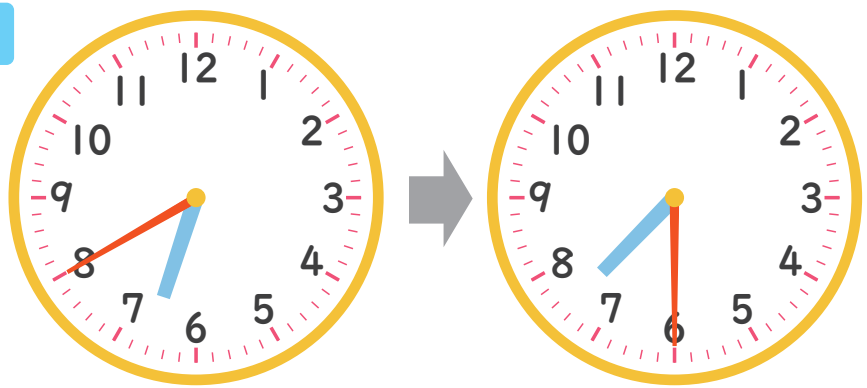

答え

3

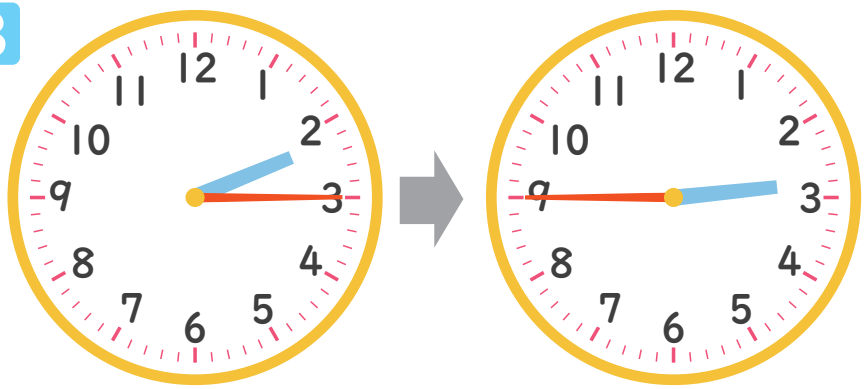

答え

4

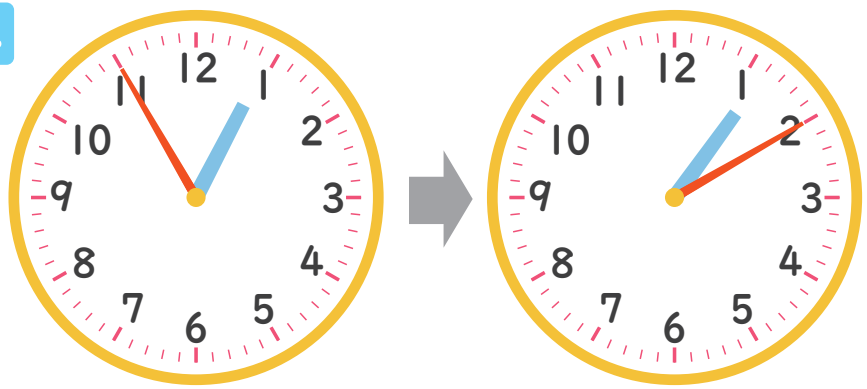

答え

時こくと 時間
時計を 見て 答えましょう１（８）

年　　組　名前

つぎの 時間は 何分ですか。

1

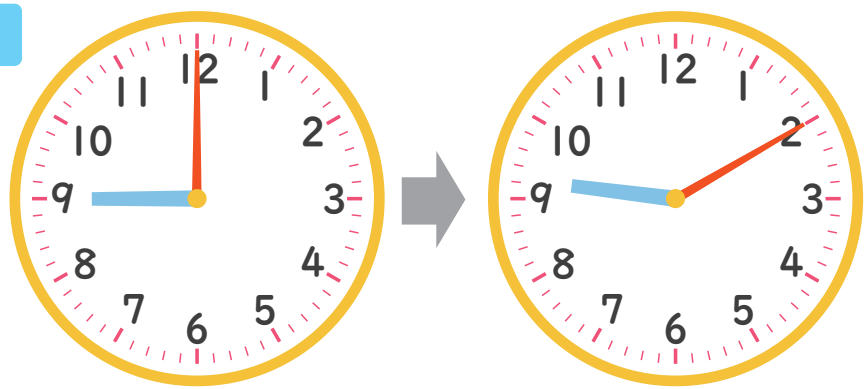

答え

2

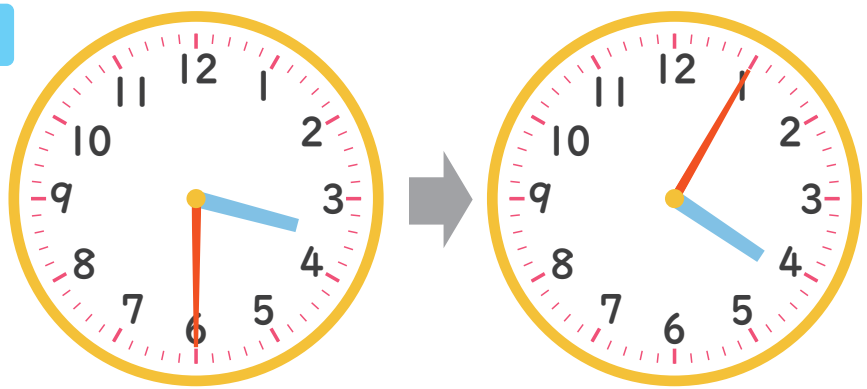

答え

3

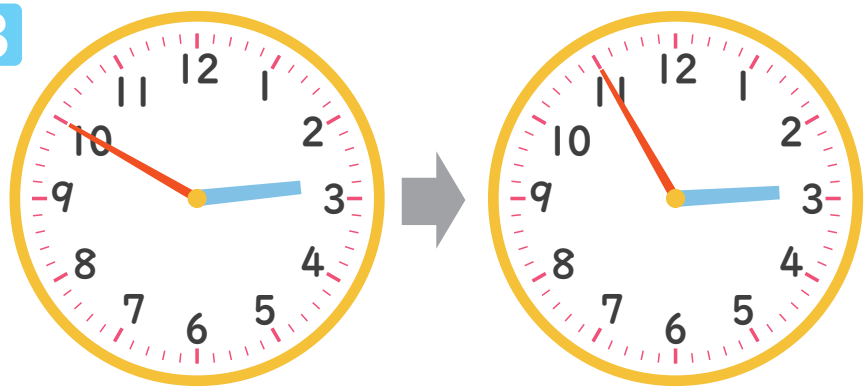

答え

4

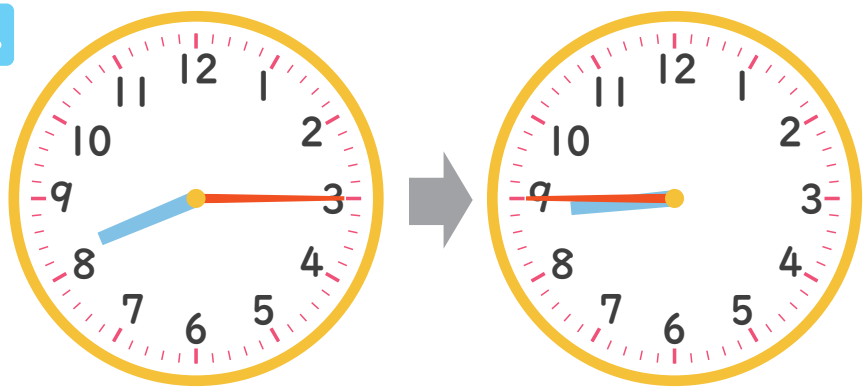

答え

時こくと 時間
時計を 見て 答えましょう１（１）

年　　組　名前

つぎの 時間は 何分ですか。

1

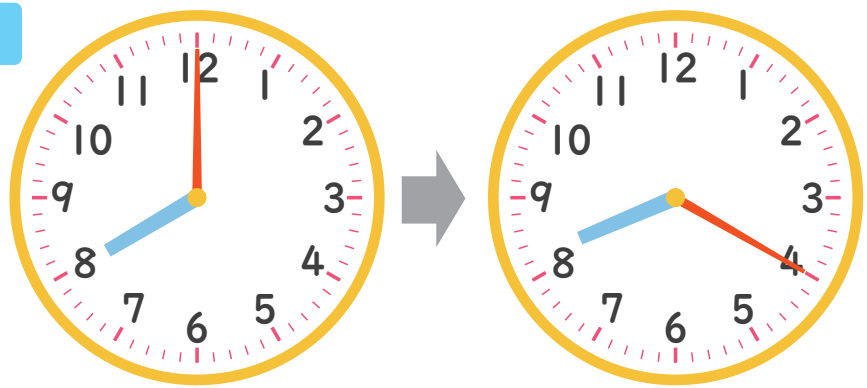

答え　20分

2

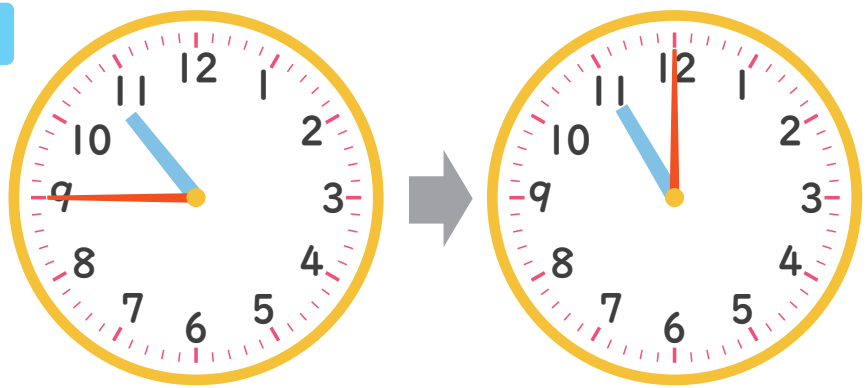

答え　15分

3

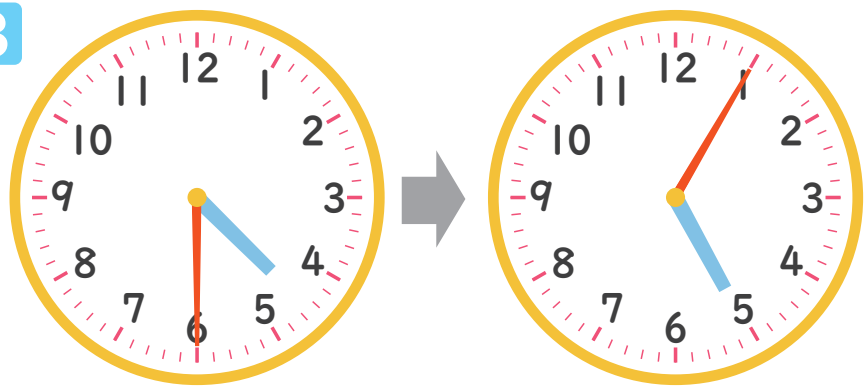

答え　35分

4

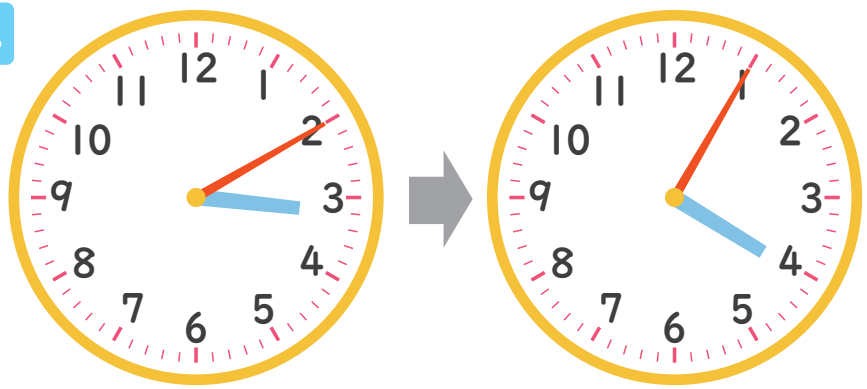

答え　55分

幼児・小学生・中学生向けの無料学習プリントサイト
学習プリント.com
全ての学習プリントがWebサイトから無料でダウンロードできます。　https://学習プリント.com

時こくと 時間
時計を 見て 答えましょう１（２）

年　　組　名前

つぎの 時間は 何分ですか。

１

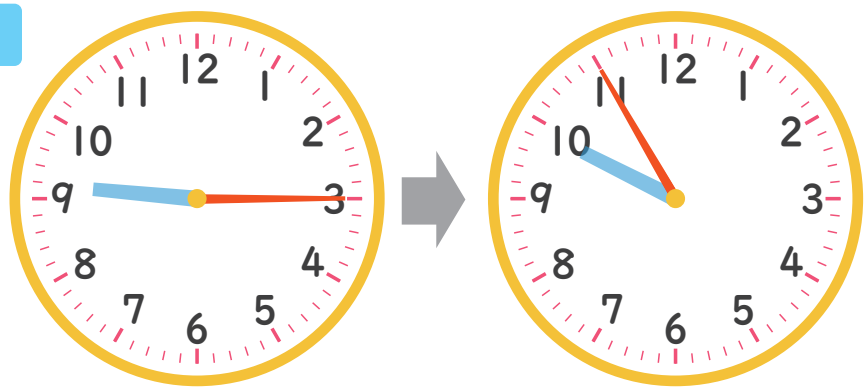

答え　40分

２

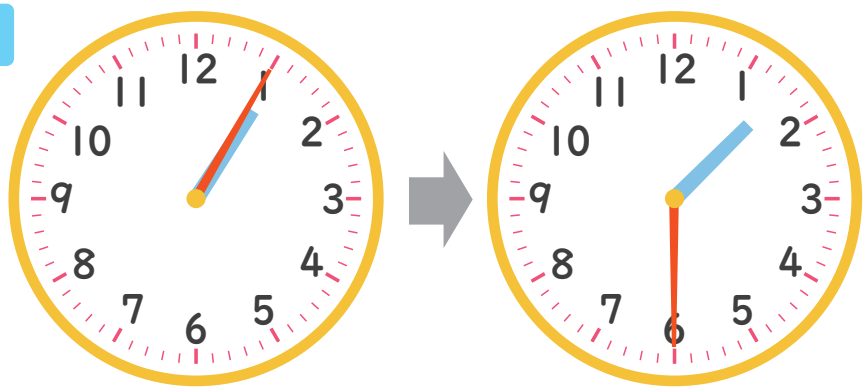

答え　25分

３

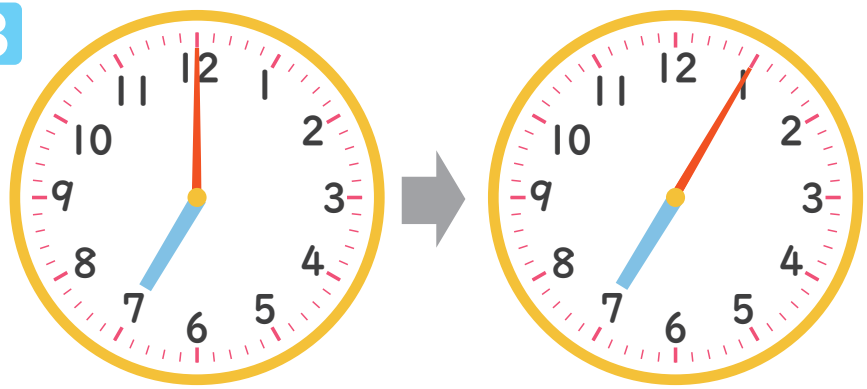

答え　5分

４

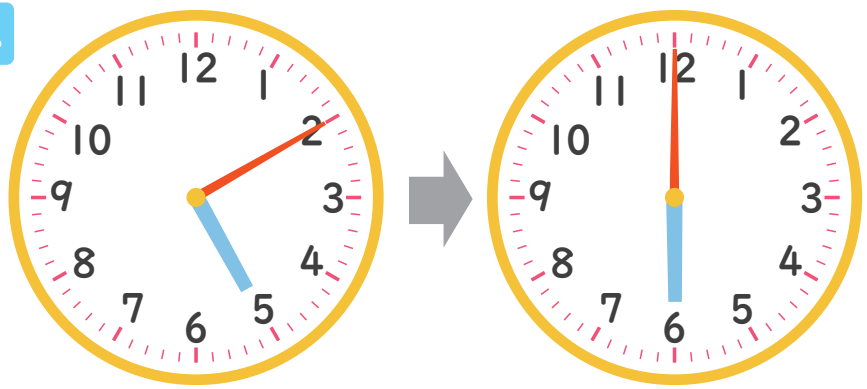

答え　50分

時こくと 時間
時計を 見て 答えましょう１（３）

年　　組　名前

つぎの 時間は 何分ですか。

１

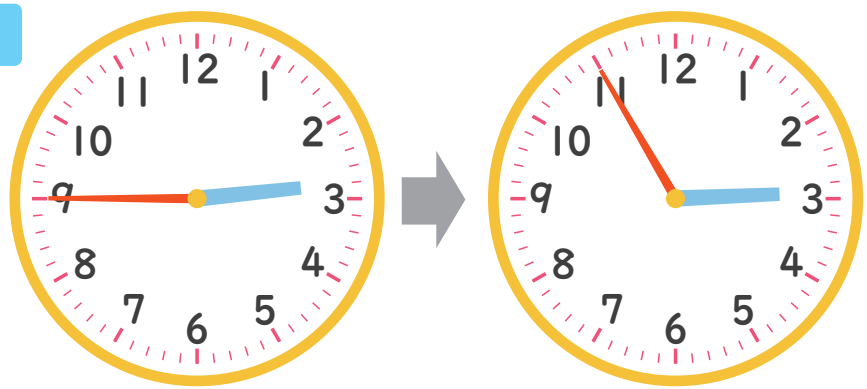

答え　10分

２

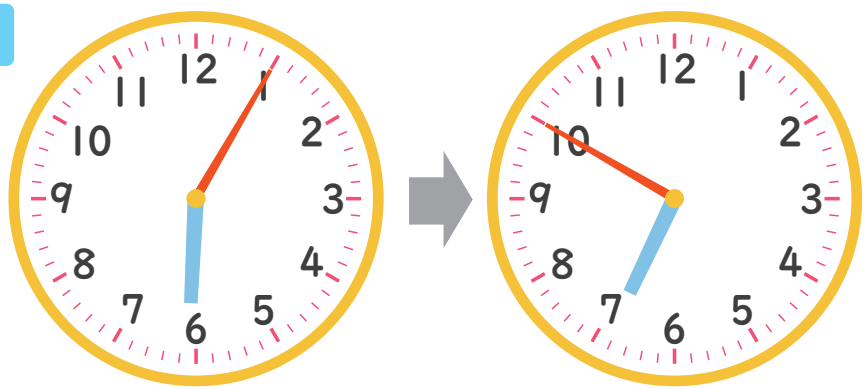

答え　45分

３

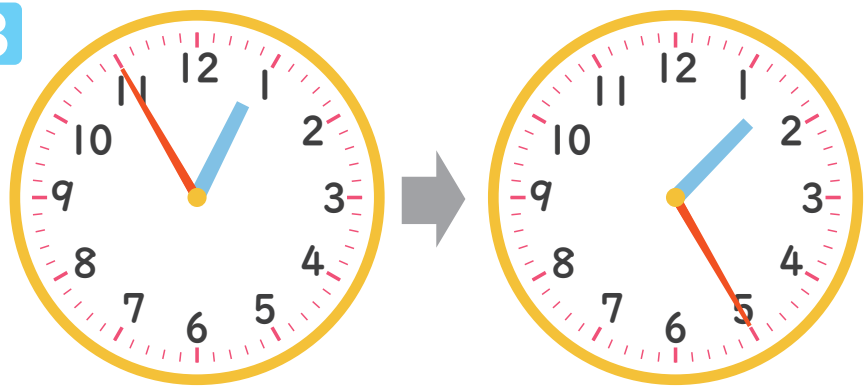

答え　30分

４

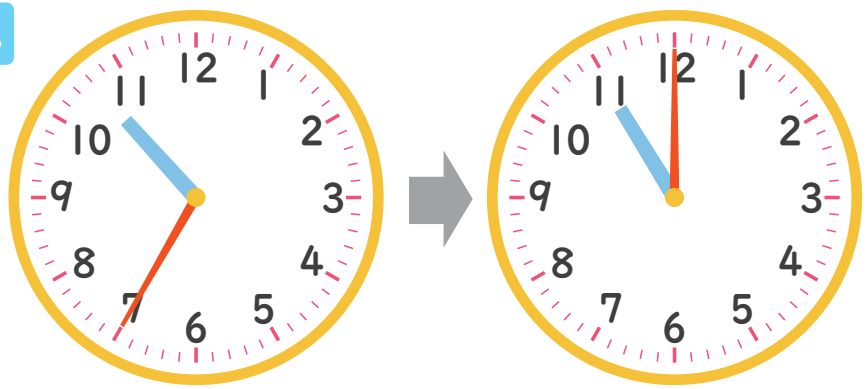

答え　25分

時こくと 時間
時計を 見て 答えましょう１（４）

年　　組　名前

つぎの 時間は 何分ですか。

1

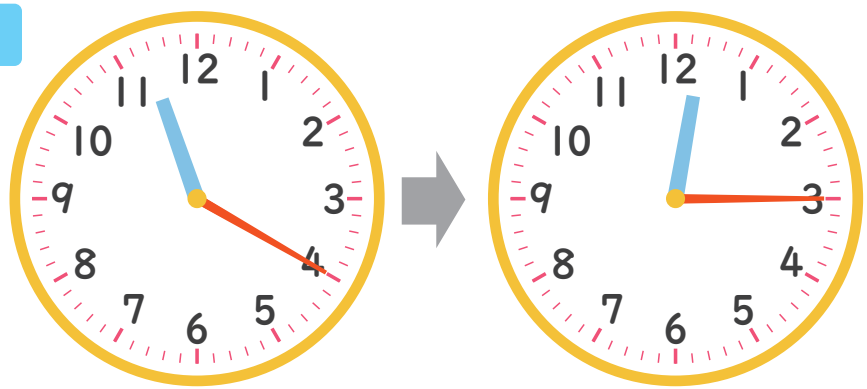

答え　55分

2

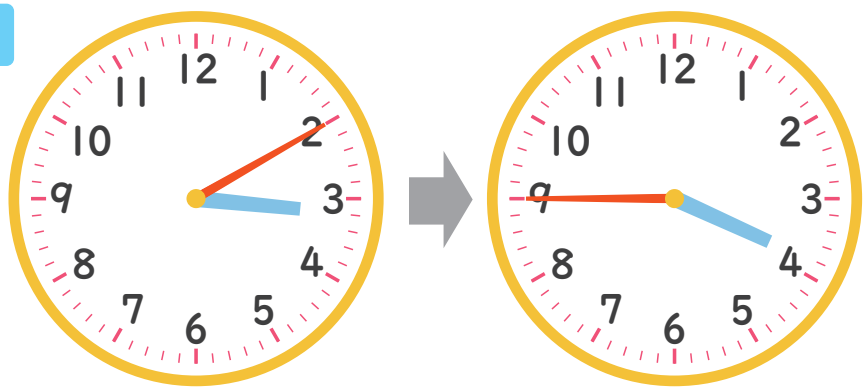

答え　35分

3

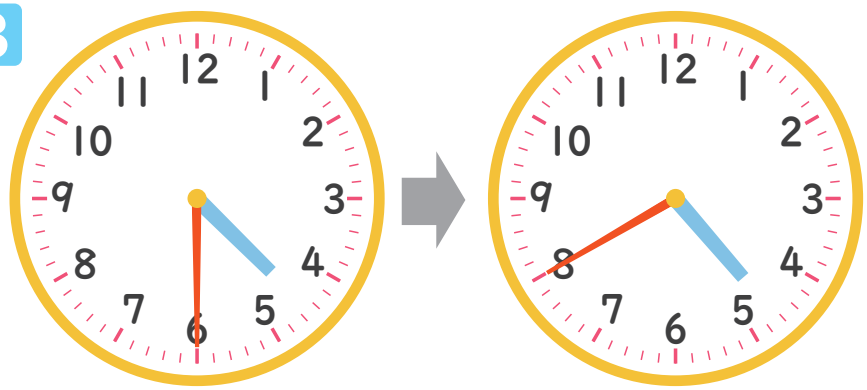

答え　10分

4

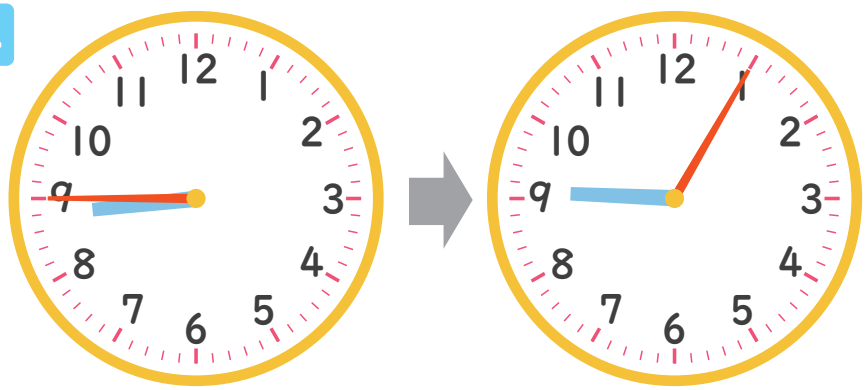

答え　20分

幼児・小学生・中学生向けの無料学習プリントサイト
学習プリント.com
全ての学習プリントがWebサイトから無料でダウンロードできます。　https://学習プリント.com

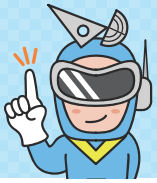

時こくと 時間
時計を 見て 答えましょう１（５）

年　　組　名前

つぎの 時間は 何分ですか。

１

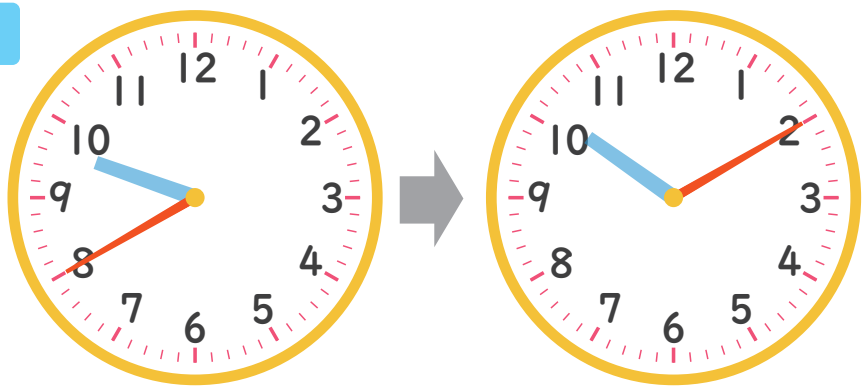

答え　30分

２

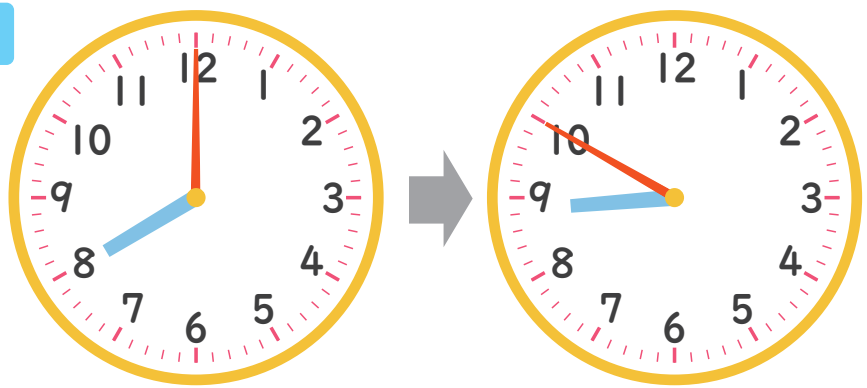

答え　50分

３

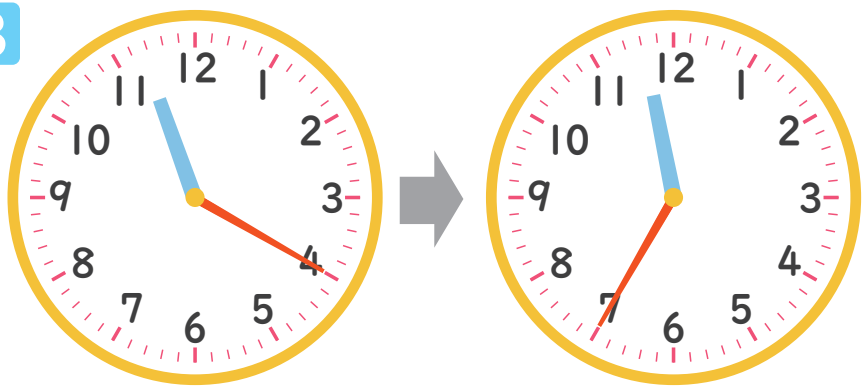

答え　15分

４

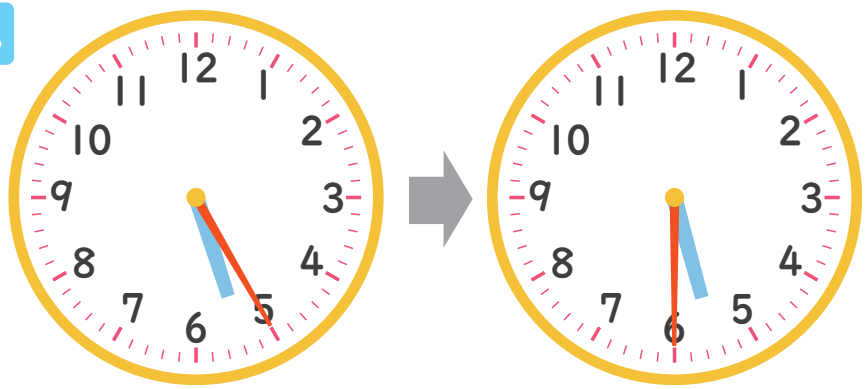

答え　5分

時こくと 時間
時計を 見て 答えましょう１（６）

年　　組　名前

つぎの 時間は 何分ですか。

１

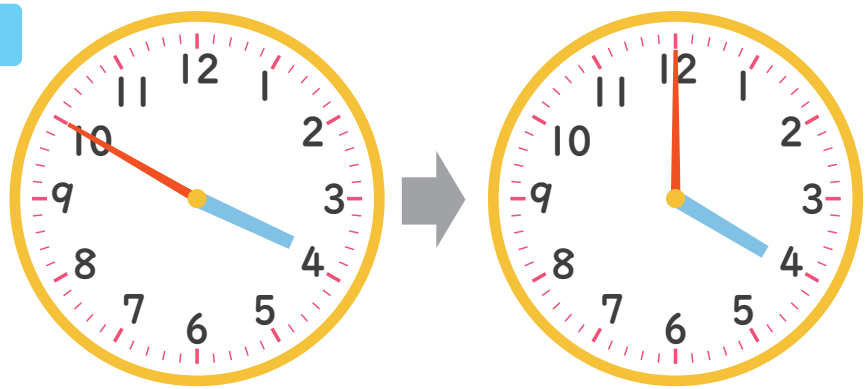

答え　10分

２

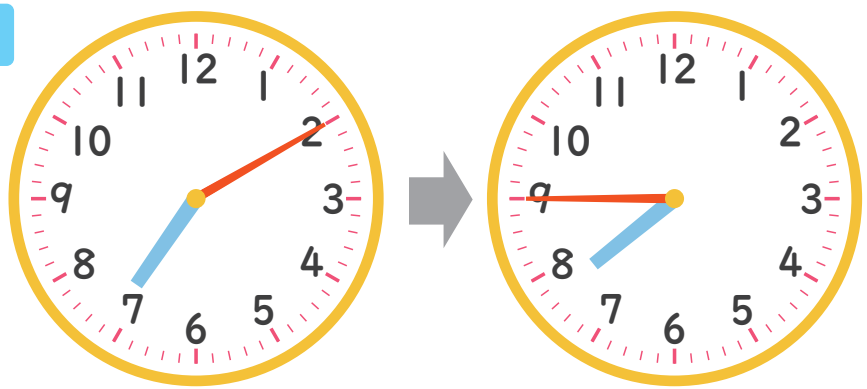

答え　35分

３

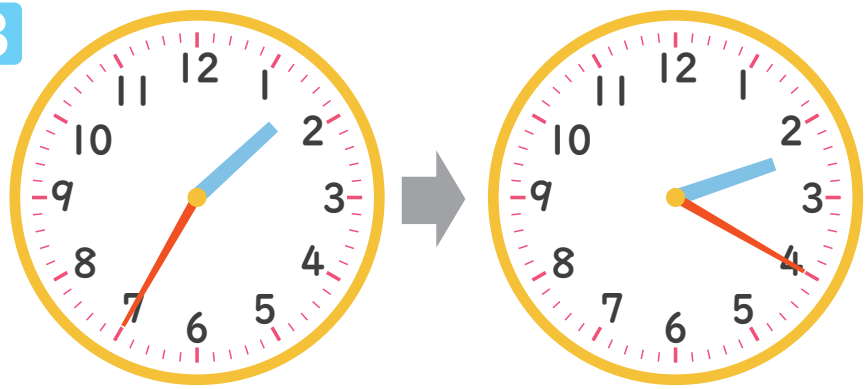

答え　45分

４

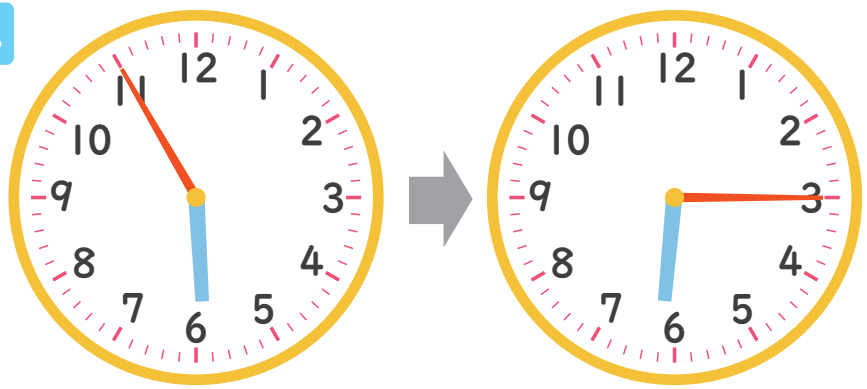

答え　20分

幼児・小学生・中学生向けの無料学習プリントサイト
学習プリント.com
全ての学習プリントがWebサイトから無料でダウンロードできます。　https://学習プリント.com

時こくと 時間
時計を 見て 答えましょう１（７）

年　　組　名前

つぎの 時間は 何分ですか。

１

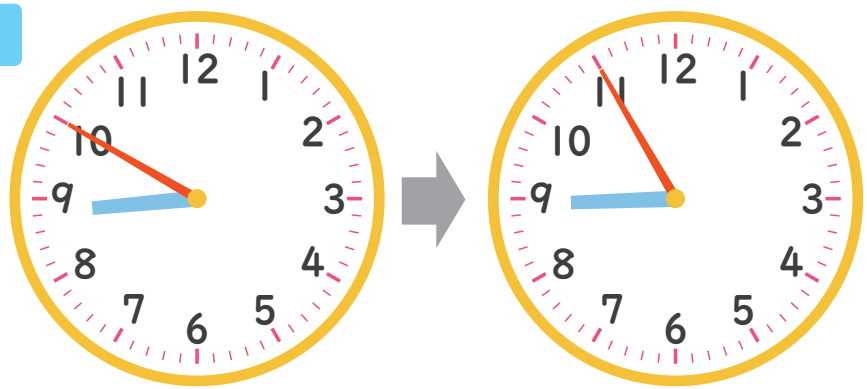

答え　5分

２

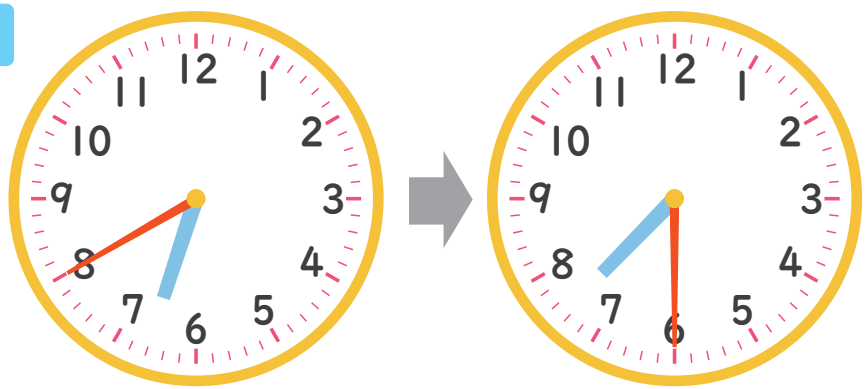

答え　50分

３

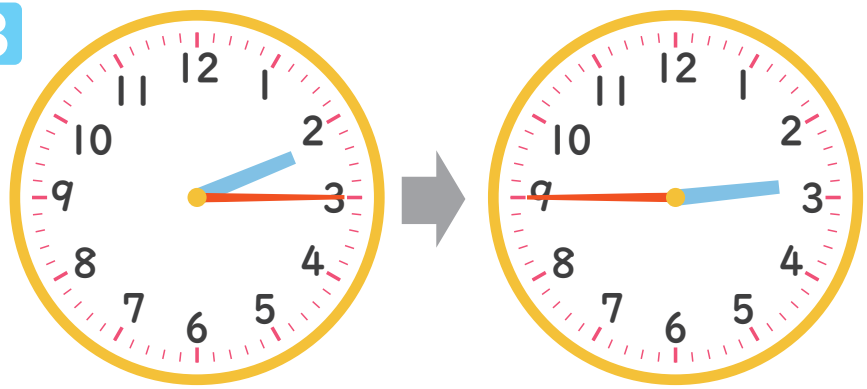

答え　30分

４

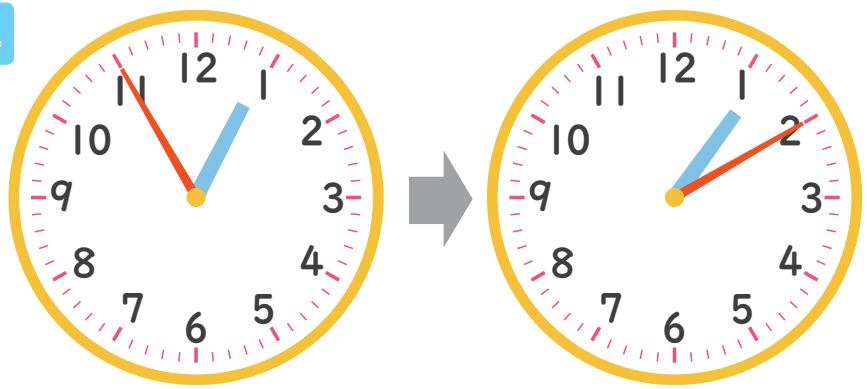

答え　15分

時こくと 時間
時計を 見て 答えましょう１（８）

年　　組　名前

つぎの 時間は 何分ですか。

1

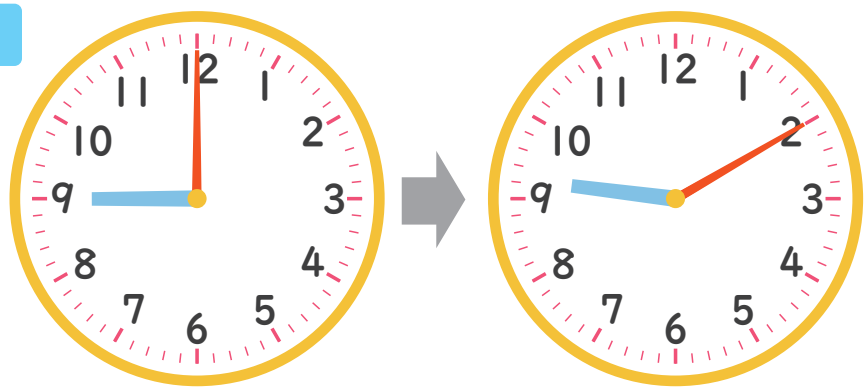

答え　10分

2

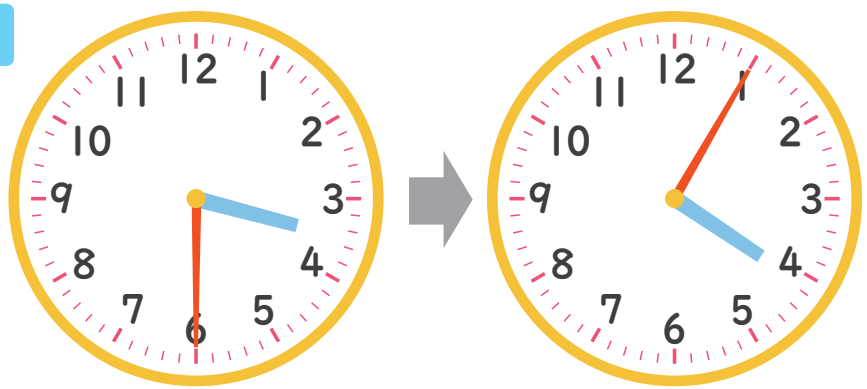

答え　35分

3

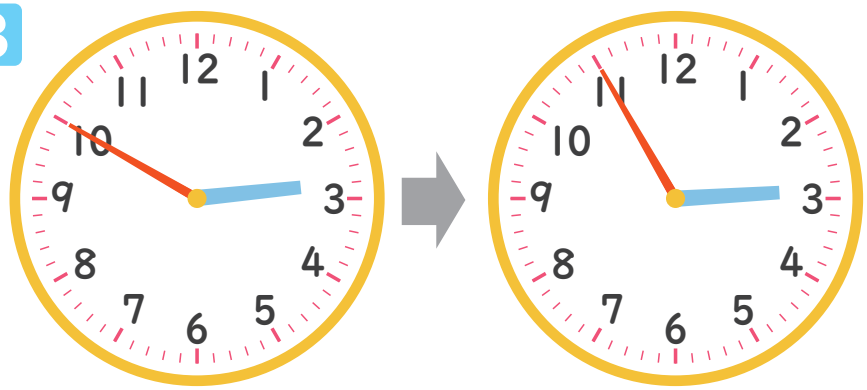

答え　5分

4

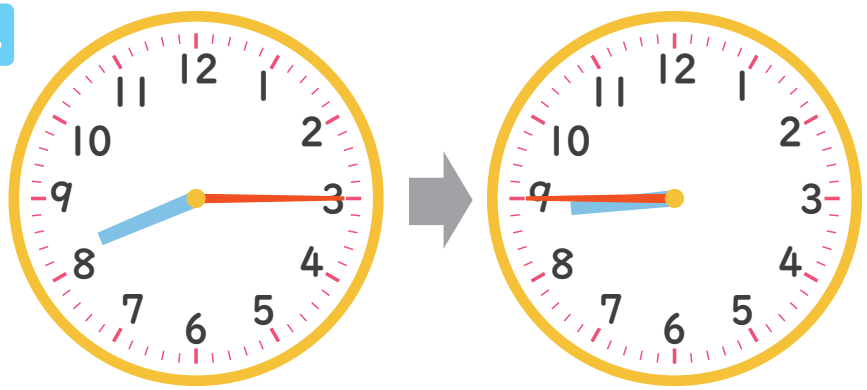

答え　30分

幼児・小学生・中学生向けの無料学習プリントサイト
学習プリント.com
全ての学習プリントがWebサイトから無料でダウンロードできます。　https://学習プリント.com