



じ 時こくと じ かん 時間

と けい 時計を みて 答えましよう！ (8)


ねん 年

くみ 組

なまえ 名前


つぎの じ かん 時間は なん ぶん 何分ですか。

1




こた 答え 10分

2




こた 答え 35分

3



こた 答え 5分

4



こた 答え 30分