



じこくと時間

とけいを見て答えましょう！(7)

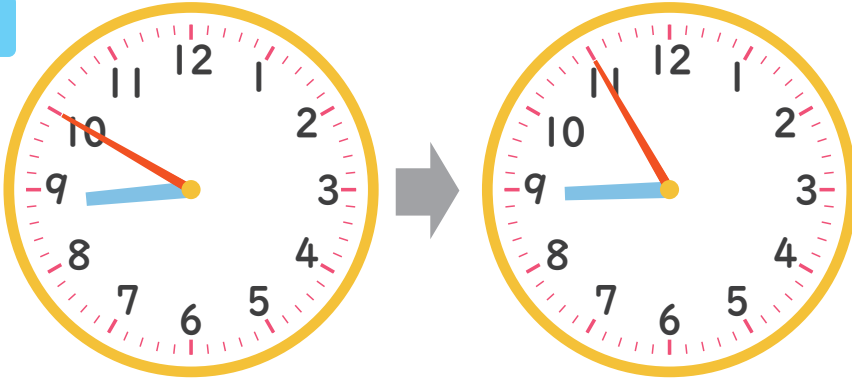
ねん
年

くみ
組

なまえ
名前


つぎの時間は 何分ですか。

1




こた
答え 5分

2




こた
答え 50分

3



こた
答え 30分

4



こた
答え 15分