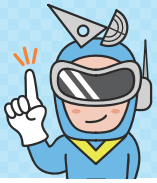

時こくと 時間
時計を 見て 答えましょう１（５）

年　　組　名前

つぎの 時間は 何分ですか。

１

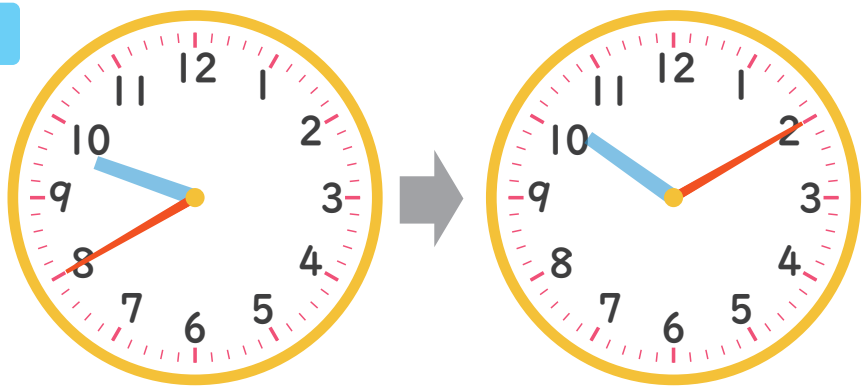

答え　30分

２

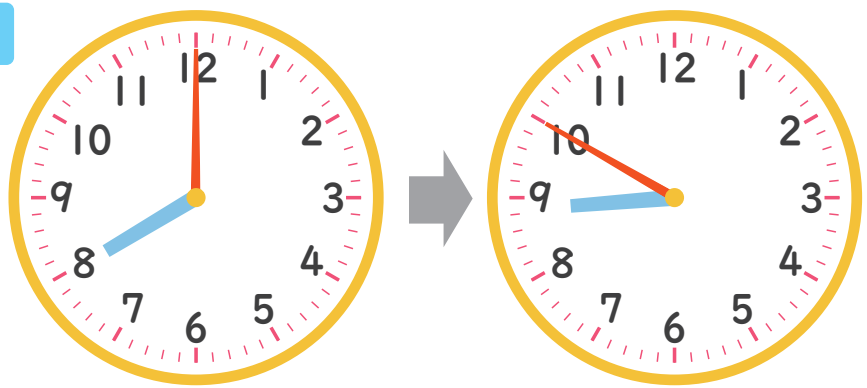

答え　50分

３

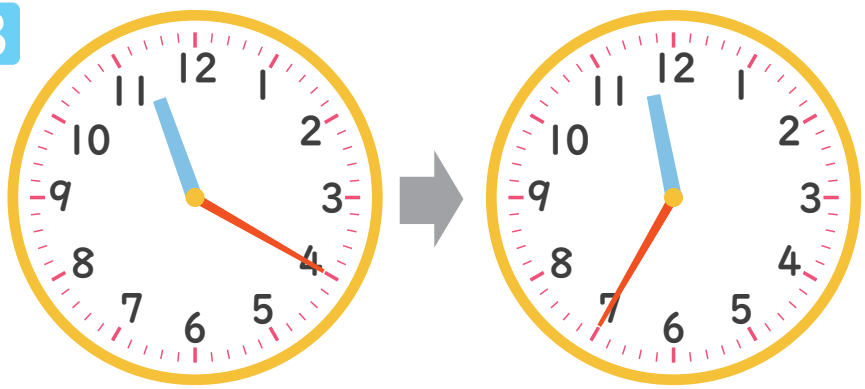

答え　15分

４

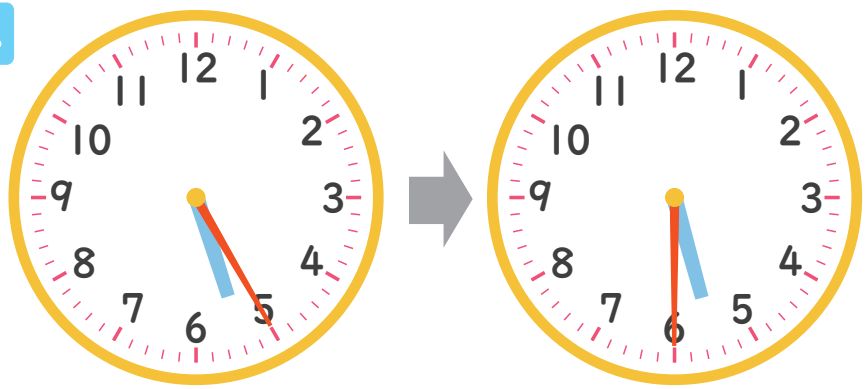

答え　5分