



じこくと時間

とけいを見て答えましょう！(1)


ねん
年

くみ
組

なまえ
名前


つぎの時間は 何分ですか。

1




こた
答え 20分

2




こた
答え 15分

3



こた
答え 35分

4



こた
答え 55分