1ねんせい

さくらんぼけいさん ひきざん ステップ２（1）

ねん　　くみ　なまえ

(1) 13-7=

10

(2) 17-8=

10

(3) 15-9=

10

(4) 12-7=

10

(5) 14-8=

10

(6) 13-8=

10

(7) 11-5=

10

(8) 16-7=

10

(9) 12-9=

10

(10) 15-8=

10

(11) 11-7=

10

(12) 17-9=

10

(13) 13-4=

10

(14) 14-7=

10

(15) 13-6=

10

(16) 11-8=

10

幼児・小学生・中学生向けの無料学習プリントサイト 学習プリント.com

このプリントはウェブサイトで無料ダウンロードできます　http:// 学習プリント .com