おおきさくらべ
ながさくらべ（どちらが ながい）4

ねん　　くみ　なまえ

どちらが ながいでしょうか。

1

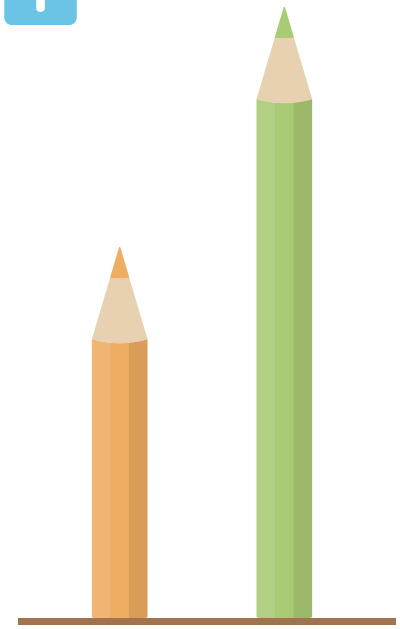

あ　い

こたえ　い

2

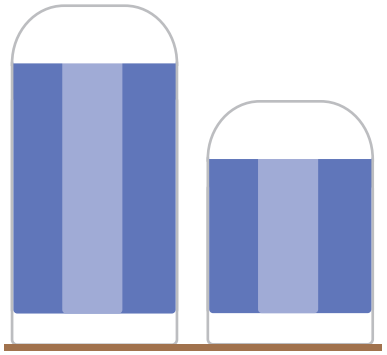

あ　い

こたえ　あ

3

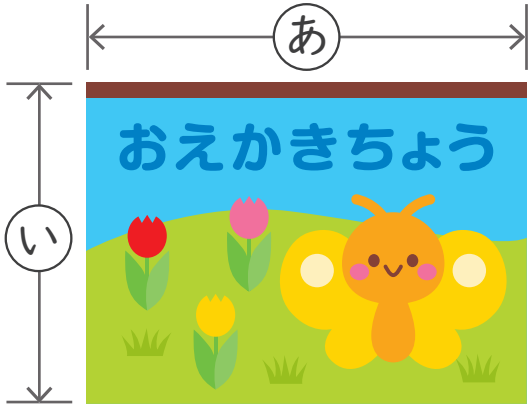

こたえ　あ

4

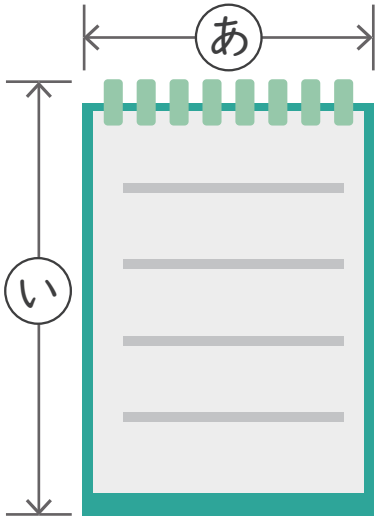

こたえ　い