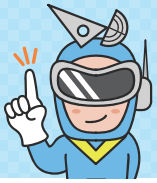

なんじ なんぷん

ただしい とけいを こたえましょう２（６）

ねん　　くみ　なまえ

1 10じ31ぷんの とけいは どれですか。

あ

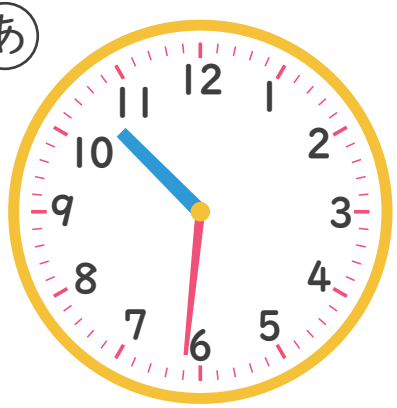

い

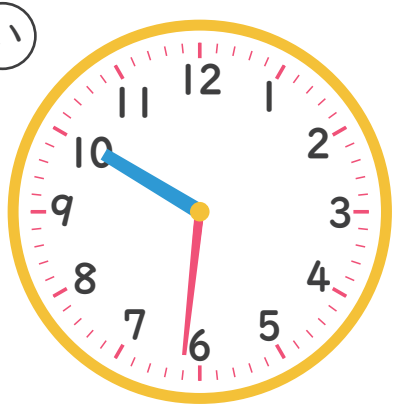

う

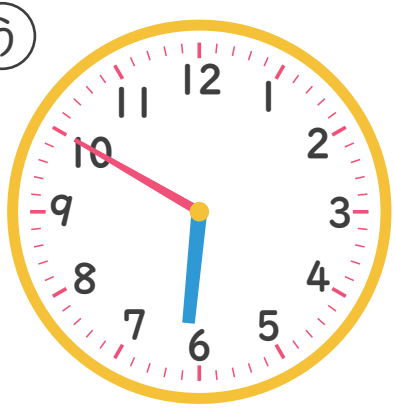

こたえ

2 5じ13ぷんの とけいは どれですか。

あ

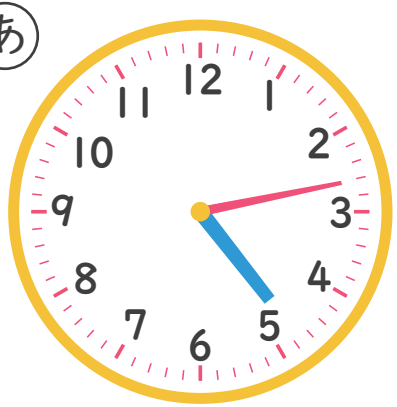

い

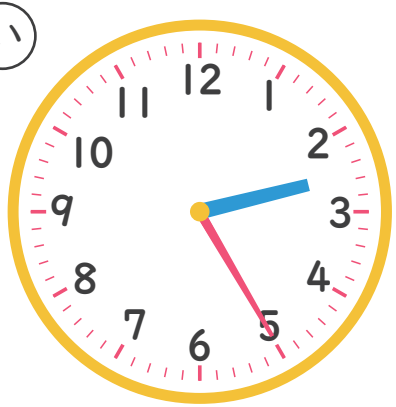

う

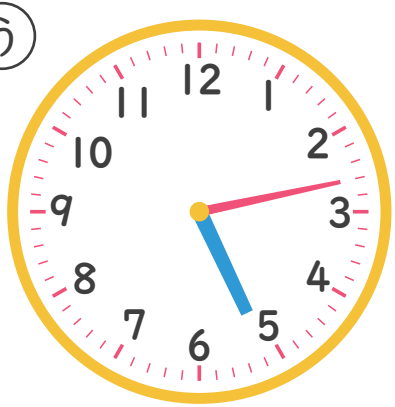

こたえ