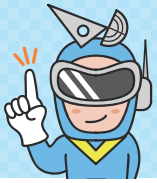

# なんじ なんぷん

## ただしい とけいを こたえましょう 1（5）

ねん　　くみ　なまえ

**1** 9じ45ふんの とけいは どれですか。

あ

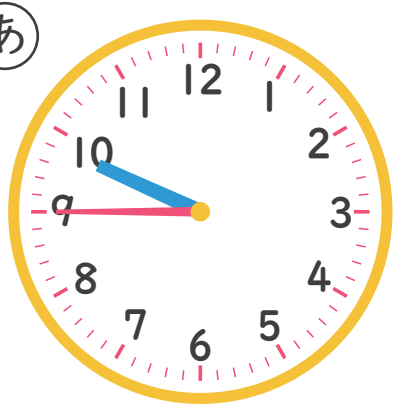

い

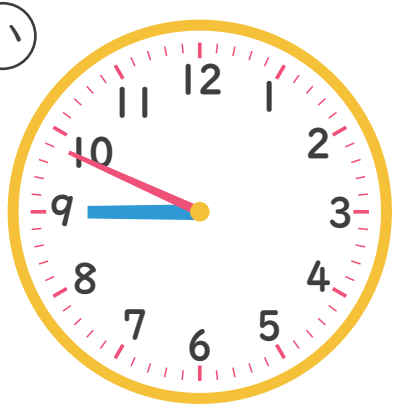

う

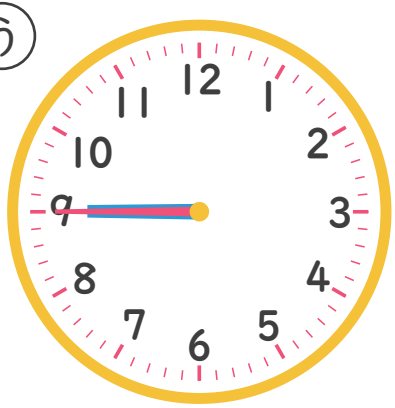

こたえ

**2** 1じ20ふんの とけいは どれですか。

あ

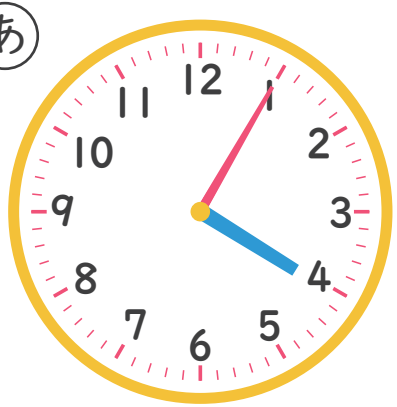

い

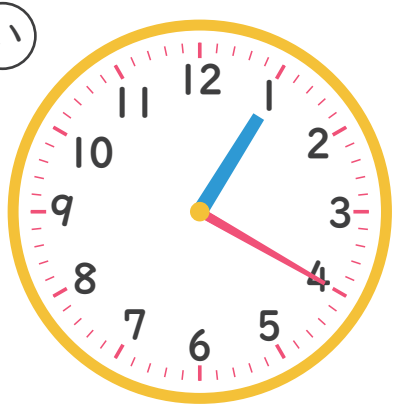

う

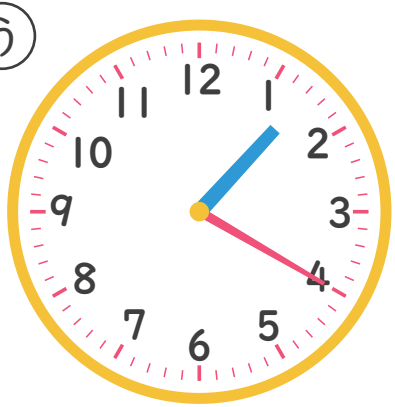

こたえ